العدد الكسري والكسور المكافئة

تم تحميل هذا الملف من موقع المناهج العمانية

موقع فايلاتي ⇦ المناهج العمانية ⇦ الصف الثالث ⇦ رياضيات ⇦ الفصل الثاني ⇦ ملفات متنوعة ⇦ الملف

تاريخ إضافة الملف على موقع المناهج: 19-05-2025 13:03:37

المزيد من مادة رياضيات:	ملفات ا كتب للمعلم ا كتب للطالب ا اختبارات الكترونية ا اختبارات ا حلول ا عروض بوربوينت ا أوراق عمل منهج انجليزي ا ملخصات وتقارير ا مذكرات وبنوك ا الامتحان النهائي ا للمدرس

التواصل الاجتماعي بحسب الصف الثالث

صفحة المناهج العمانية على فيسبوك					
المواد على تلغرام	التربية الاسلامية	اللغة العربية	اللغة الانجليزية	الرياضيات	

المزيد من الملفات بحسب الصف الثالث والمادة رياضيات في الفصل الثاني

1	مذكرة حفظ جدول الضرب
2	حل أسئلة كتاب التلميذ مع تمارين إثرائية محلولة لدرس مخطط فن
3	كتاب النشاط
4	أنشطة تقييمية في وحدة الكسور
5	سؤال قصير ثالث نموذج ثاني

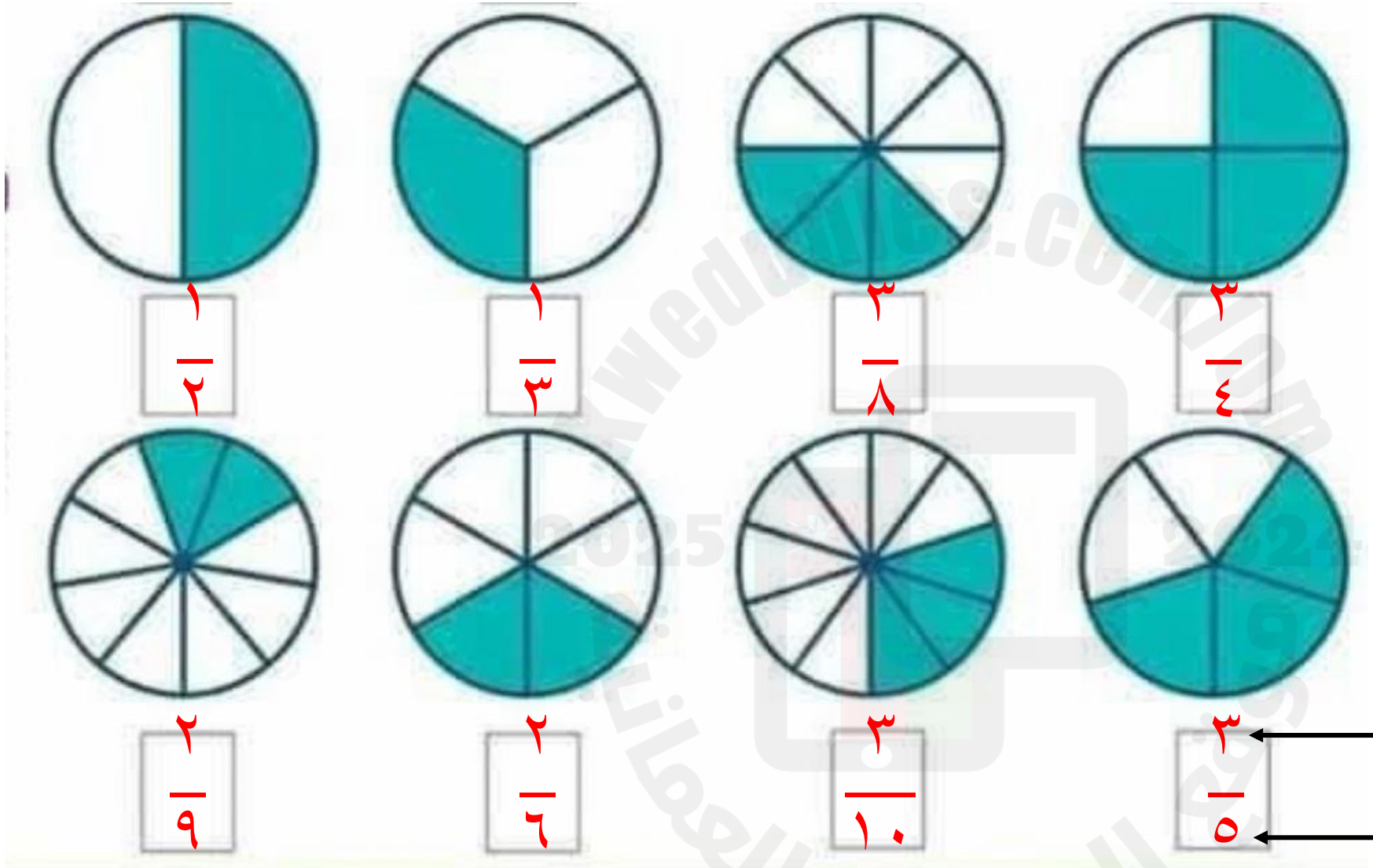

عند كتابة الكسر نكتب في البسط عدد الأجزاء المظللة و في المقام نكتب عدد الأجزاء المتساوية جميعها (المظللة و غير المظللة)

بسط

مقام

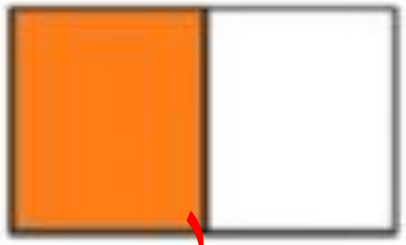

$\frac{١}{٢}$

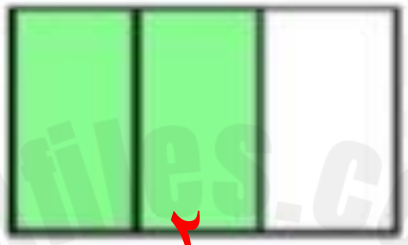

$\frac{٢}{٣}$

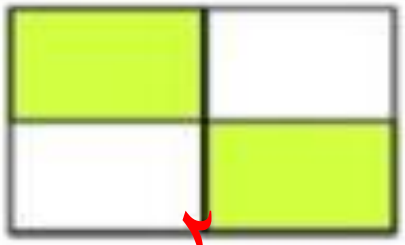

$\frac{٢}{٤}$

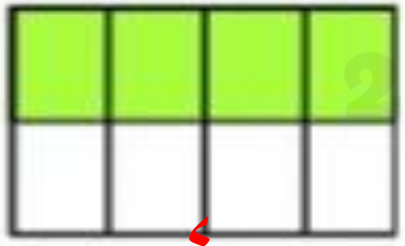

$\frac{٤}{٨}$

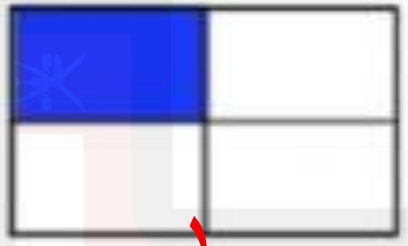

$\frac{١}{٤}$

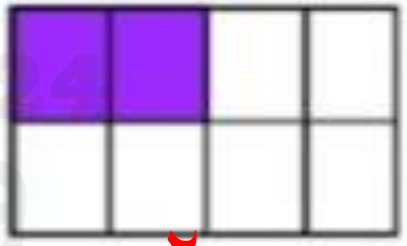

$\frac{٢}{٨}$

kwedufiles.com/om
2025
2024
موقع المناهج العمانية

١

$\frac{١}{٢}$ $\frac{١}{٢}$

$\frac{١}{٣}$ $\frac{١}{٣}$ $\frac{١}{٣}$

$\frac{١}{٤}$ $\frac{١}{٤}$ $\frac{١}{٤}$ $\frac{١}{٤}$

$\frac{١}{٥}$ $\frac{١}{٥}$ $\frac{١}{٥}$ $\frac{١}{٥}$ $\frac{١}{٥}$

$\frac{١}{٦}$ $\frac{١}{٦}$ $\frac{١}{٦}$ $\frac{١}{٦}$ $\frac{١}{٦}$ $\frac{١}{٦}$

$\frac{١}{٨}$ $\frac{١}{٨}$ $\frac{١}{٨}$ $\frac{١}{٨}$ $\frac{١}{٨}$ $\frac{١}{٨}$ $\frac{١}{٨}$ $\frac{١}{٨}$

$\frac{١}{١٠}$ $\frac{١}{١٠}$ $\frac{١}{١٠}$ $\frac{١}{١٠}$ $\frac{١}{١٠}$ $\frac{١}{١٠}$ $\frac{١}{١٠}$ $\frac{١}{١٠}$ $\frac{١}{١٠}$ $\frac{١}{١٠}$

١ ٠

كم عدد الأنصاف ؟

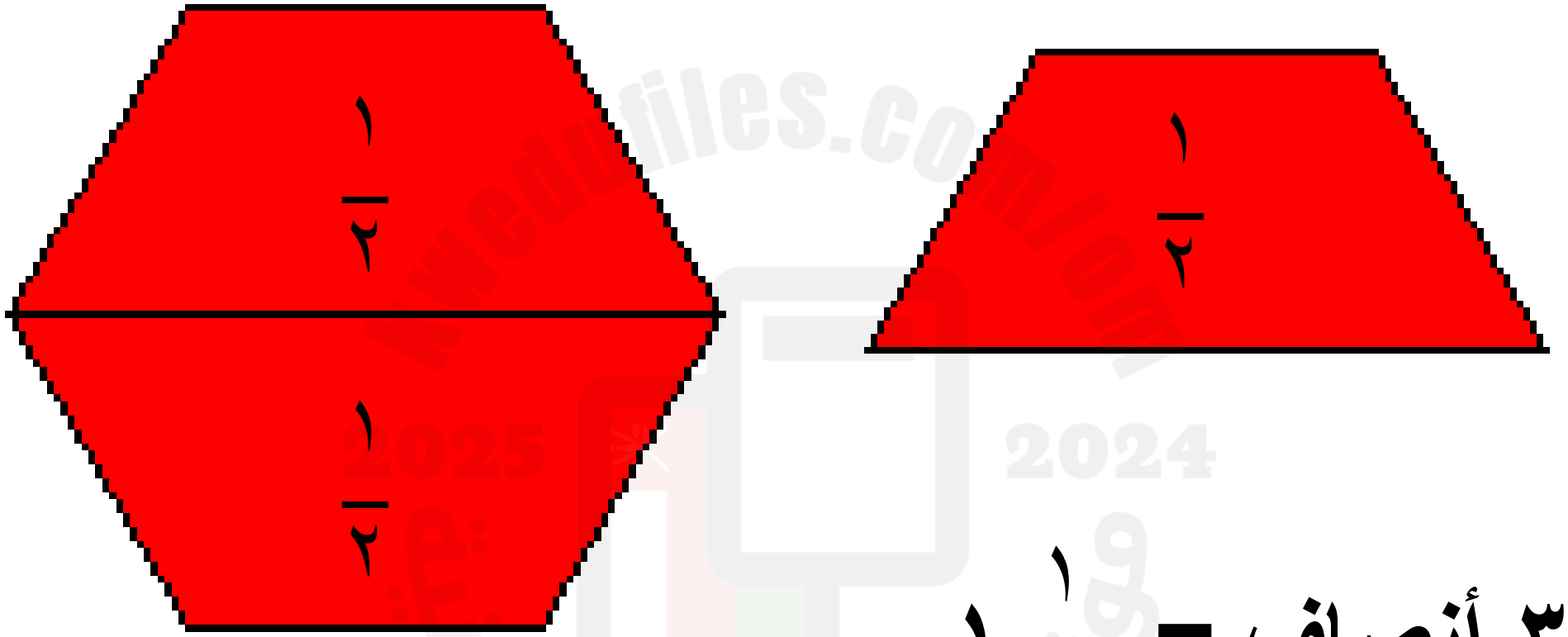

٣ أنصاف = ١ ١/٢

Mrbmfiles.com
2024 2025
فريق المناهج العمانية

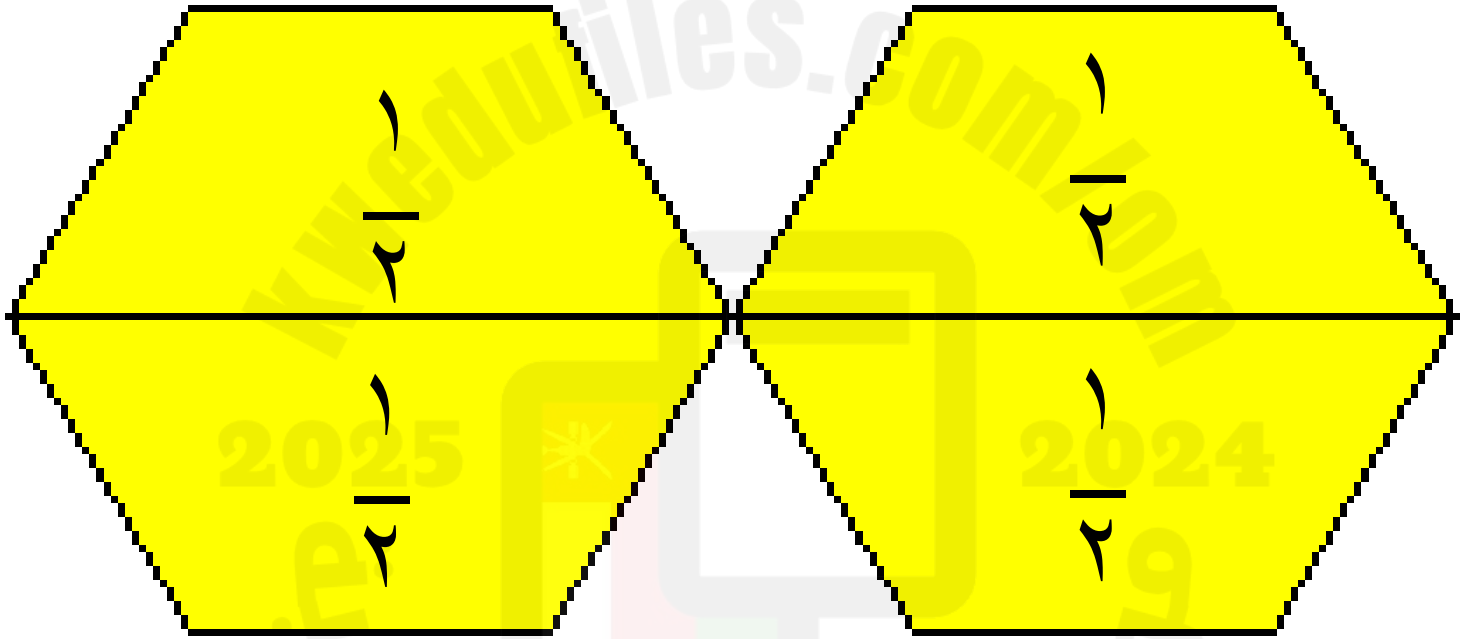

كل نصفين = ١ (أي يتكون الواحد من نصفين)

٤ أنصاف = ٢

kweduiles.com
موقع المناهج الكويتية
2025
2024

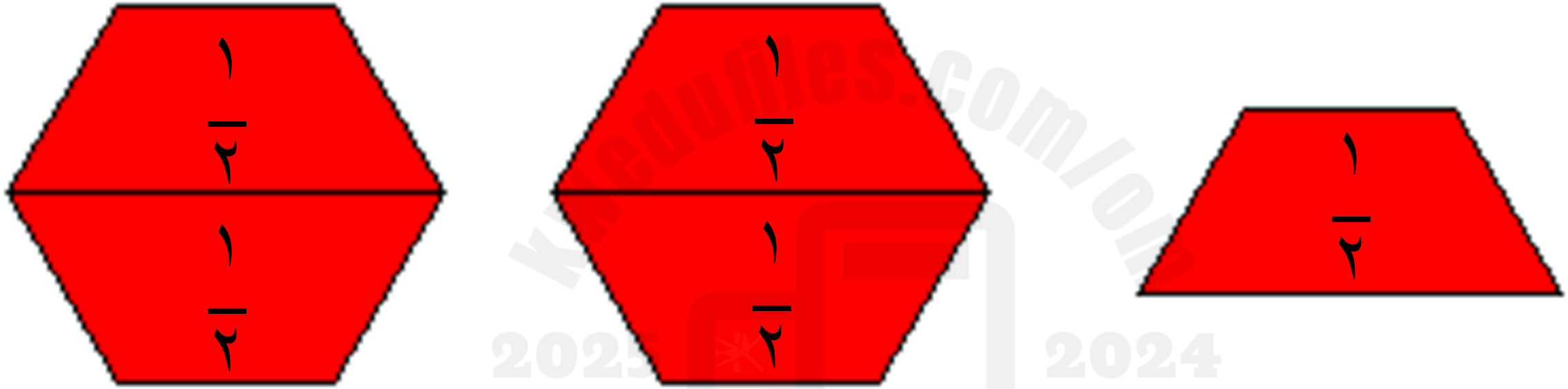

٥ أنصاف = ٢ ١/٢

KWFINDMES.com/olp
2023 2024
موقع المناهج الكويتية

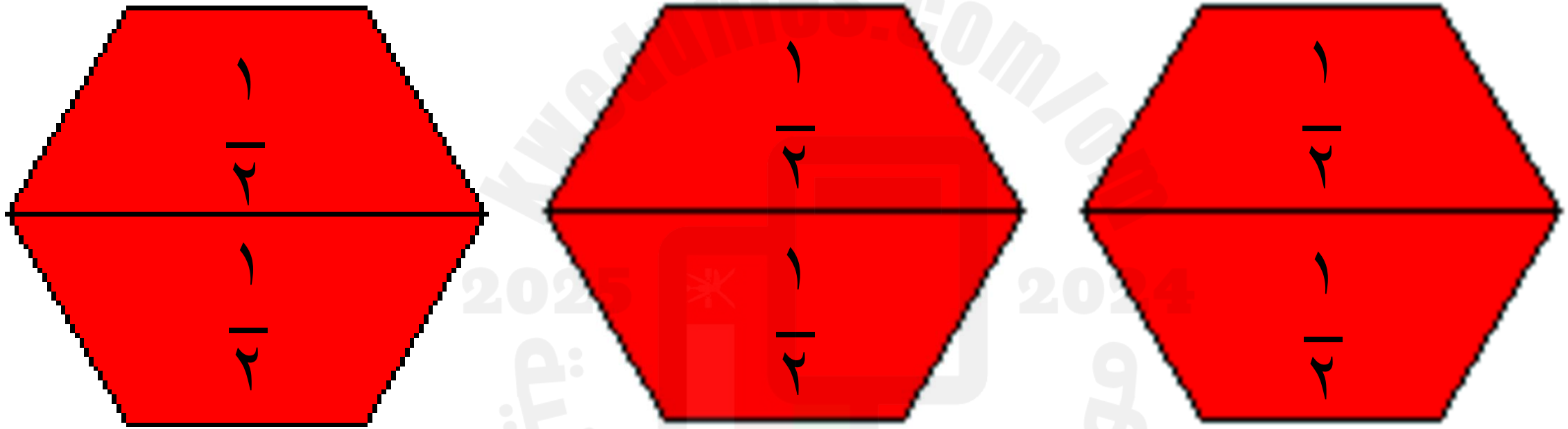

٦ أنصاف = ٣

kwtutiles.com/qa
2025 2024
موقع المناهج الكويتية

كم نصف في العدد ٥ ؟

عند السؤال عن عدد الأنصاف نضرب في ٢

٥ × ٢ = ١٠

إذن تتكون ال ٥ من ١٠ أنصاف

KWeduFiles.Com
2025 2024
موقع المناهج الكويتية

كم نصف في العدد $٧\frac{١}{٢}$ ؟

١٤ نصف

نصف

عدد الأنصاف في ال ٧ = ٧×٢=١٤

إذن عدد الأنصاف في العدد $٧\frac{١}{٢}$ = ١٥

kweduffiles.com/om
2025 2024
موقع المناهج العمانية

كم عدد الأرباع ؟

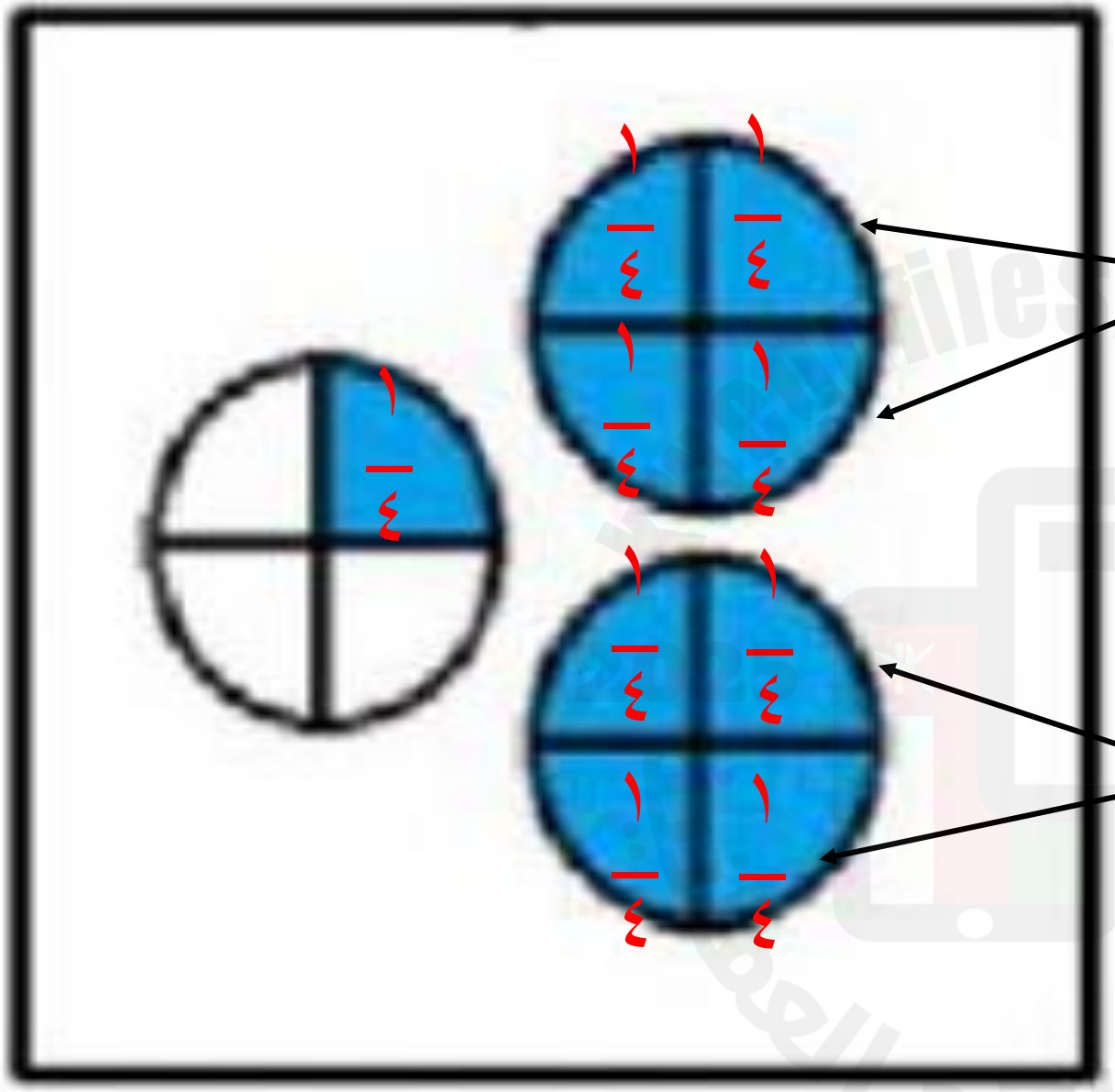

كل ٤ أرباع = ١

كل ٤ أرباع = ١

٩ أرباع = ٢ ١/٤

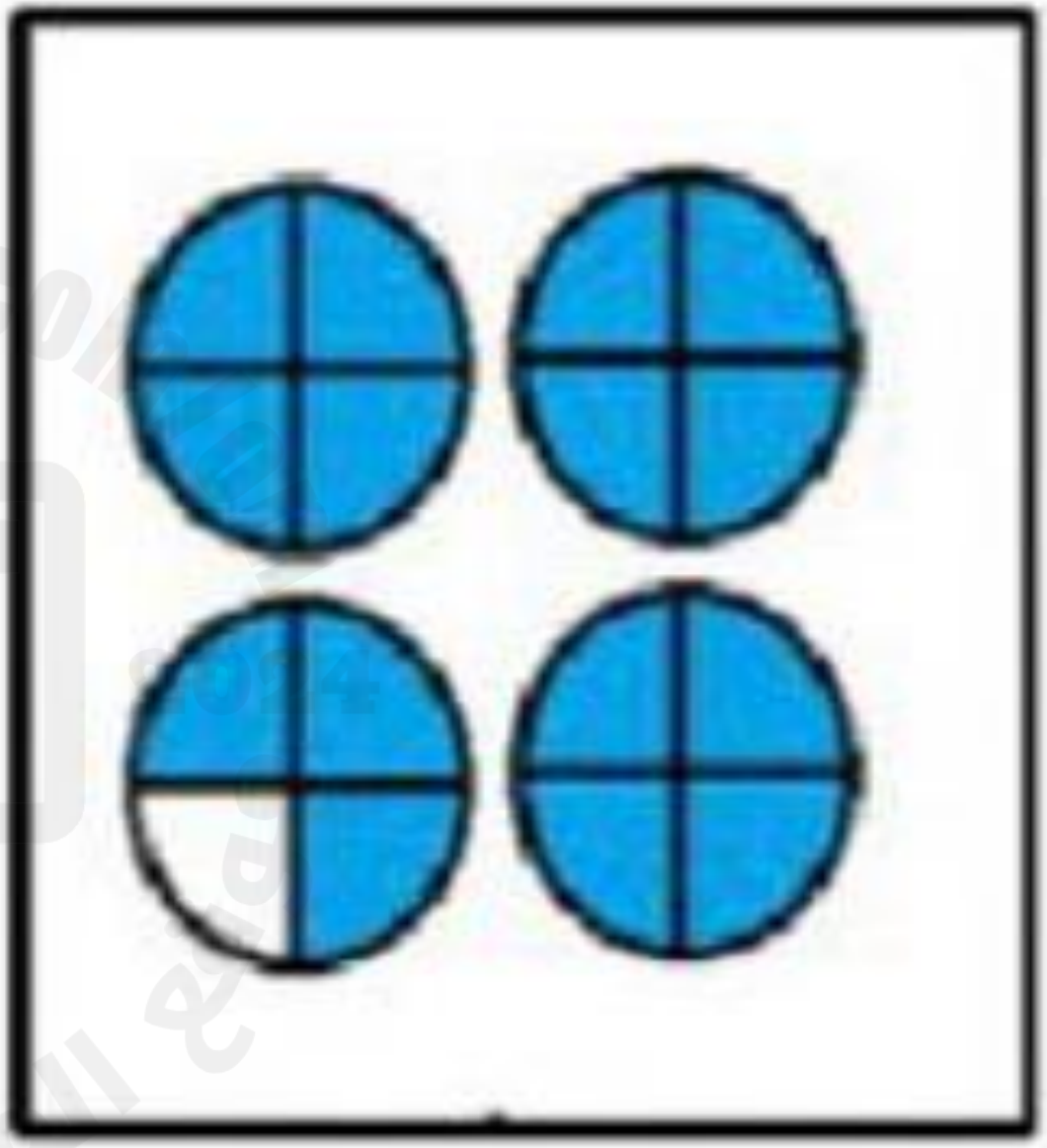

١٥ ربع = $\frac{٣}{٤}$ ٣

KWEDUFILES.COM
2025
موقع المناهج العمانية

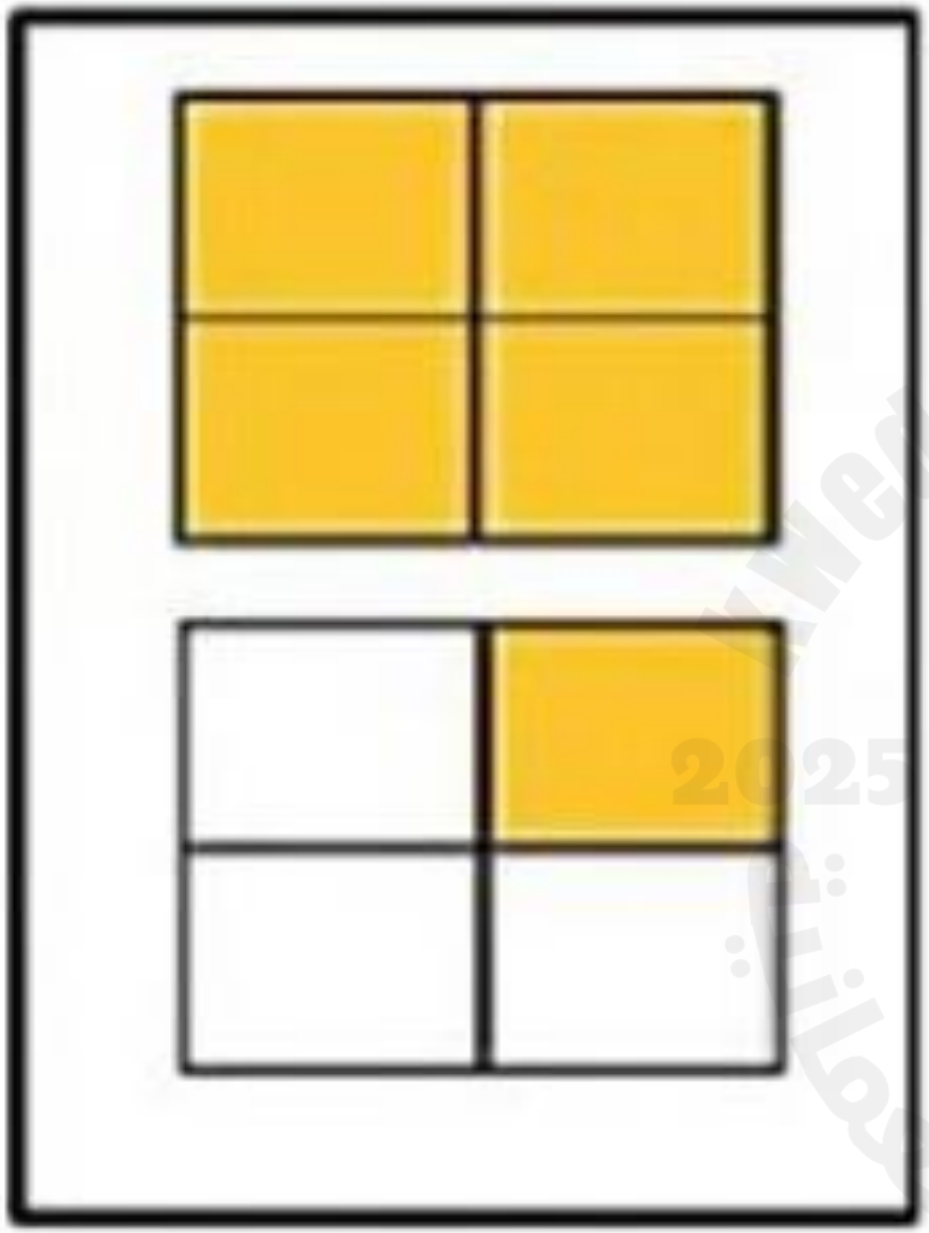

٥ أرباع = $١\frac{١}{٤}$

www.edufiles.com/ldn
2025 2024
موقع المناهج العمانية

كم ربع في العدد ٣ ؟

عند السؤال عن عدد الأرباع نضرب في ٤

٣ × ٤ = ١٢

إذن تتكون ال ٣ من ١٢ ربع

kweduhub.com/om
2025 2024
موقع المناهج العمانية

كم ربع في العدد $٥\frac{٣}{٤}$ ؟

٢٠ ربع

٣ أرباع

٥ × ٤ = ٢٠

تتكون ال ٥ من ٢٠ ربع

٢٠ + ٣ = ٢٣ ربع

إذن يتكون العدد $٥\frac{٣}{٤}$ من ٢٣ ربع

kweduiles.com/sm
2025 2024
موقع المناهج الكويتية

الكسور المتكافئة

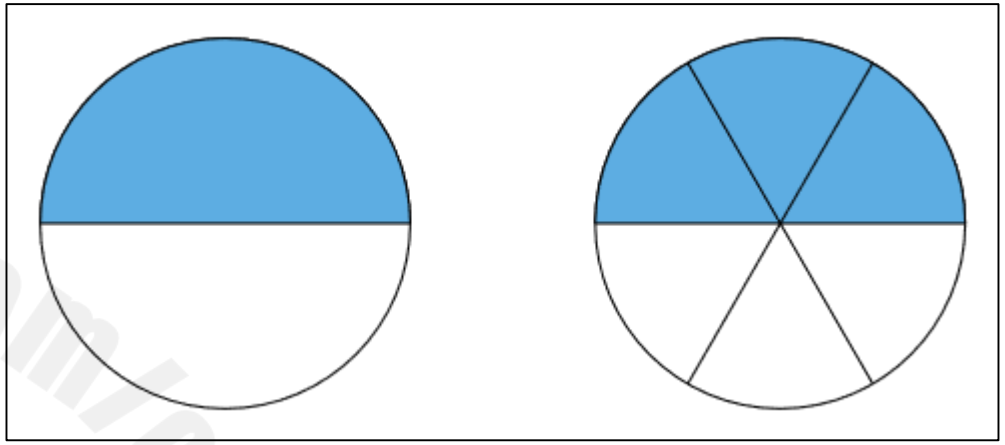

$\frac{٣}{٦} = \frac{١}{٢}$

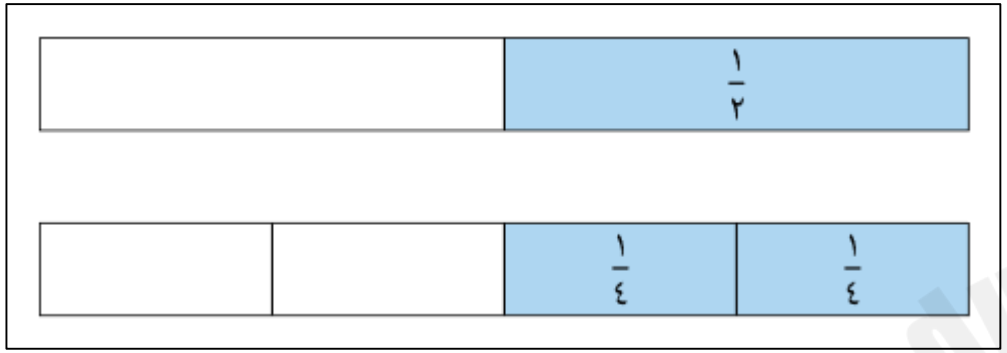

$\frac{٢}{٤} = \frac{١}{٢}$

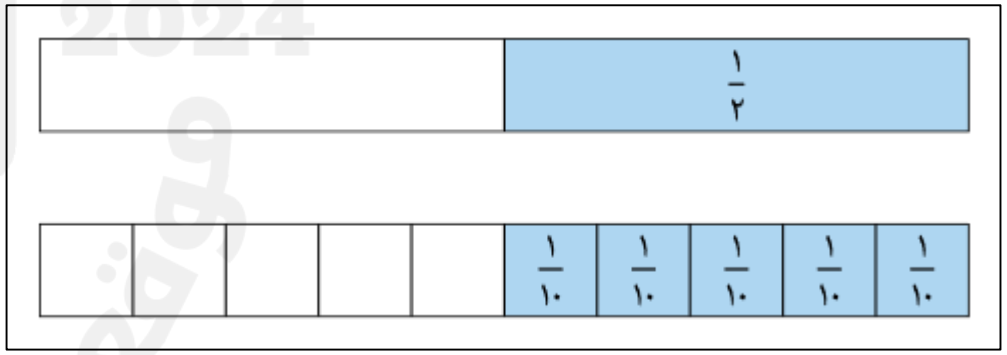

$\frac{٥}{١٠} = \frac{١}{٢}$

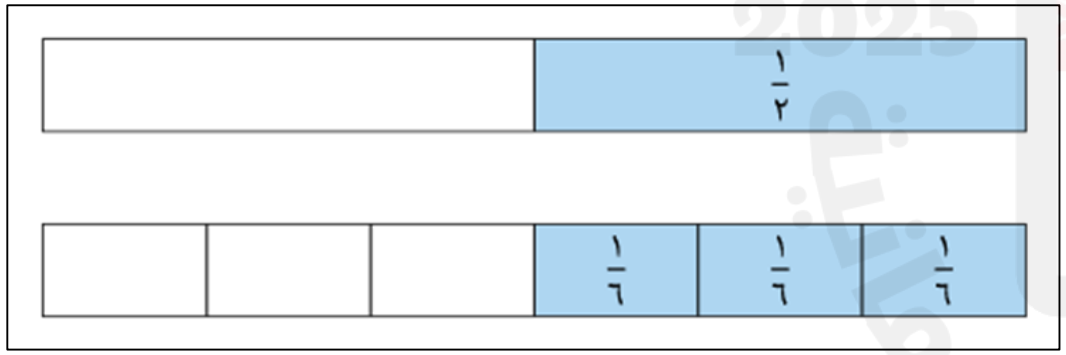

$\frac{٣}{٦} = \frac{١}{٢}$

kwedufiles.com
موقع المناهج الكويتية
2024
2025

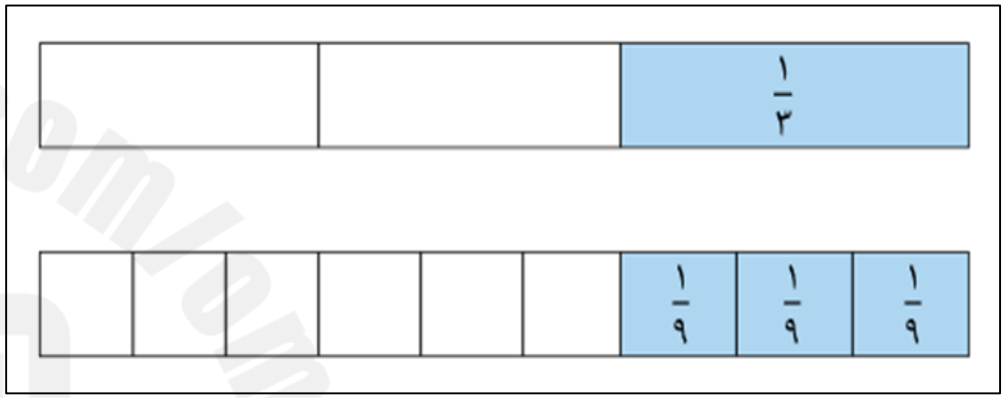

$$\frac{٣}{٩} = \frac{١}{٣}$$

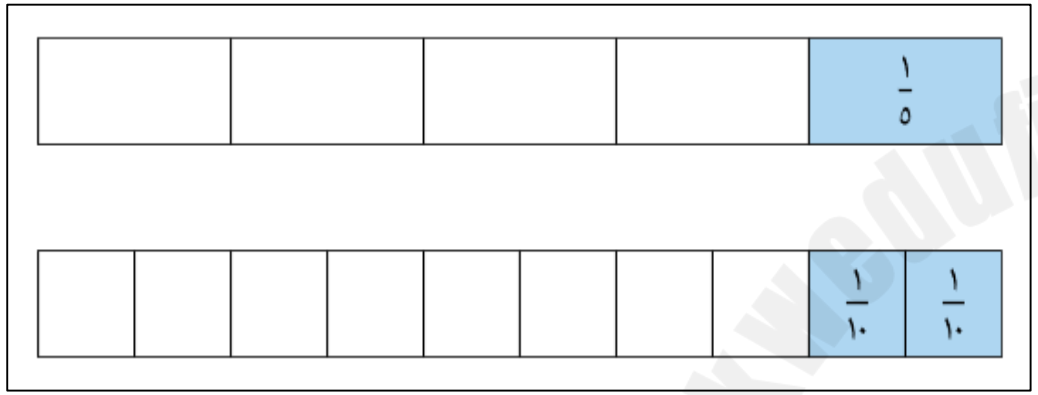

$$\frac{٢}{١٠} = \frac{١}{٥}$$

kwedufiles.com/eom
2025
2024
موقع المناهج العمانية