تم تحميل هذا الملف من موقع المناهج العُمانية

موقع المناهج العمانية

www.alManahj.com/om

*للحصول على أوراق عمل لجميع الصفوف وجميع المواد اضغط هنا

https://almanahj.com/om

* للحصول على أوراق عمل لجميع مواد KG1 اضغط هنا

https://almanahj.com/om/

* للحصول على جميع أوراق KG1 في مادة رياضيات ولجميع الفصول, اضغط هنا

https://almanahj.com/om/math

* للحصول على أوراق عمل لجميع مواد KG1 في مادة رياضيات الخاصة بـ الفصل الأول اضغط هنا

https://almanahj.com/om/math1

* لتحميل كتب جميع المواد في جميع الفصول للـ KG1 اضغط هنا

https://almanahj.com/om/grade

* لتحميل جميع ملفات المدرس ماجدة العامرية اضغط هنا

للتحدث إلى بوت على تلغرام: اضغط هنا

https://t.me/omcourse_bot

almanahj.com/om موقع المناهج العُمانية

almanahj.com/om

أرقامي

إعداد الاستاذة / ماجدة العامريه

المستوى الثاني

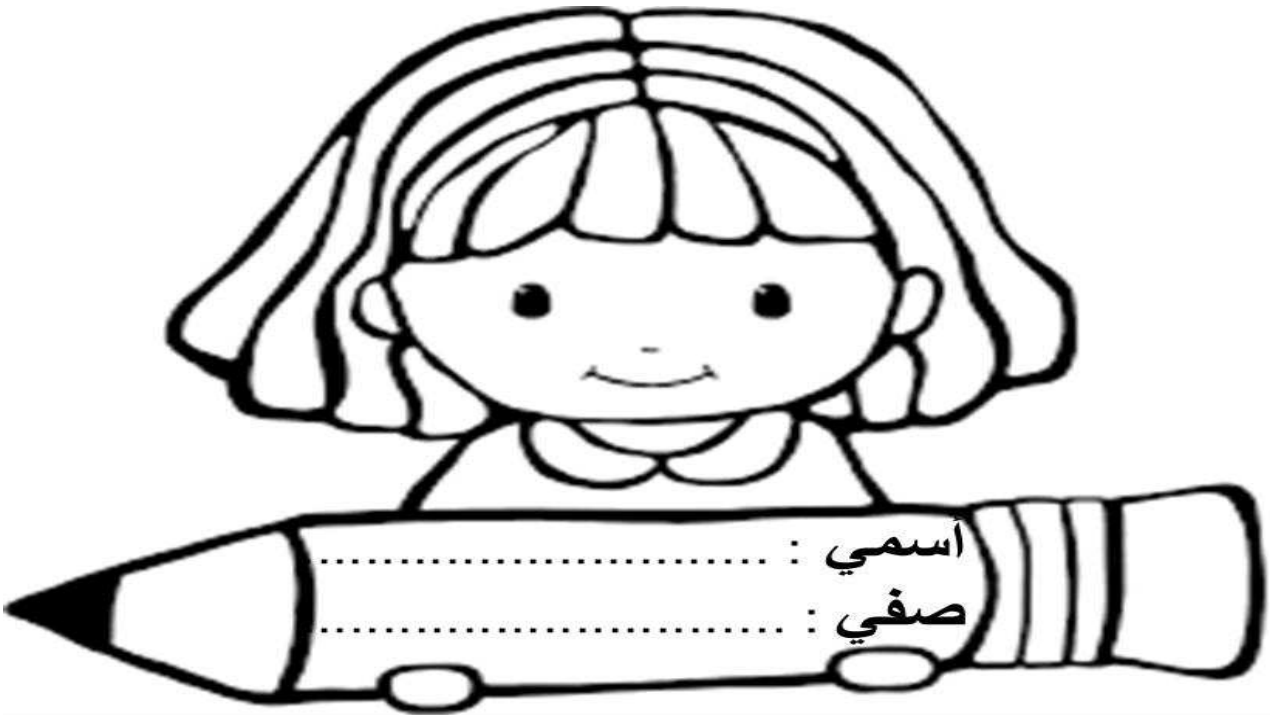

almanahj.com/om

الاسم:..... **التاريخ:**.....

*اكتب العدد ١:

١	١	١
١	١	١

almanahj.com/om موقع المناهج العُمانية

almanahj.com/om

الاسم:..... **التاريخ:**.....

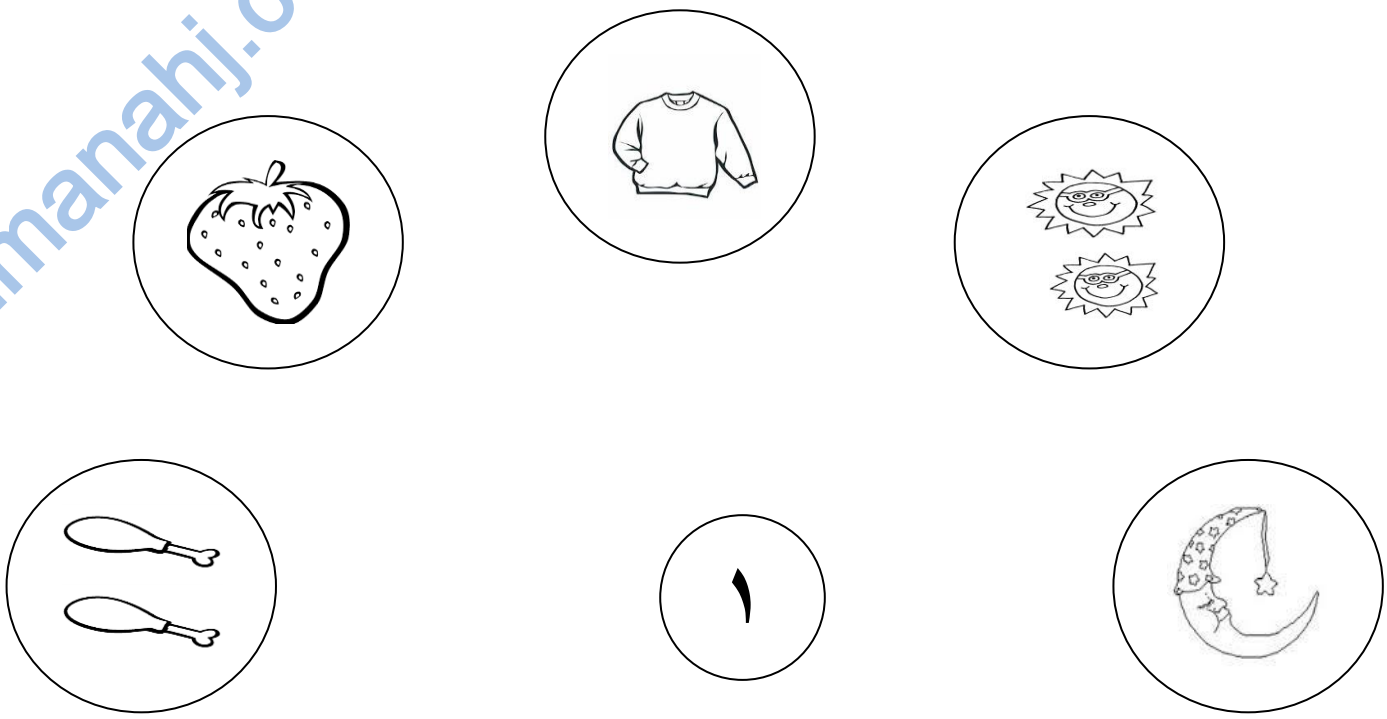

*أصل العدد ١ بالمجموعه المناسبه:

*لون عنصر واحد فقط :

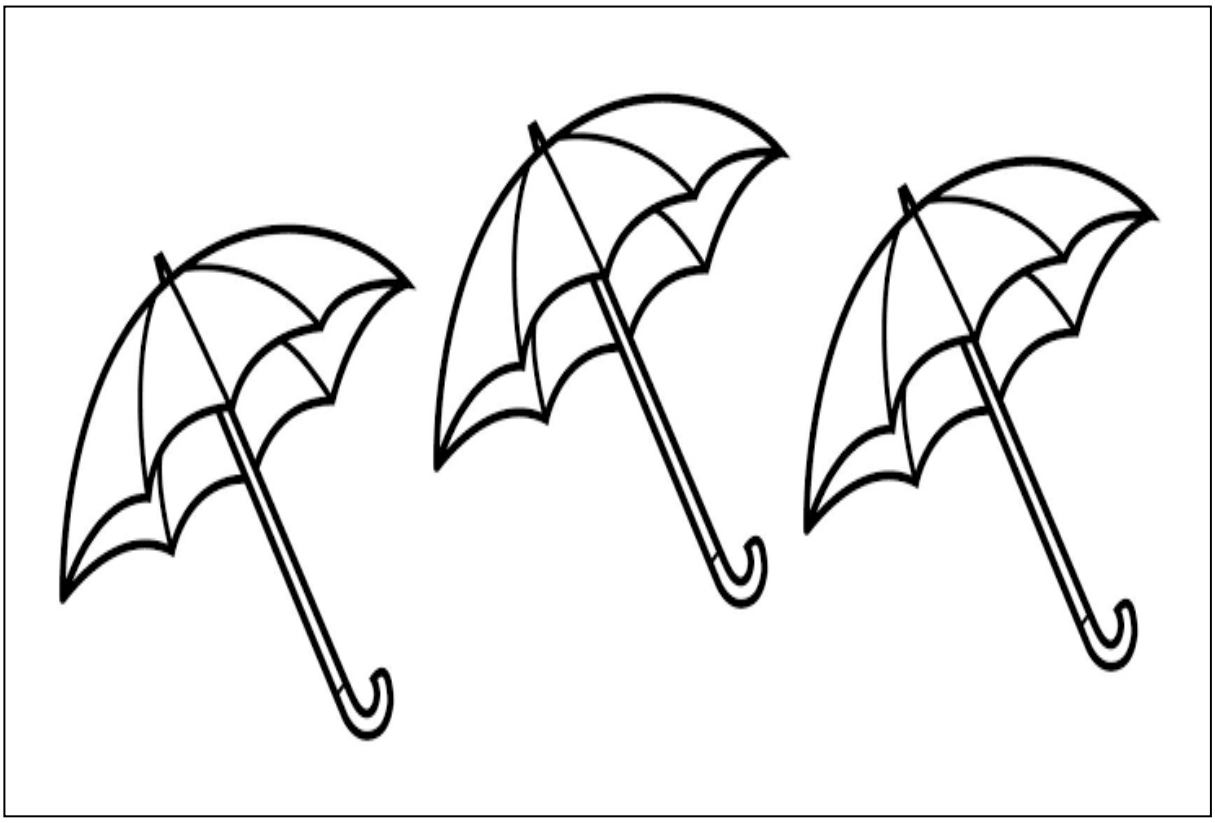

almanahj.com/om

الاسم:..... **التاريخ:**.....

*اكتب العدد٢:

٢	٢	٢

almanahj.com/om موقع المناهج العُمانية

almanahj.com/om

الاسم:..... **التاريخ:**.....

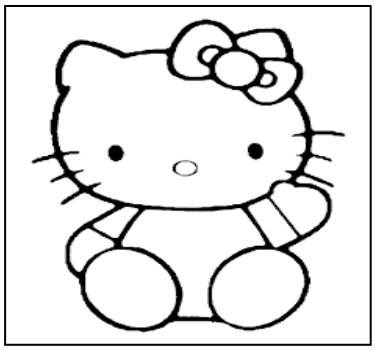

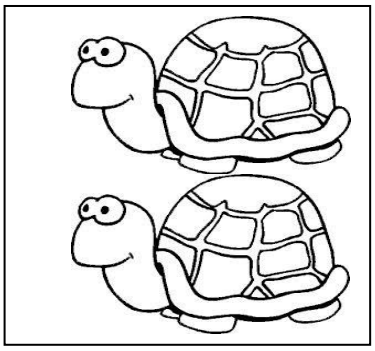

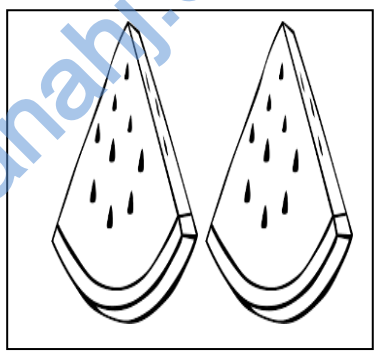

*أعد ثم أكتب العدد المناسب:

*ارسم حسب العدد المطلوب :

١

٢

almanahj.com/om

الاسم:..... **التاريخ:**.....

*اكتب العدد ٣:

٣	٣	٣
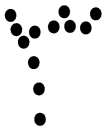	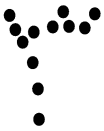	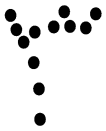

almanahj.com/om موقع المناهج العُمانية

almanahj.com/om

الاسم:..... التاريخ:.....

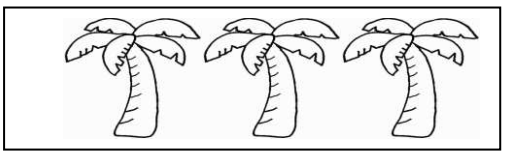

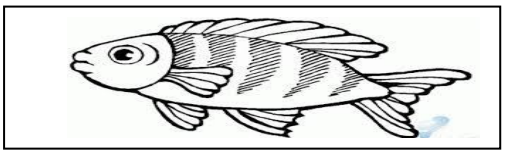

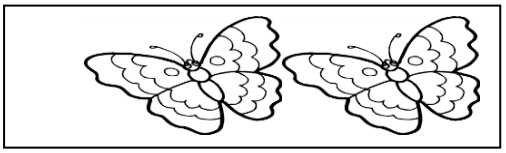

*صل كل مجموعه بالعدد المناسب

١
٢
٣

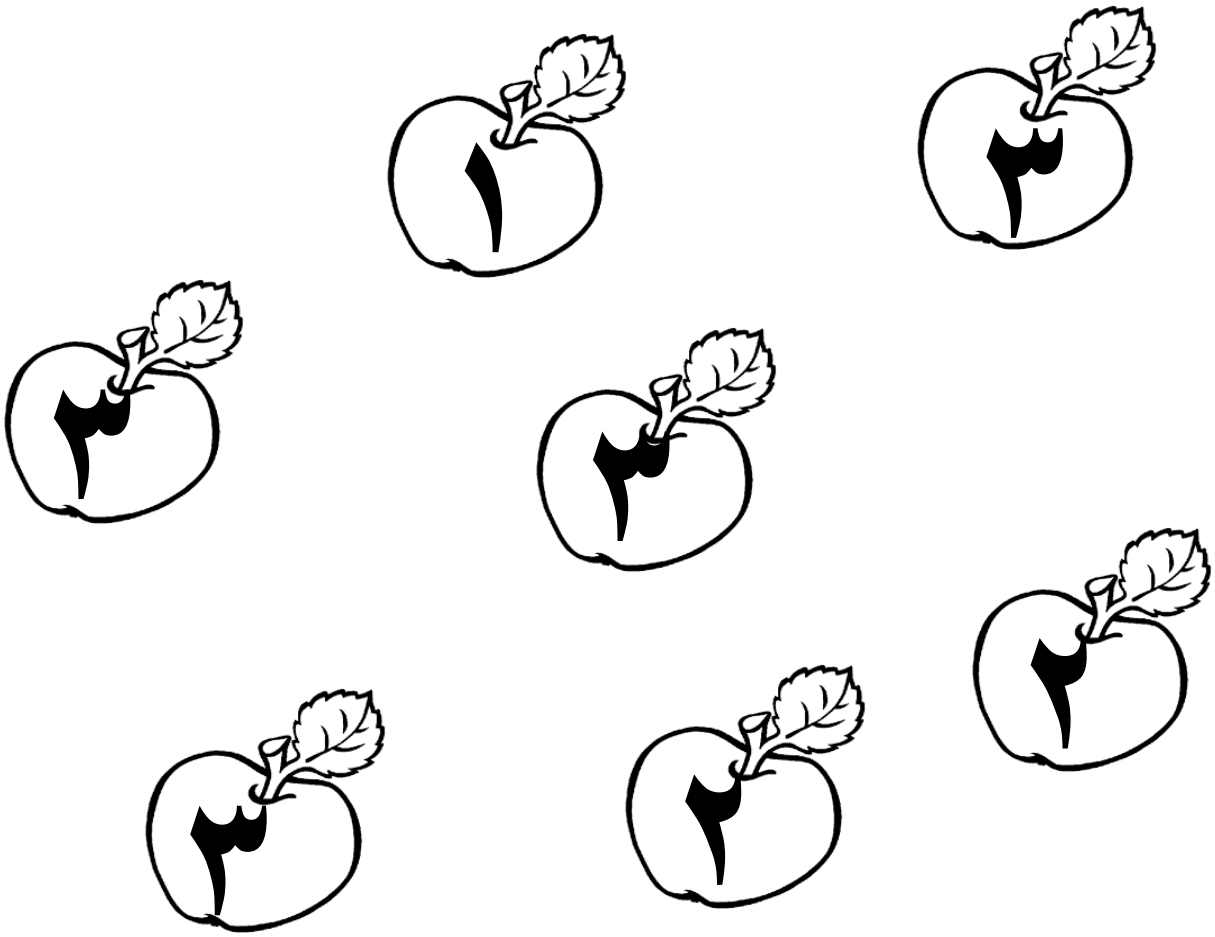

*لون العدد ٣:

almanahj.com/om

الاسم:..... **التاريخ:**.....

*اكتب العدد ٤:

٤	٤	٤
٤	٤	٤

almanahj.com/om موقع المناهج العُمانية

الاسم:..... التاريخ:.....

*اتبع النقاط:

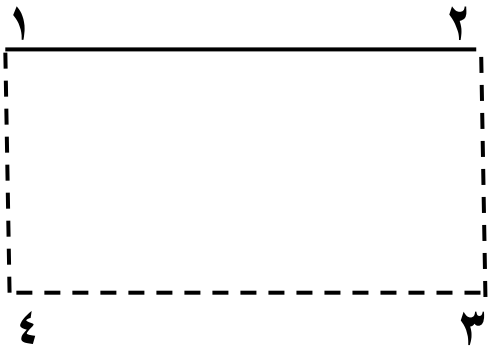

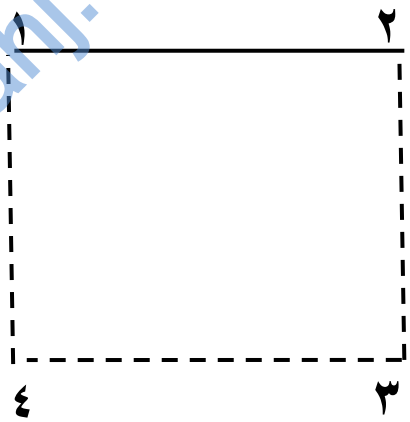

*أعد ثم أكتب العدد المناسب

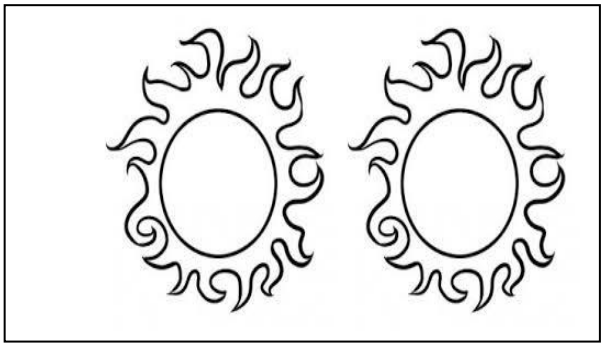

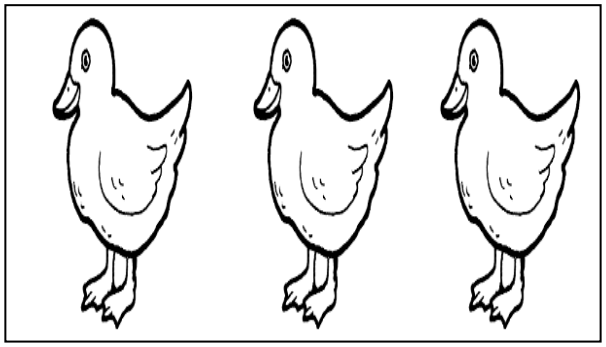

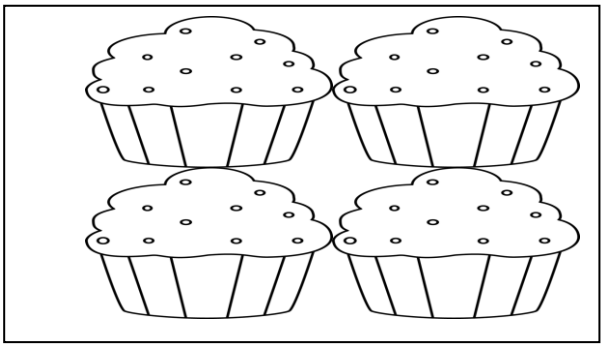

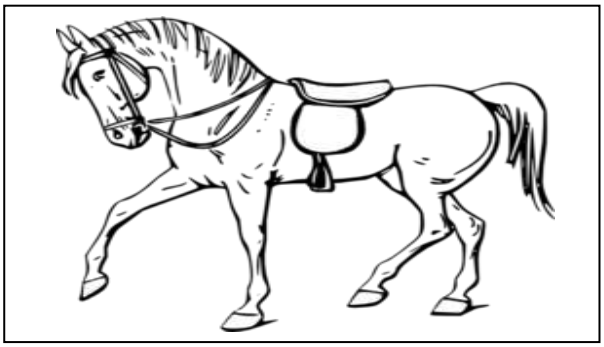

almanahj.com/om

almanahj.com/om

الاسم:..... **التاريخ:**.....

*اكتب العدد٥:

٥	٥	٥

almanahj.com/om موقع المناهج العُمانية

almanahj.com/om

الاسم:..... التاريخ:.....

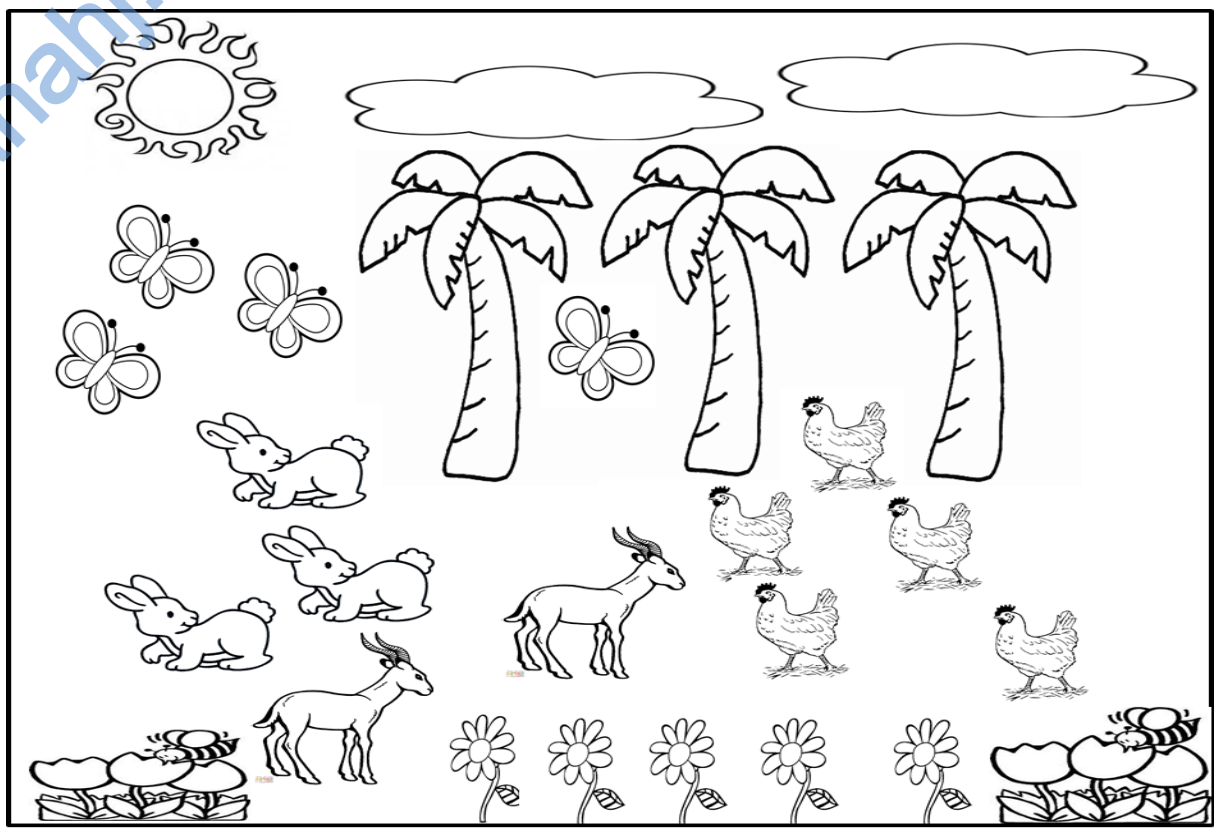

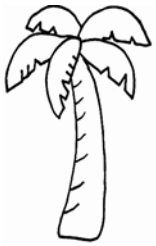

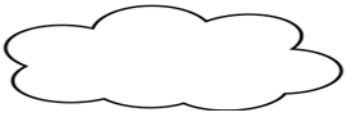

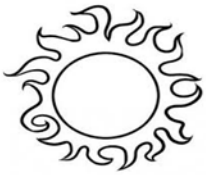

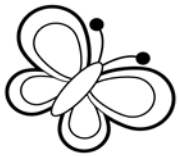

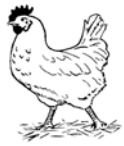

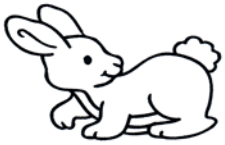

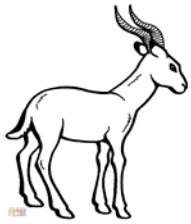

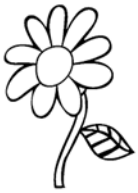

*أعد ثم أكتب العدد المناسب:

almanahj.com/om موقع المناهج العُمانية

almanahj.com/om

الاسم:..... **التاريخ:**.....

*اكتب الرقم٦:

٦	٦	٦
٦	٦	٦

almanahj.com/om

الاسم:..... التاريخ:.....

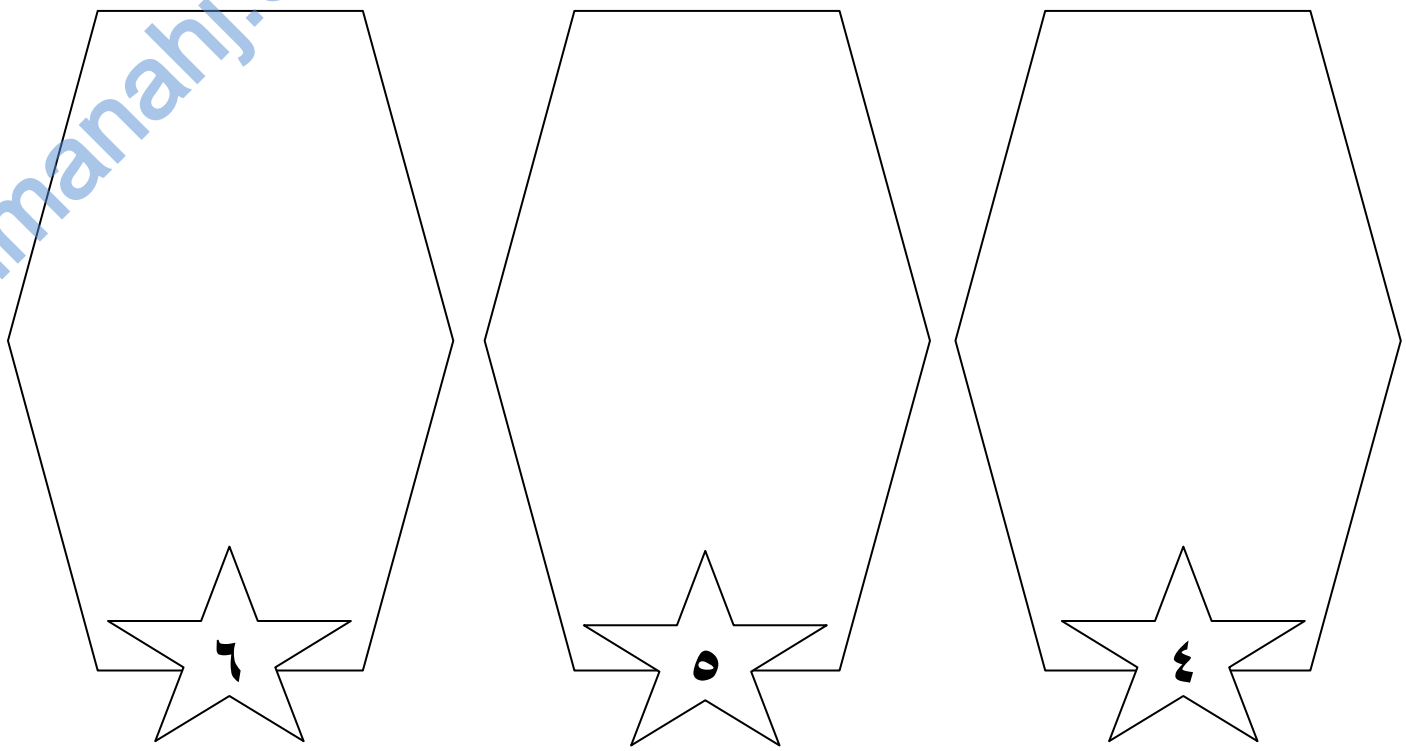

*ارسم صورا للعدد المناسب:

*أكتب العدد المناسب:

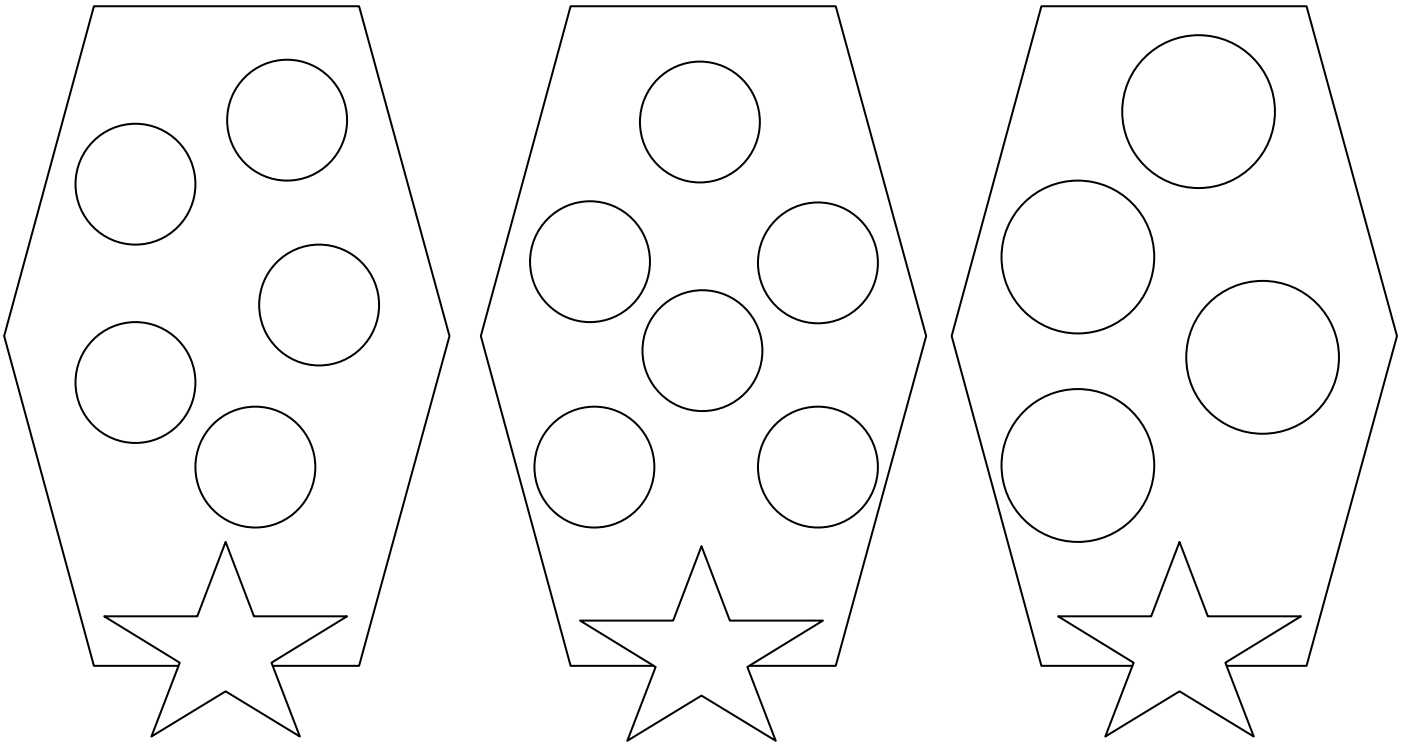

almanahj.com/om موقع المناهج العُمانية

almanahj.com/om

الاسم:..... **التاريخ:**.....

*اكتب العدد٧:

٧	٧	٧
٧	٧	٧

almanahj.com/om موقع المناهج العُمانية

almanahj.com/om

الاسم:..... التاريخ:.....

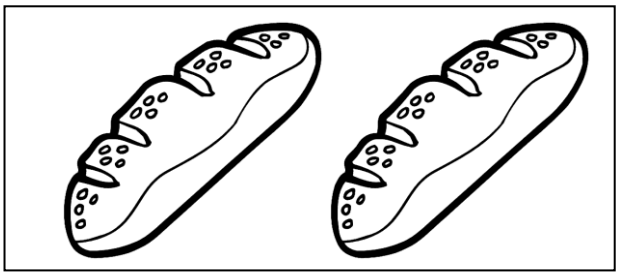

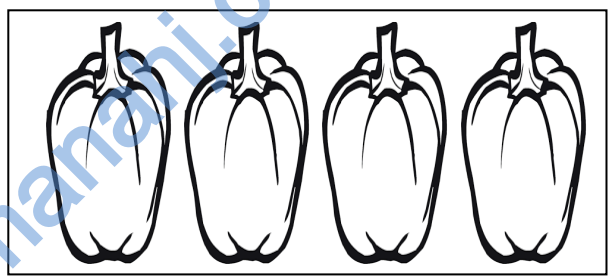

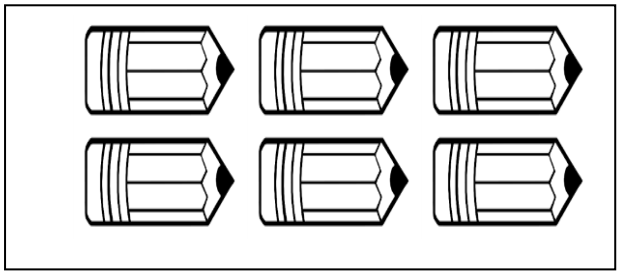

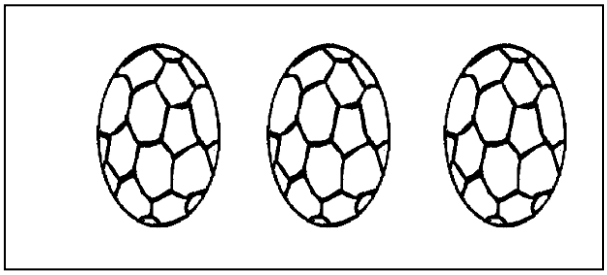

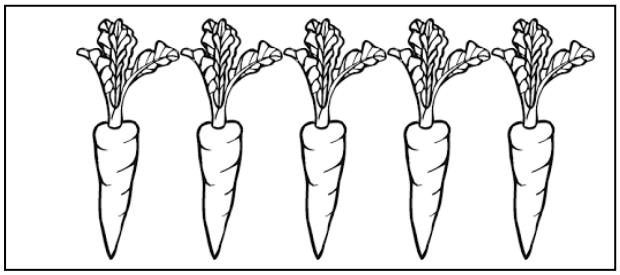

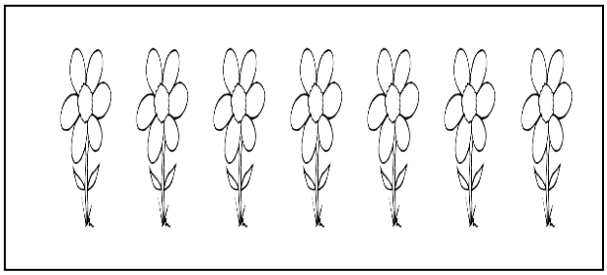

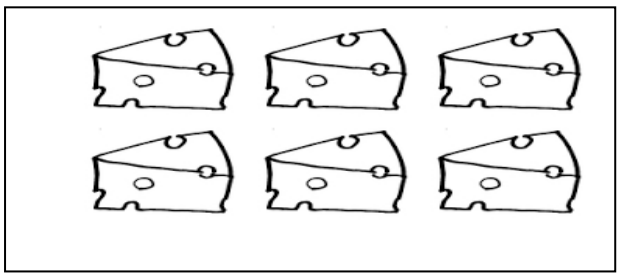

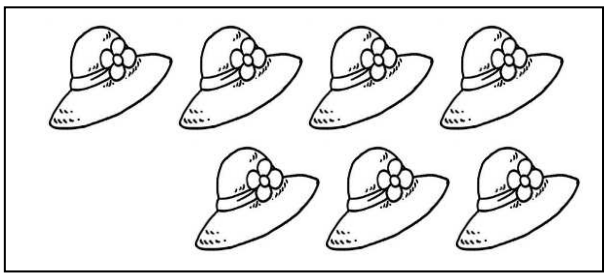

*عد ثم اكتب العددالمناسب:

almanahj.com/om

الاسم:..... **التاريخ:**.....

*اكتب الرقم٨:

٨	٨	٨
٨	٨	٨

almanahj.com/om موقع المناهج العُمانية

الاسم:..... التاريخ:.....

*اضع دائره حول العدد المناسب:

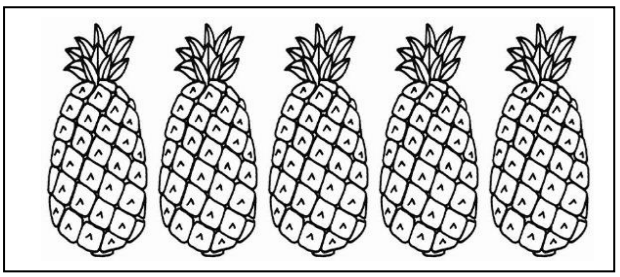

٧	٥	٢

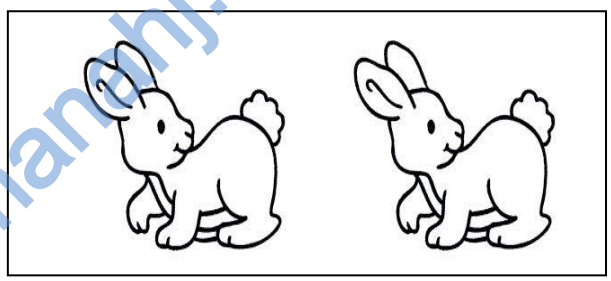

٦	٨	٢

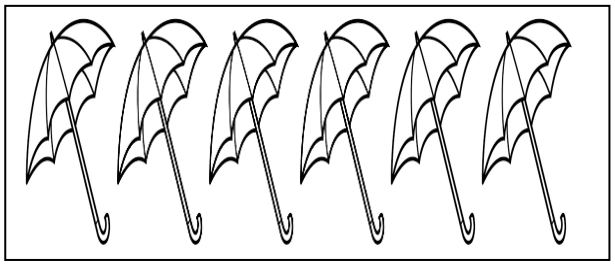

٦	٤	٥

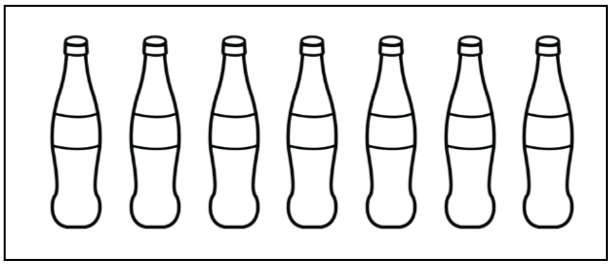

٨	٧	٢

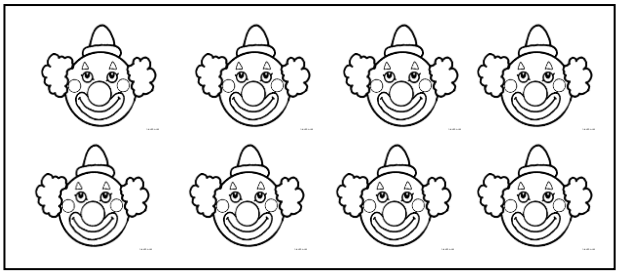

٧	٣	٨

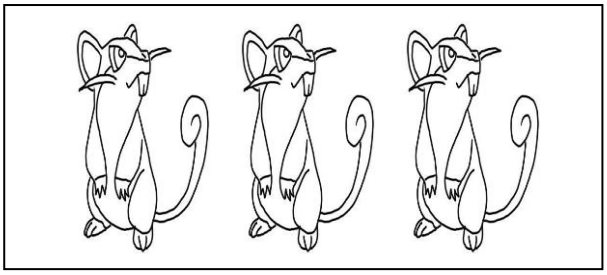

٣	١	٤

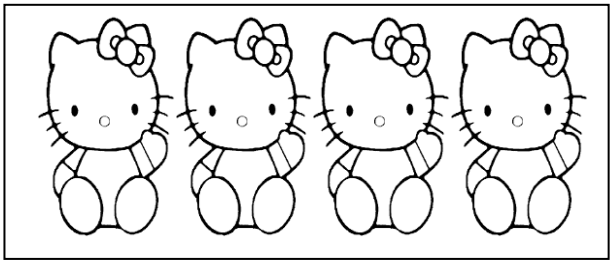

٥	٤	٨

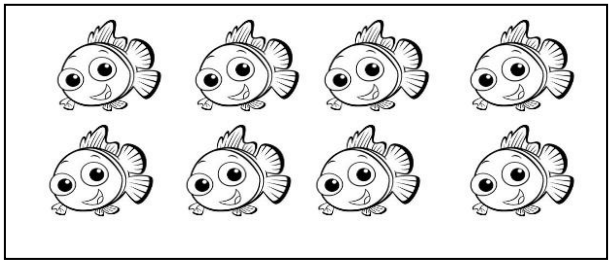

٦	٧	٨

almanahj.com/om موقع المناهج العُمانية

almanahj.com/om

الاسم:..... التاريخ:.....

*اكتب العدد٩:

٩	٩	٩
٩	٩	٩

almanahj.com/om موقع المناهج العُمانية

almanahj.com/om

الاسم:..... **التاريخ:**.....

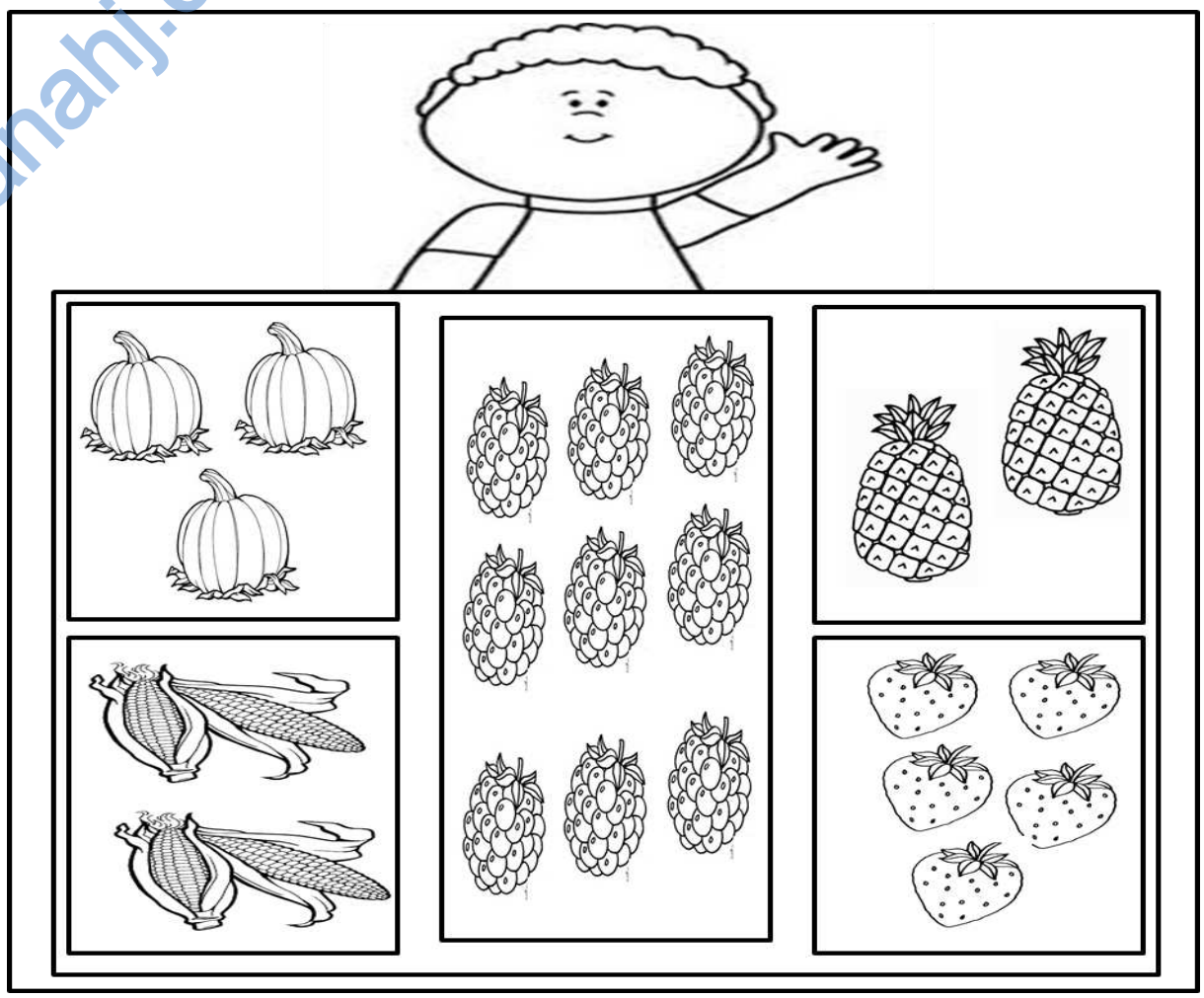

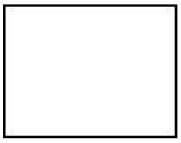

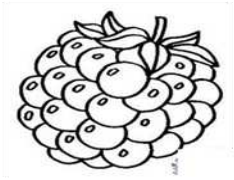

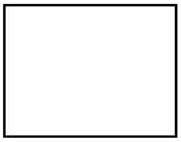

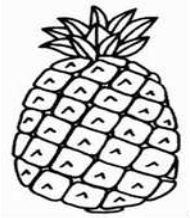

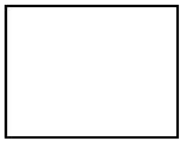

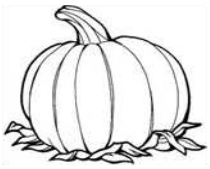

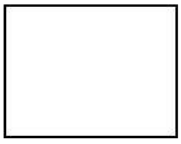

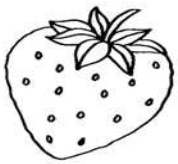

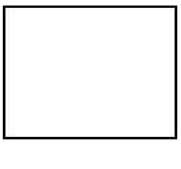

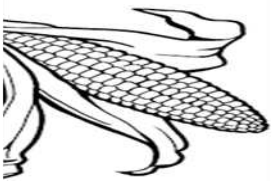

* عد ثم اكتب العدد المناسب:

almanahj.com/om

الاسم:..... **التاريخ:**.....

*اكتب العدد ١٠:

١٠	١٠	١٠
١٠	١٠	١٠

almanahj.com/om موقع المناهج العُمانية

almanahj.com/om

الاسم:..... التاريخ:.....

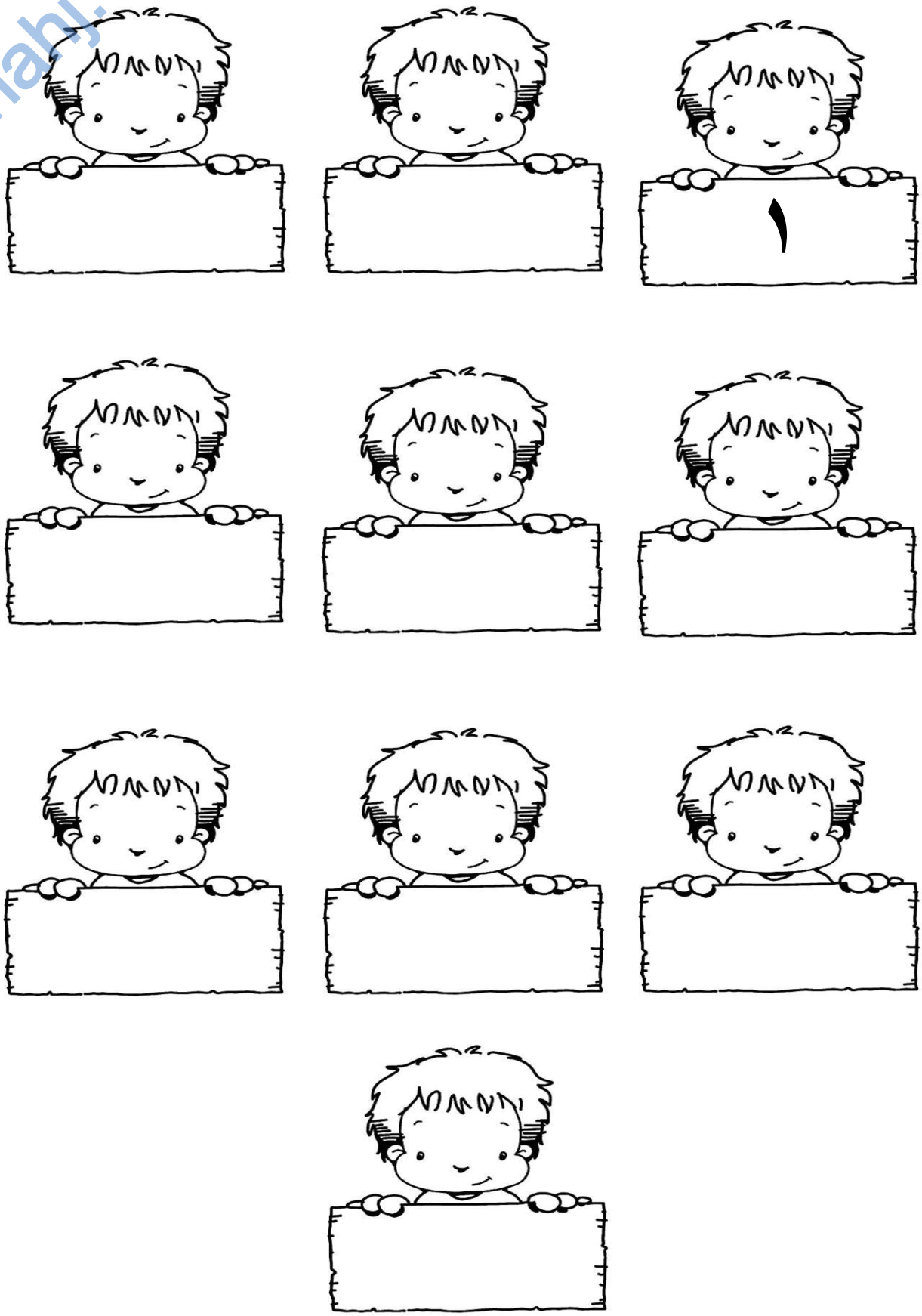

*أكمل كتابة الاعداد:

almanahj.com/om موقع المناهج العُمانية

almanahj.com/om

الاسم:..... **التاريخ:**.....

*اكتب العدد ١١:

١ ١	١ ١	١ ١
١١ ١١	١١ ١١	١١ ١١

almanahj.com/om موقع المناهج العُمانية

الاسم:..... التاريخ:.....

* لون المدلول حسب العدد المطلوب :

١	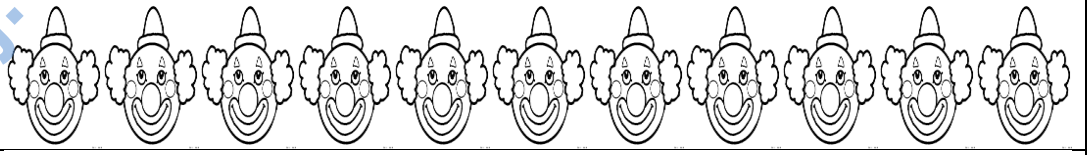
٢	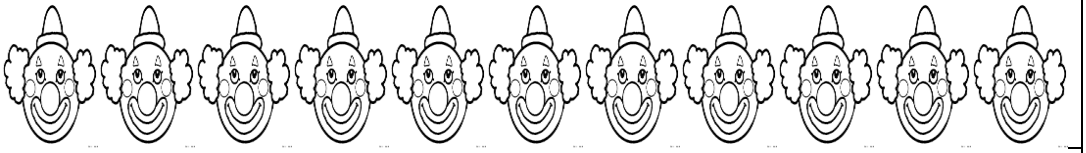
٣	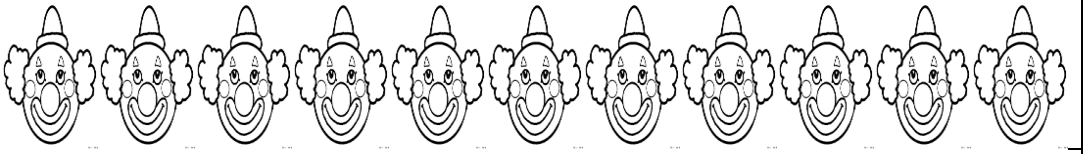
٤	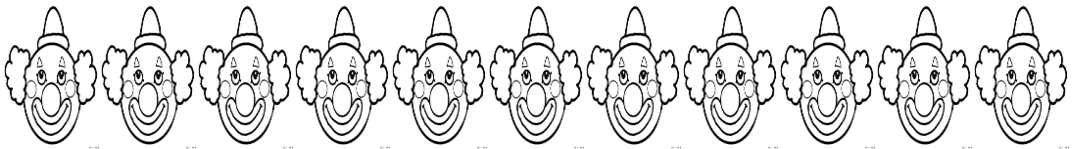
٥	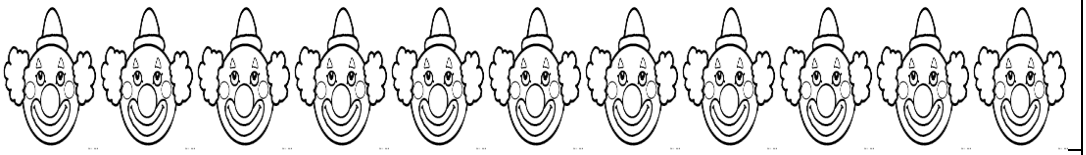
٦	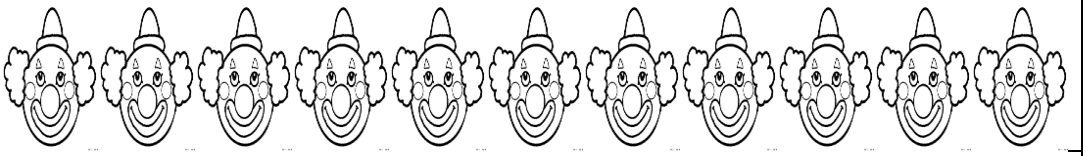
٧	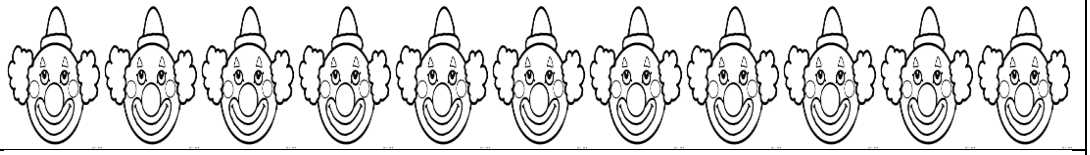
٨	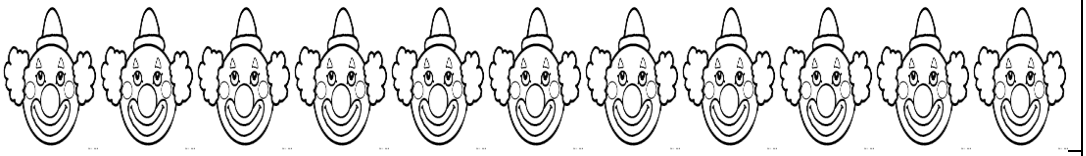
٩	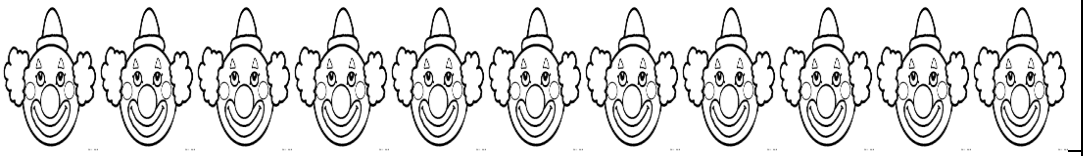
١٠	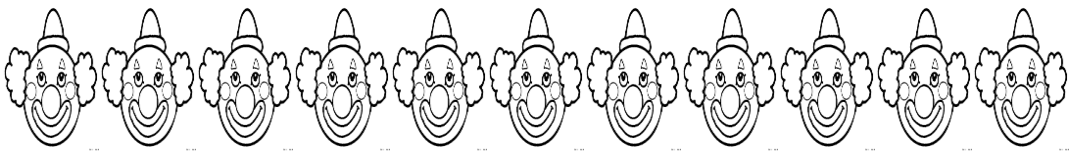
١١	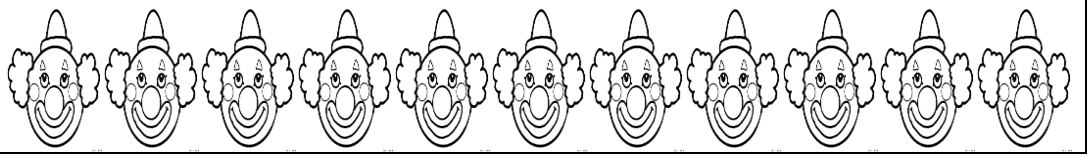

almanahj.com/om

الاسم:..... التاريخ:.....

*اكتب العدد ١٢:

١٢	١٢	١٢
١٢	١٢	١٢

almanahj.com/om موقع المناهج العُمانية

almanahj.com/om

الاسم:..... **التاريخ:**.....

*صل العدد بالمدلول:

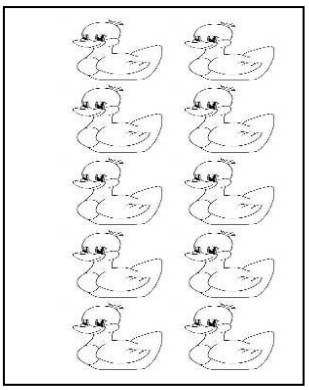

٩

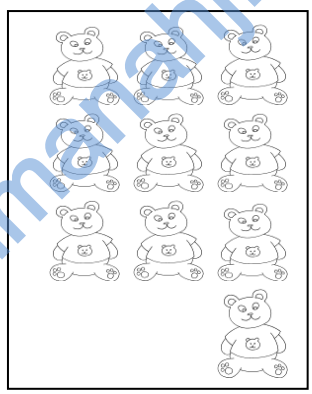

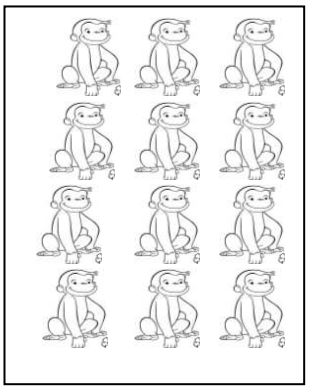

١٠

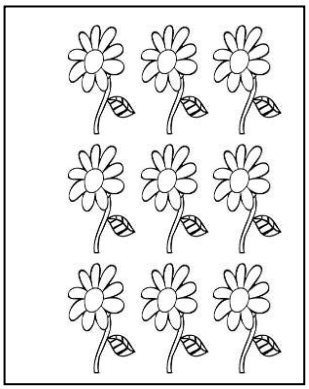

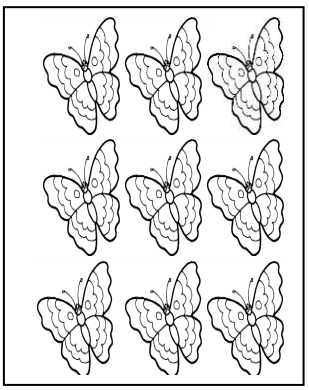

١١

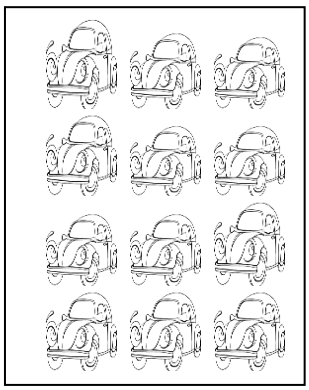

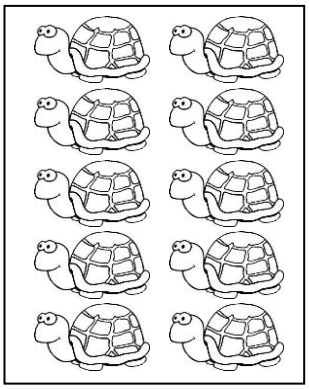

١٢

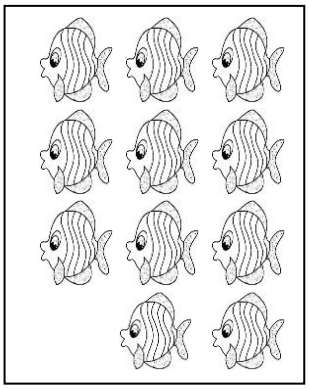

almanahj.com/om

الاسم:..... **التاريخ:**.....

*اكتب العدد١٣:

١٣	١٣	١٣
١٣	١٣	١٣

almanahj.com/om موقع المناهج العُمانية

almanahj.com/om

الاسم:..... **التاريخ:**.....

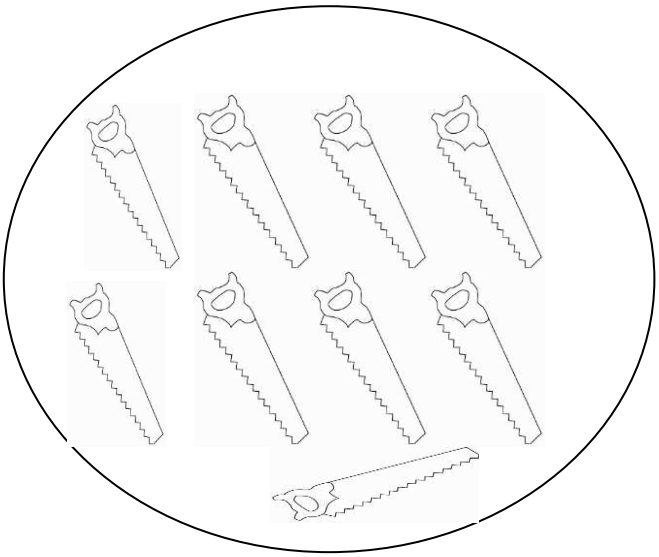

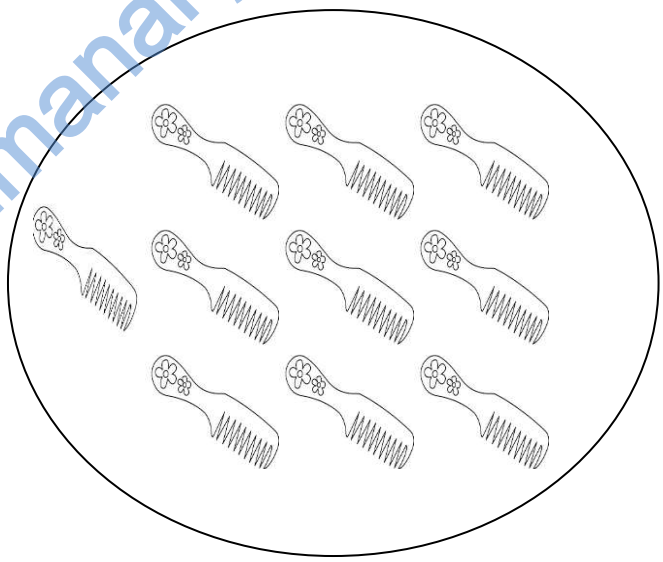

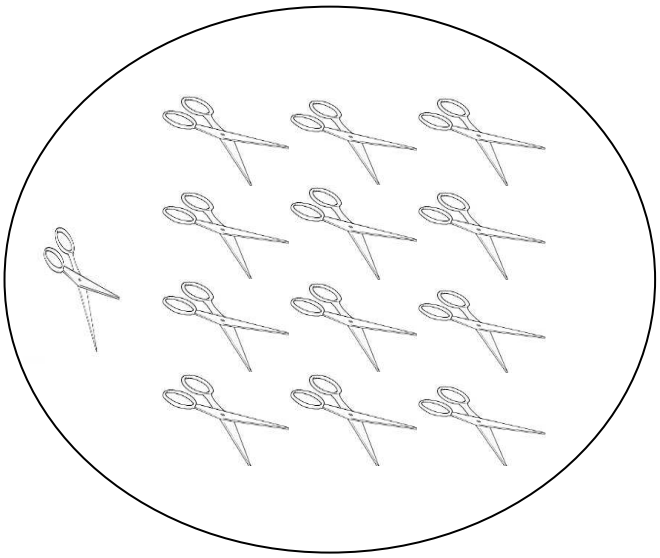

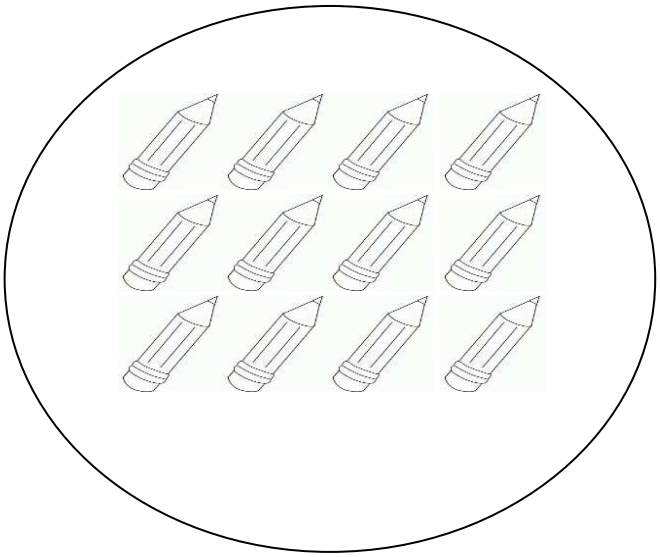

* عد ثم اكتب العدد المناسب:

almanahj.com/om

الاسم:..... **التاريخ:**.....

*اكتب العدد ١٤ :

١٤	١٤	١٤
١٤	١٤	١٤

almanahj.com/om

الاسم:..... التاريخ:.....

*ارسم صورا للعدد المناسب:

١١

١٢

١٣

١٤

almanahj.com/om

الاسم:..... التاريخ:.....

*اكتب العدد ١٥:

١٥	١٥	١٥
١٥	١٥	١٥

almanahj.com/om موقع المناهج العُمانية

almanahj.com/om

الاسم:..... التاريخ:.....

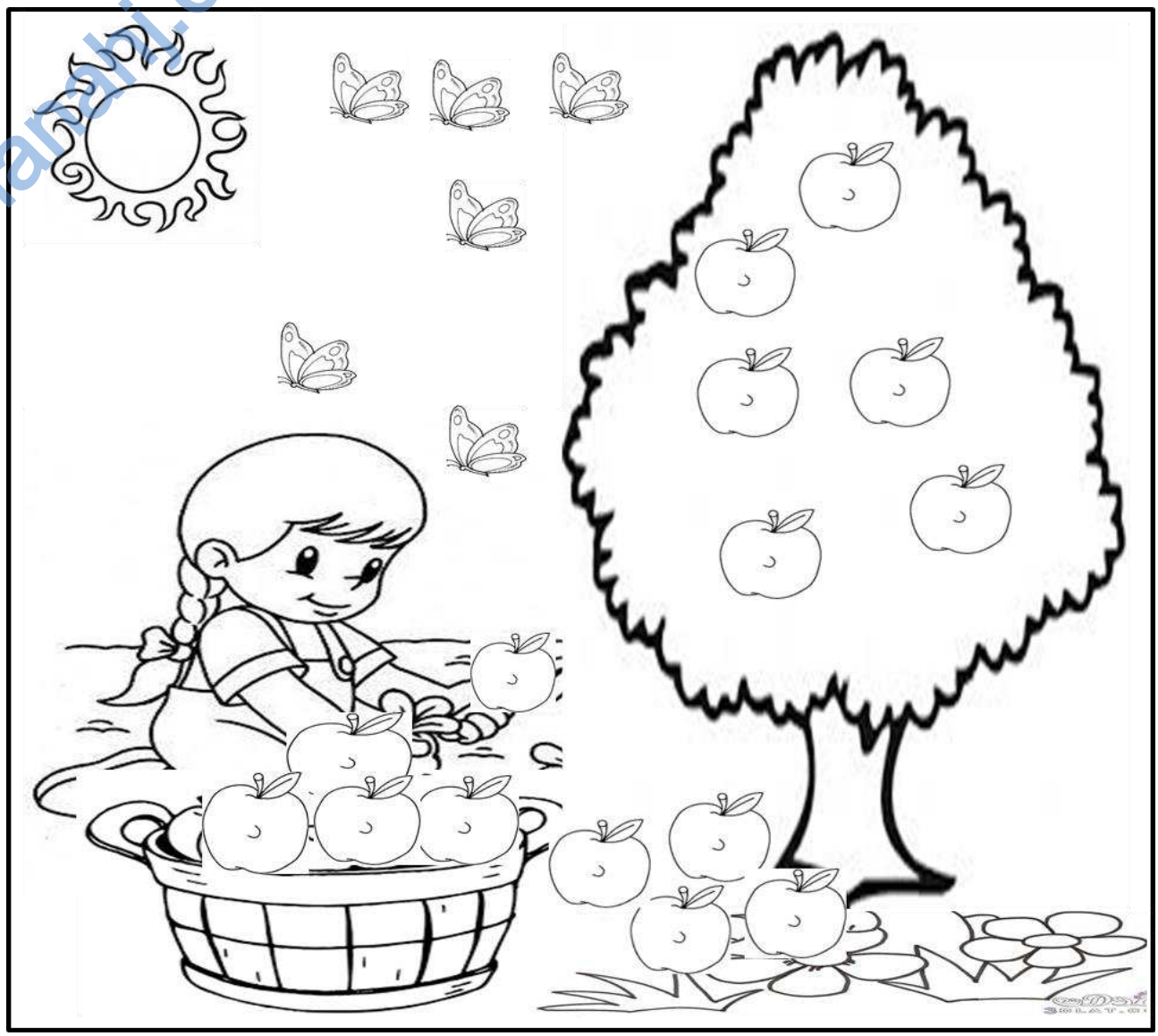

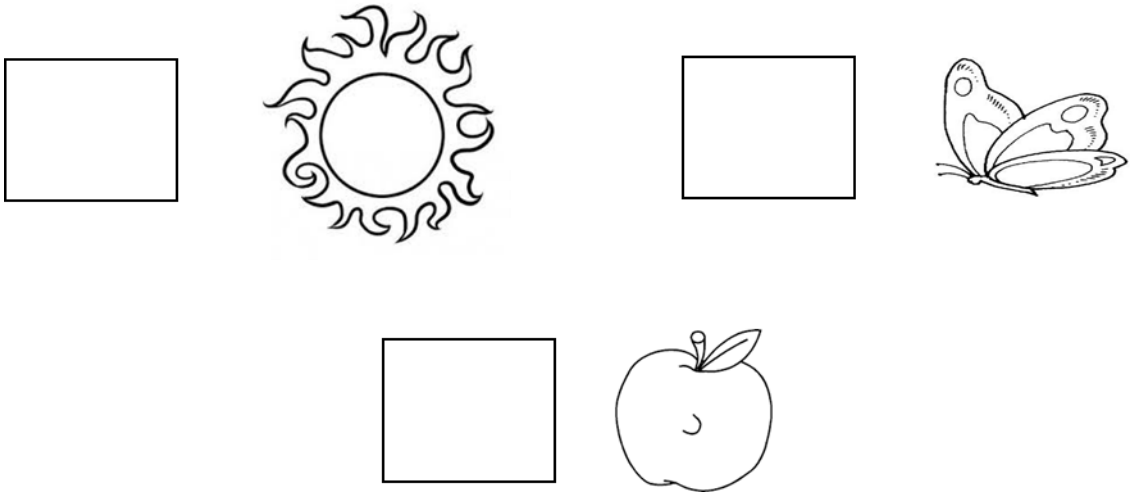

* عد ثم اكتب العدد المناسب :

almanahj.com/om

الاسم:..... **التاريخ:**.....

*اكتب العدد ١٦:

١٦	١٦	١٦
١٦	١٦	١٦

almanahj.com/om موقع المناهج العُمانية

almanahj.com/om

الاسم:..... التاريخ:.....

*صل العدد بالمدلول:

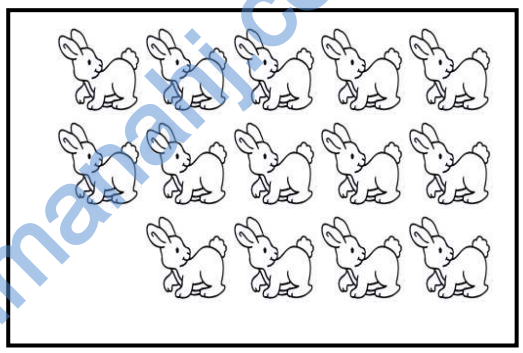

١٢

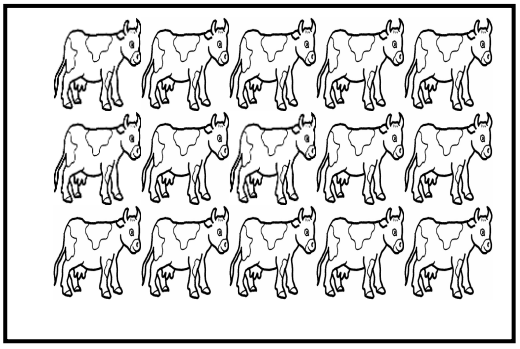

١٣

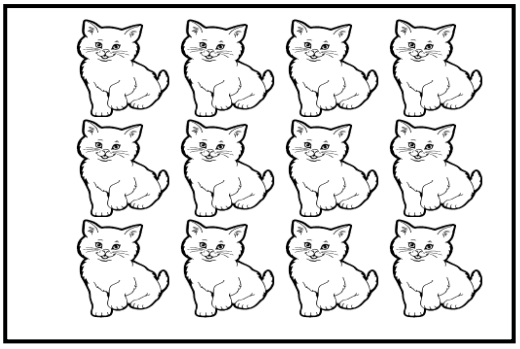

١٤

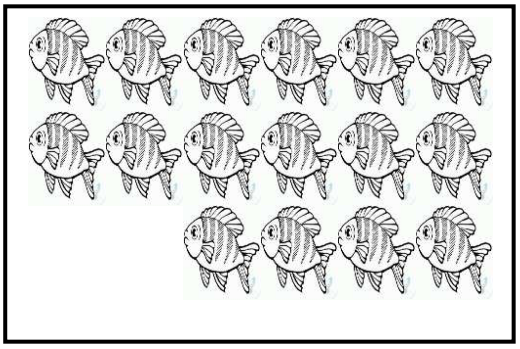

١٥

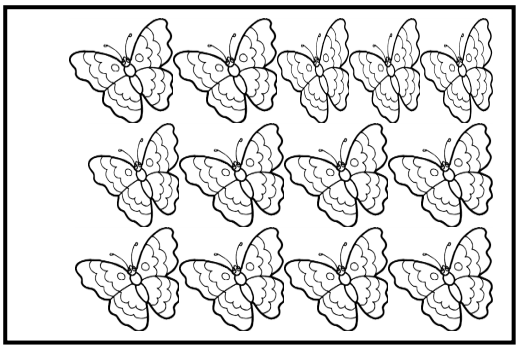

١٦

almanahj.com/om

الاسم:..... **التاريخ:**.....

*اكتب العدد ١٧:

١٧	١٧	١٧
١٧	١٧	١٧

almanahj.com/om موقع المناهج العُمانية

almanahj.com/om

الاسم:..... **التاريخ:**.....

*أصل العدد ١٧ بالمجموعه المناسبه:

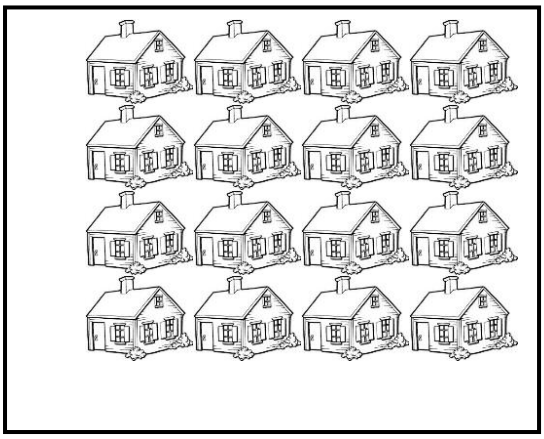

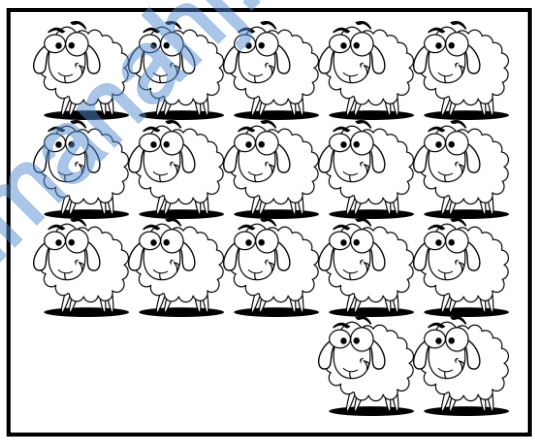

١٧

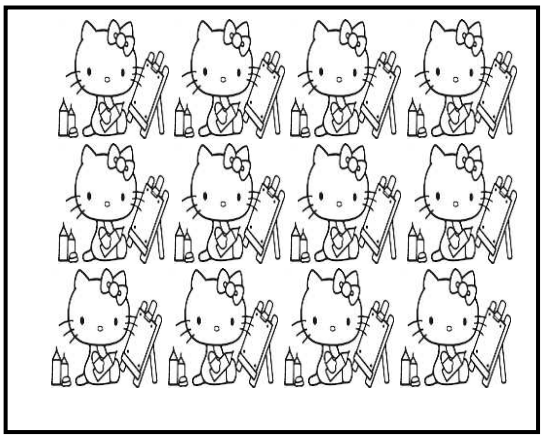

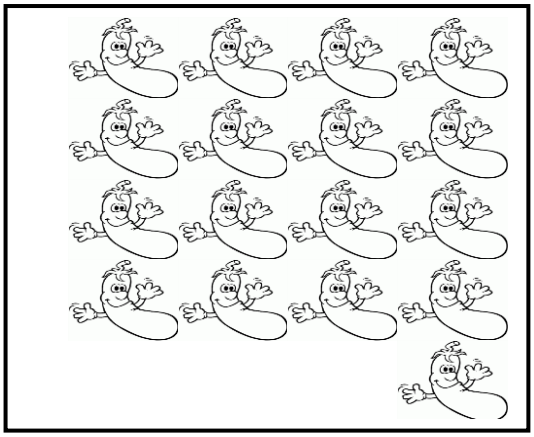

almanahj.com/om موقع المناهج العُمانية

الاسم:..... التاريخ:.....

*اكتب العدد ١٨:

١٨	١٨	١٨
١٨	١٨	١٨

almanahj.com/om

almanahj.com/om

الاسم:..... التاريخ:.....

*اضع دائره حول العدد المناسب:

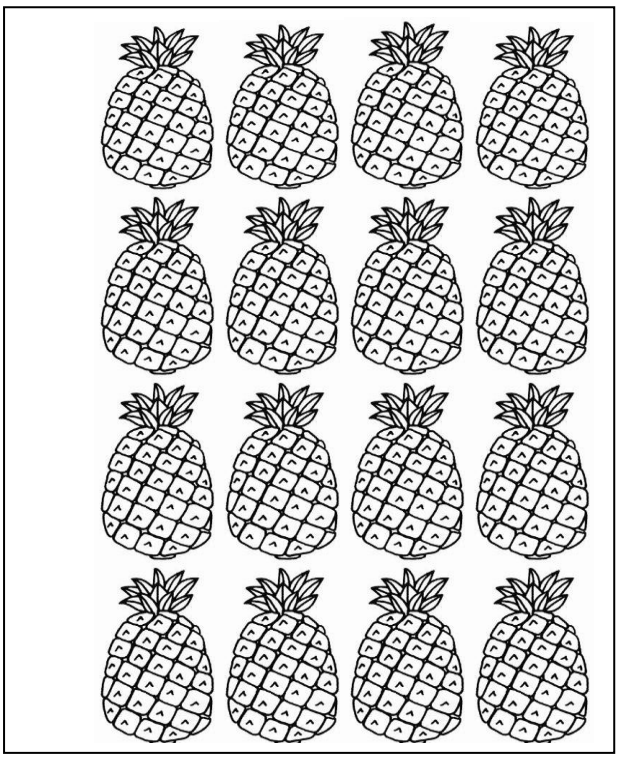

١٠	١٦	١٢

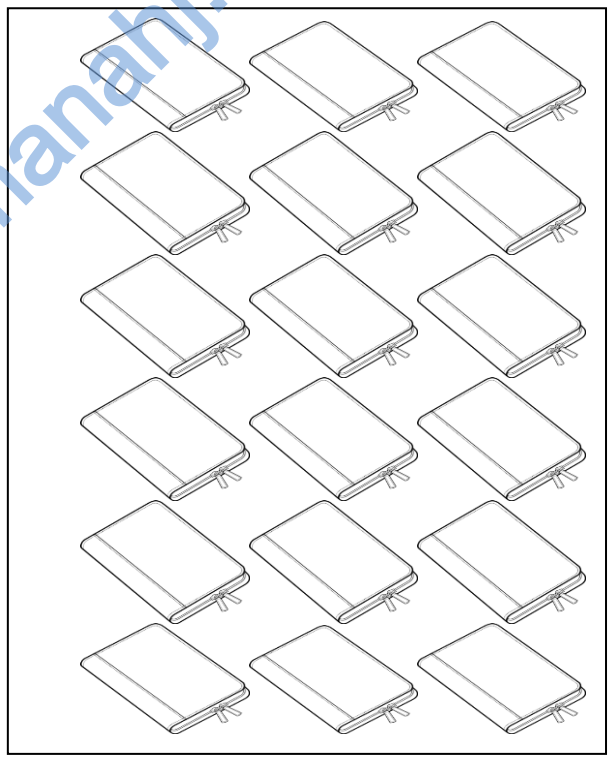

١١	١٧	١٨

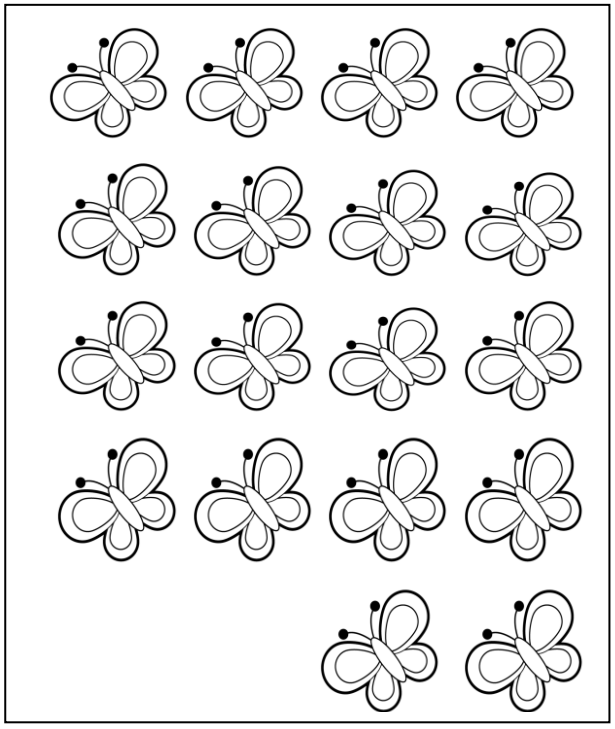

١٨	١٥	١٣

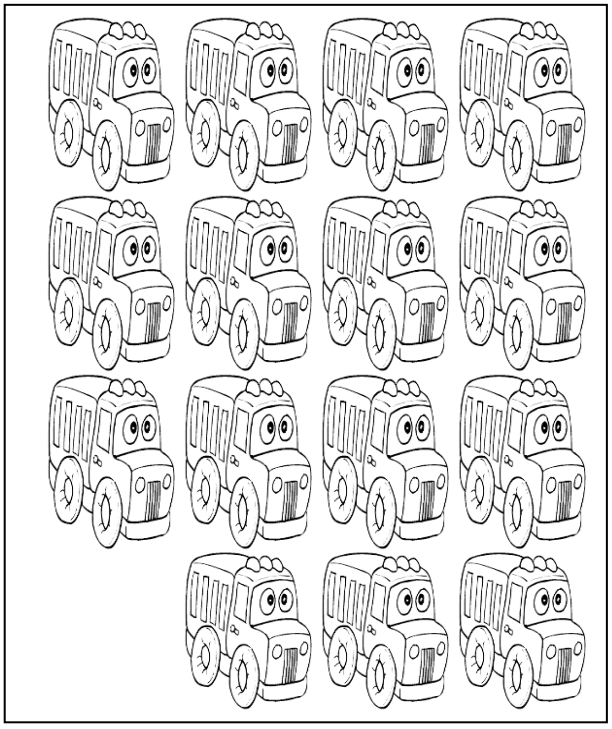

١٥	١٦	١٧

almanahj.com/om

الاسم:..... التاريخ:.....

*اكتب العدد ١٨:

١٩	١٩	١٩
١٩	١٩	١٩

almanahj.com/om موقع المناهج العُمانية

almanahj.com/om

الاسم:..... التاريخ:.....

*صل العدد بالمدلول:

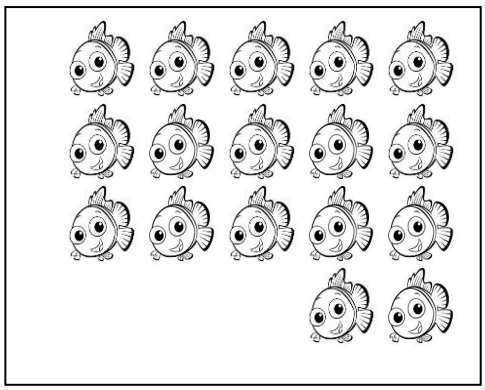

١٦

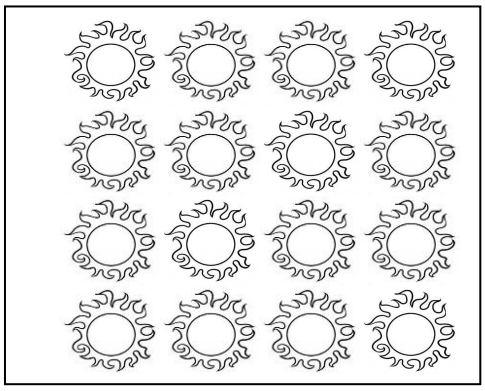

١٧

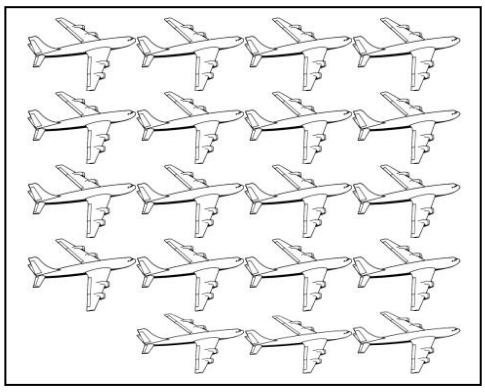

١٨

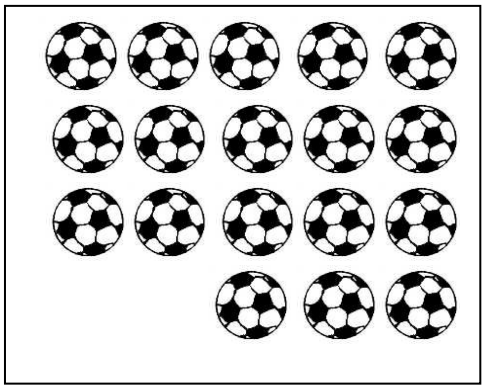

١٩

almanahj.com/om موقع المناهج العُمانية

الاسم:..... التاريخ:.....

*اكتب العدد ١٨:

٢٠	٢٠	٢٠
١٨	١٨	١٨

almanahj.com/om

almanahj.com/om

الاسم:..... التاريخ:.....

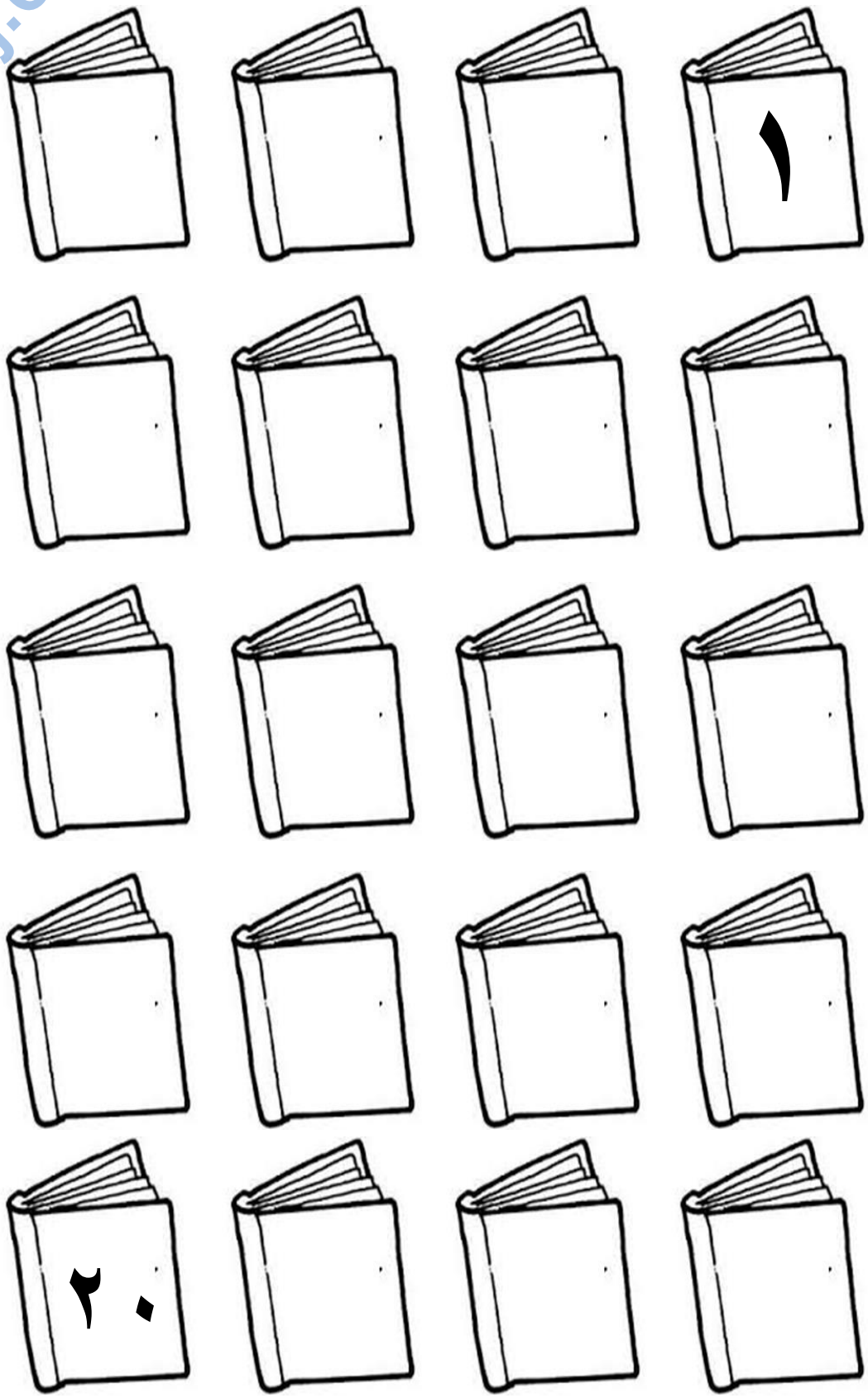

*أكمل كتابة الاعداد:

almanahj.com/om

الاسم:..... التاريخ:.....

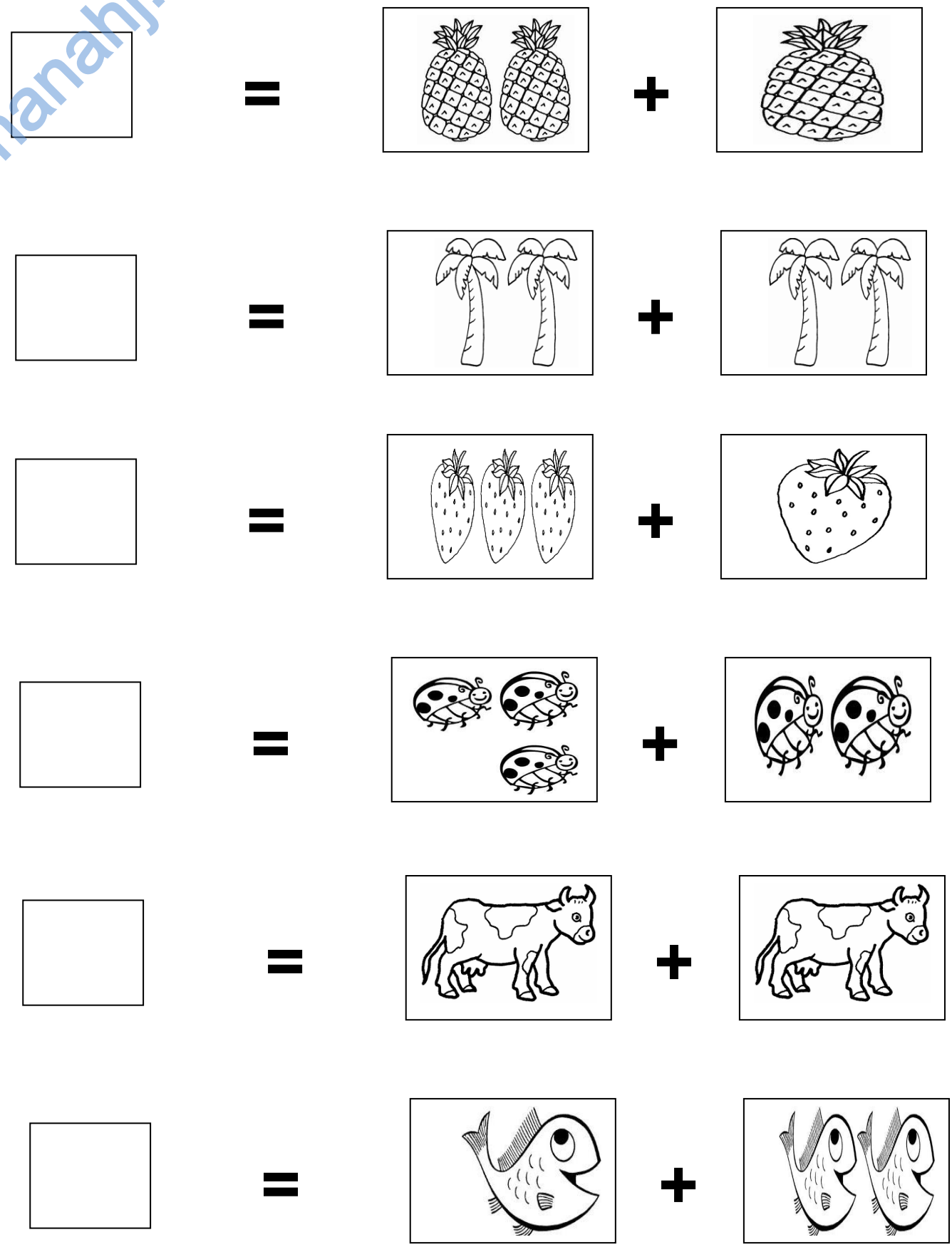

*أوجد ناتج الاعداد:

almanahj.com/om موقع المناهج العُمانية

almanahj.com/om

الاسم:..... التاريخ:.....

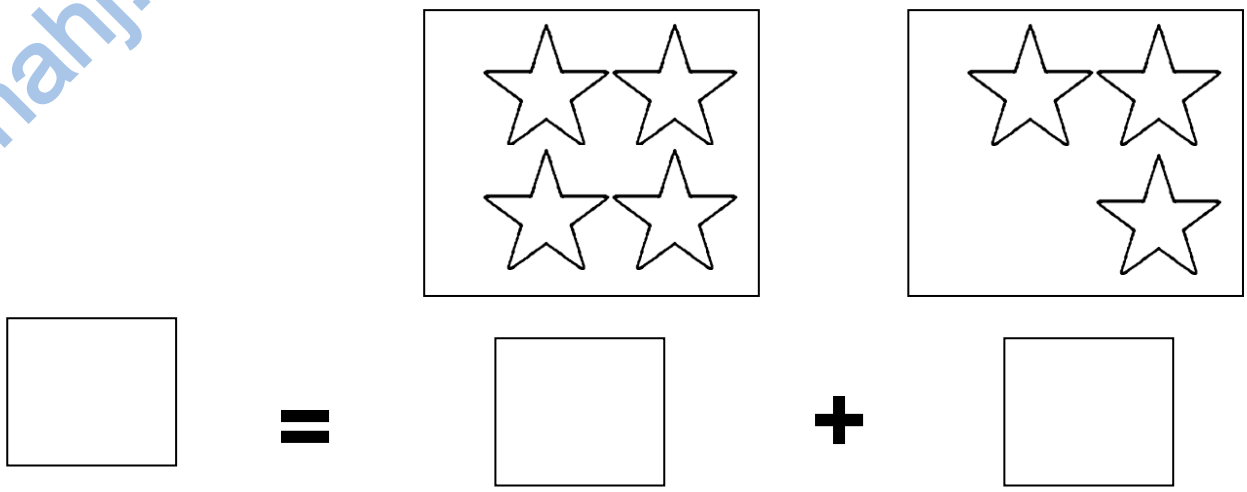

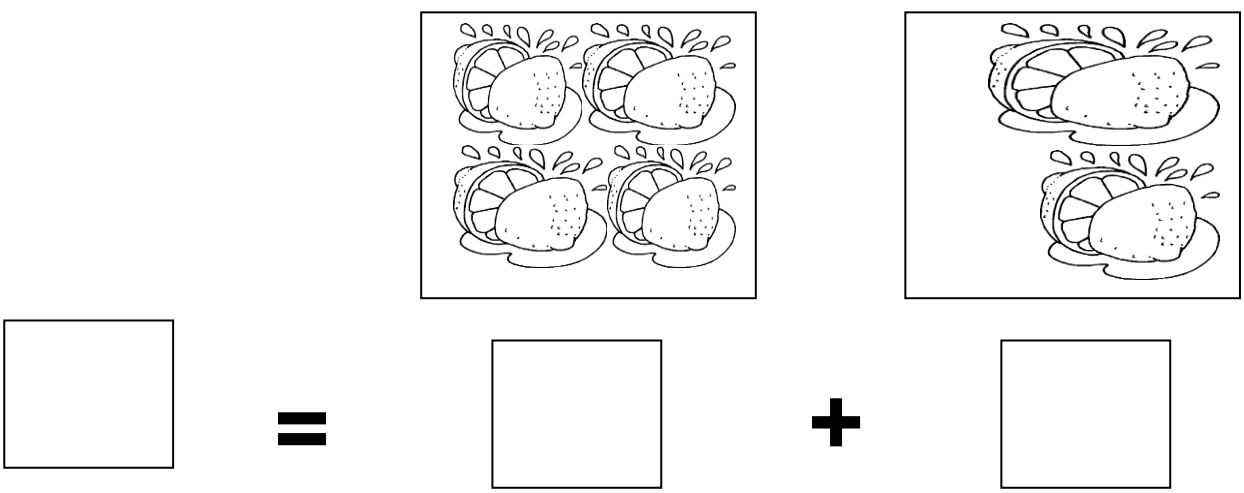

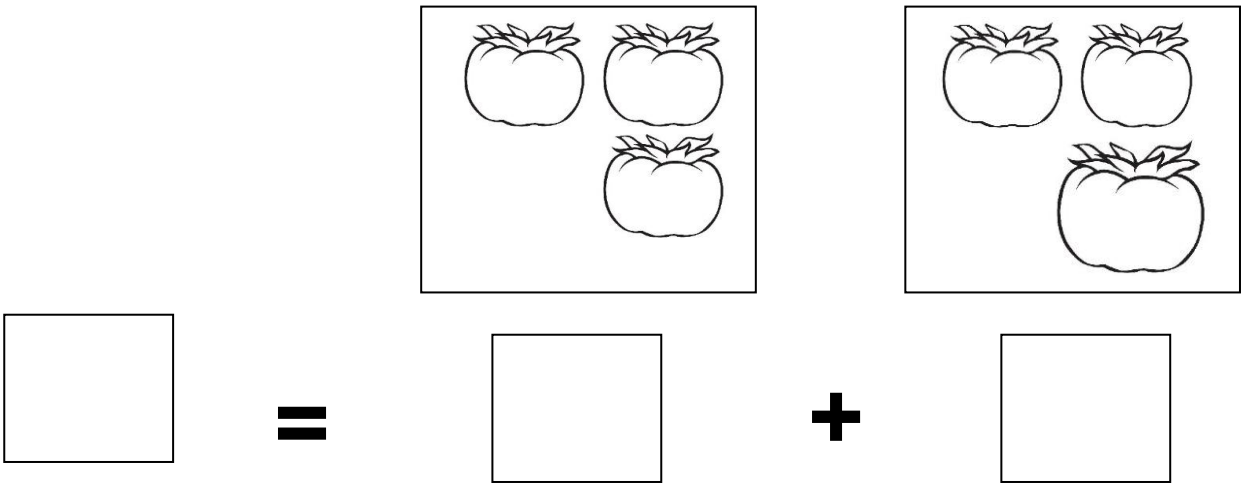

*أوجد ناتج الاعداد:

almanahj.com/om

الاسم:..... التاريخ:.....

*أوجد ناتج الاعداد:

١ + ١ = ☐

٢ + ١ = ☐

٢ + ٣ = ☐

٤ + ٢ = ☐

٦ + ١ = ☐

٣ + ٤ = ☐

almanahj.com/om موقع المناهج العُمانية

almanahj.com/om

الاسم:..... التاريخ:.....

*أوجد ناتج الاعداد:

٦ + ٥ = ☐

٥ + ٨ = ☐

٩ + ٣ = ☐

٤ + ٦ = ☐

٧ + ٧ = ☐

٣ + ٩ = ☐