# الأعداد حتى عشرين


تم تحميل هذا الملف من موقع مناهج مملكة البحرين

موقع المناهج ⇦ مناهج مملكة البحرين ⇦ الصف الأول ⇦ رياضيات ⇦ الفصل الثاني ⇦ ملفات متنوعة ⇦ الملف

تاريخ إضافة الملف على موقع المناهج: 2025-07-24 17:42:42

| | |
|---|---|
| المزيد من مادة رياضيات: | ملفات ا كتب للمعلم ا كتب للطالب ا اختبارات الكترونية ا اختبارات ا حلول ا عروض بوربوينت ا أوراق عمل منهج انجليزي ا ملخصات وتقارير ا مذكرات وبنوك ا الامتحان النهائي ا للمدرس |

التواصل الاجتماعي بحسب الصف الأول

| | | | | | |
|---|---|---|---|---|---|
| صفحة مناهج مملكة البحرين على فيسبوك | | | | | |
| المواد على تلغرام | التربية الاسلامية | اللغة العربية | اللغة الانجليزية | الرياضيات | |

المزيد من الملفات بحسب الصف الأول والمادة رياضيات في الفصل الثاني

| | |
|---|---|
| 1 | نشاط الكسور |
| 2 | درس عد النقود والقطع النقدية |
| 3 | درس النقود |
| 4 | مراجعة الكسور |
| 5 | مراجعة الكسور |

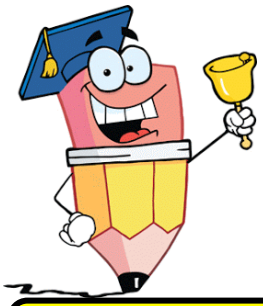

# الأعداد حتى ٢٠

أنا الرياضيات

## ١ الدرس الأول: ١١-١٢

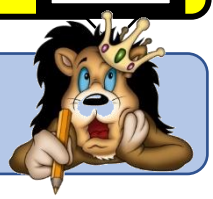

يتعرف على العدد ١١ – ١٢ ثم يكرر العدد في الجدول التالي: -

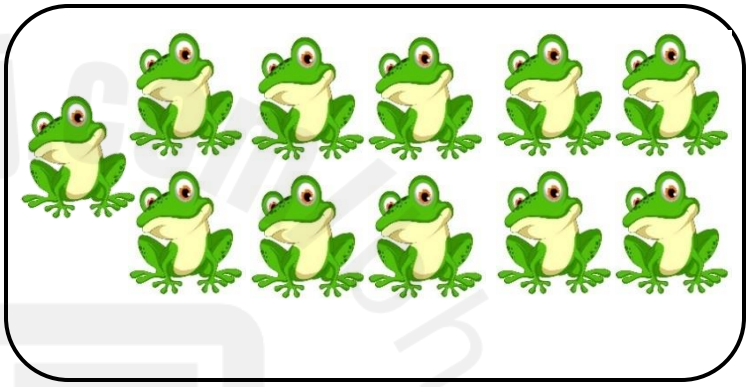

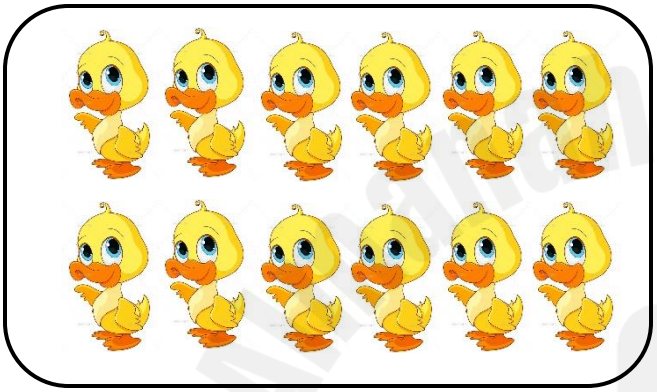

أحد عشر - ١١

اثنا عشر - ١٢

| | | | |
|---|---|---|---|
| ١١ | | | |
| | | | |
| | | | |
| | | | |

| | | | |
|---|---|---|---|
| ١٢ | | | |
| | | | |
| | | | |
| | | | |

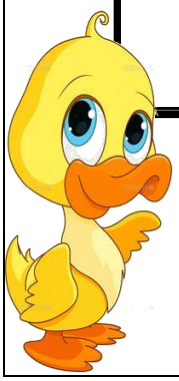

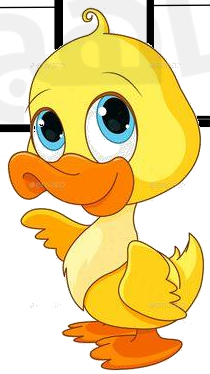

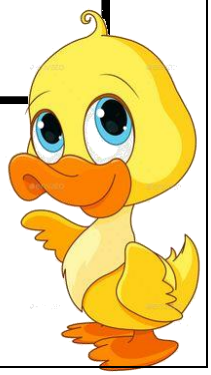

# الدرس الأول: ١١-١٢

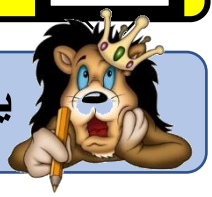

يعد الأشياء، ويقول العدد ثم يكتبه في المستطيل ثلاث مرات.

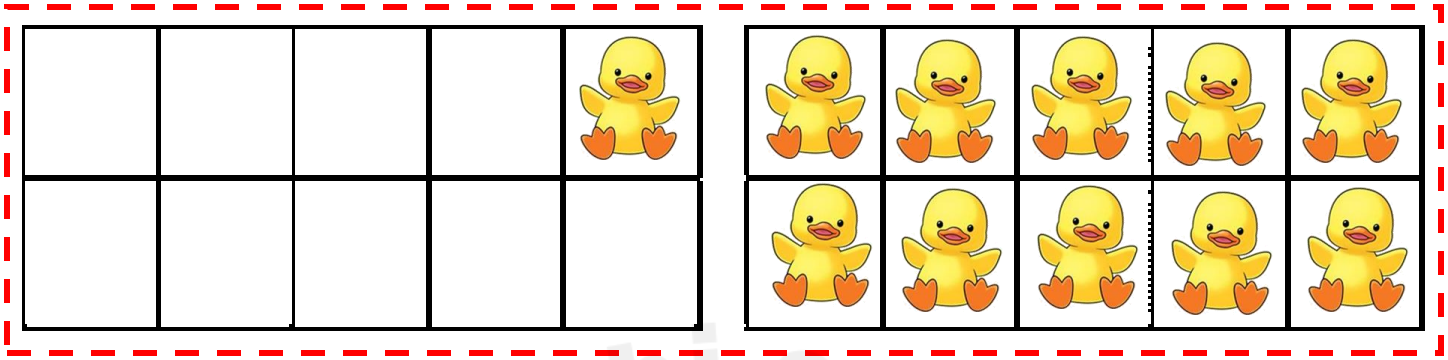

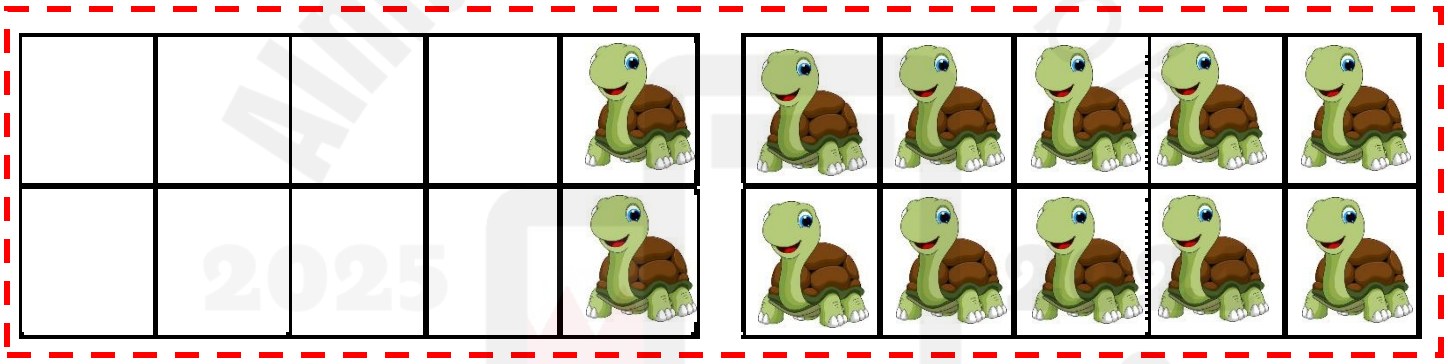

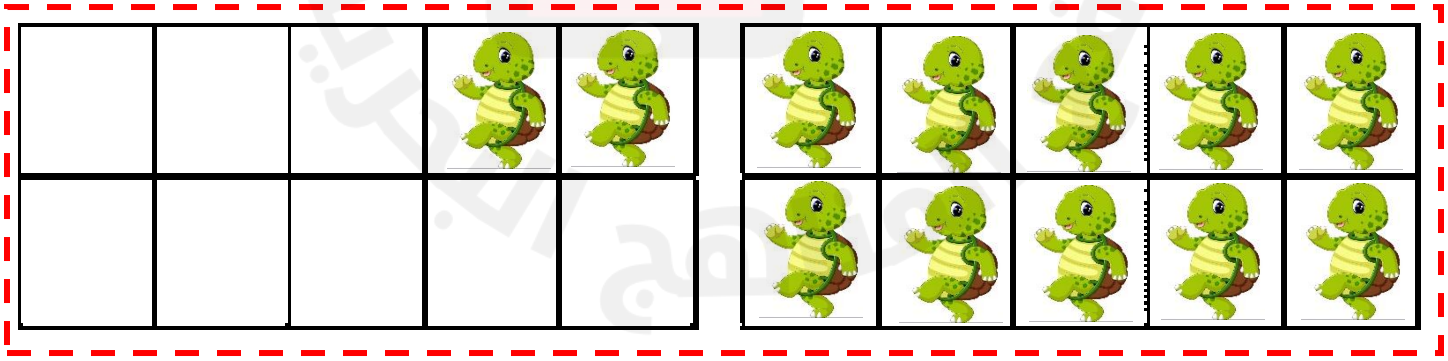

Almanahj.com/ae

# الدرس الأول: ١١-١٢

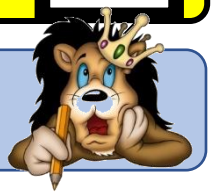

يضع دائرة على الجواب الصحيح من العداد ثم يكرر العدد أسفل.

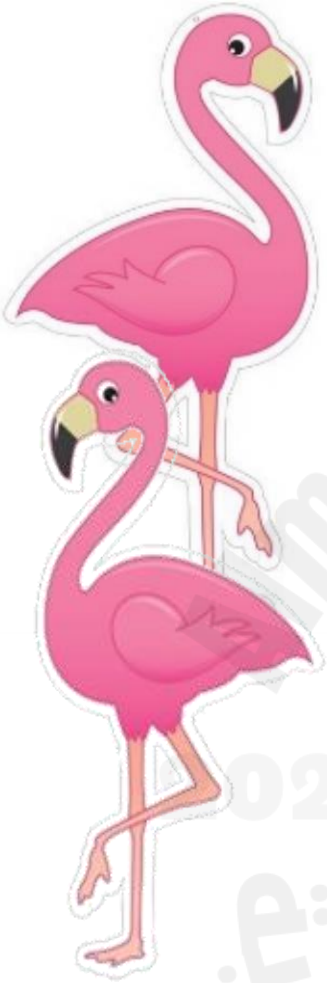

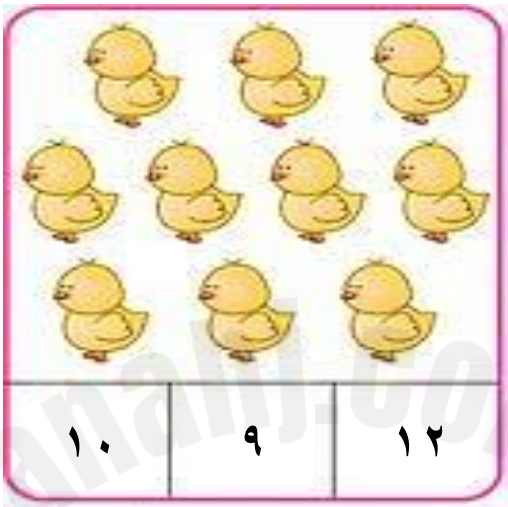

| | | |
|---|---|---|
| ١٠ | ٩ | ١٢ |

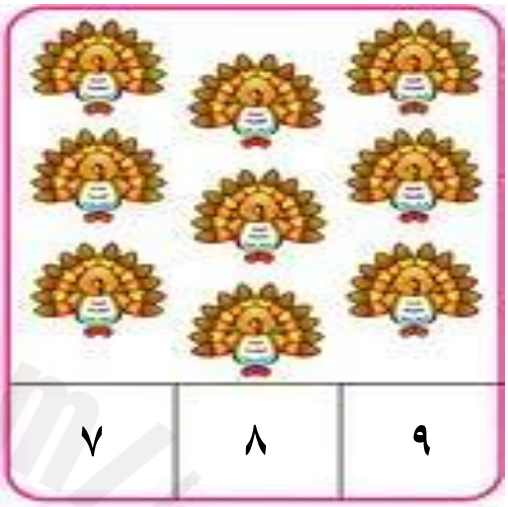

| | | |
|---|---|---|
| ٧ | ٨ | ٩ |

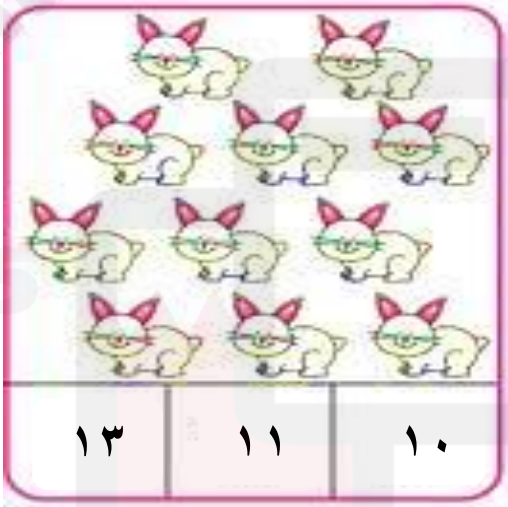

| | | |
|---|---|---|
| ١٣ | ١١ | ١٠ |

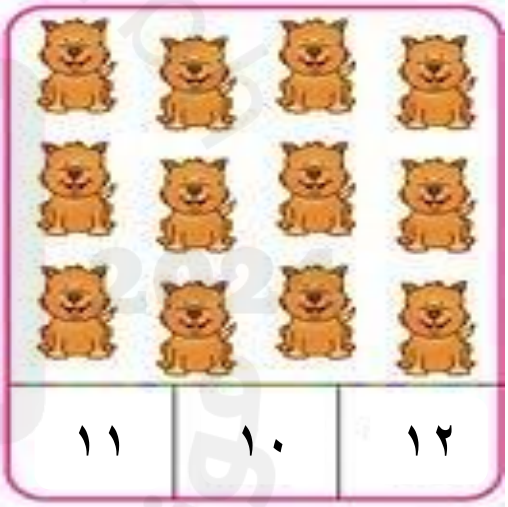

| | | |
|---|---|---|
| ١١ | ١٠ | ١٢ |

© Sue's Study Room 2015

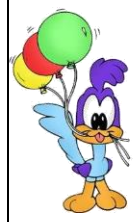

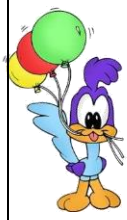

| | | | | | | | | | |
|---|---|---|---|---|---|---|---|---|---|
| | | | | ١٠ | | | | | ٩ |
| | | | | | | | | | |

| | | | | | | | | | |
|---|---|---|---|---|---|---|---|---|---|
| | | | | ١٢ | | | | | ١١ |
| | | | | | | | | | |

# الدرس الأول: ١١-١٢

## ارسم نقط حسب العدد المطلوب:

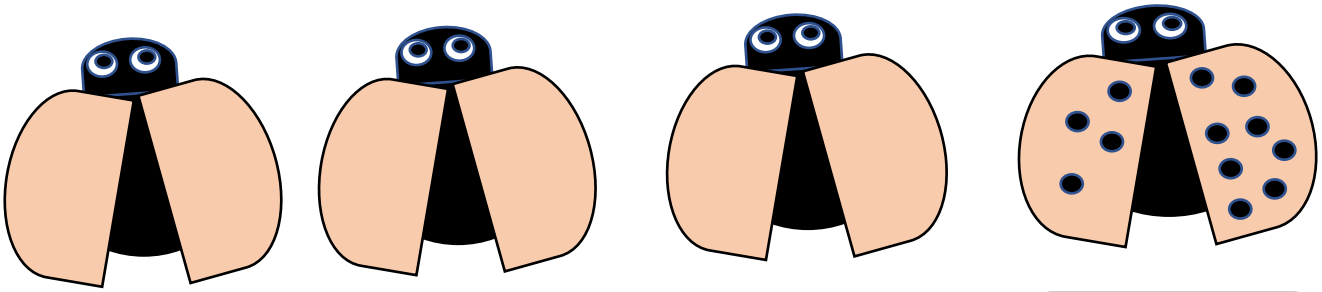

١٢ | ١١ | ١٠ | ٨

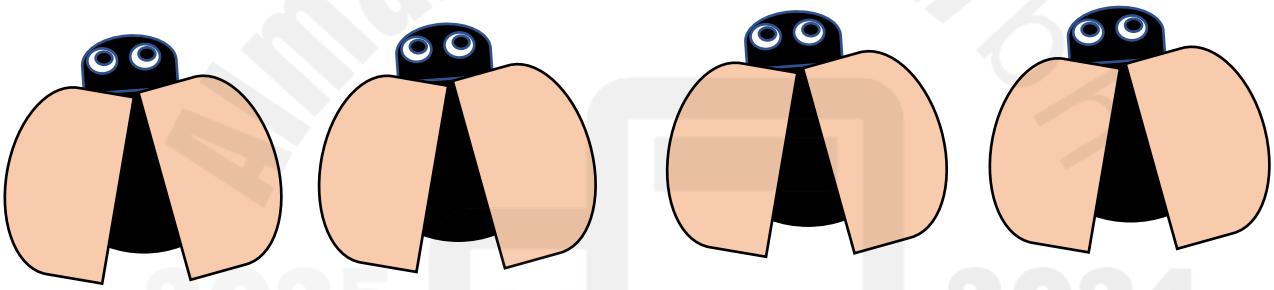

٦ | ٥ | ٩ | ٧

## أكمل الاعداد الناقص فيما يأتي: -

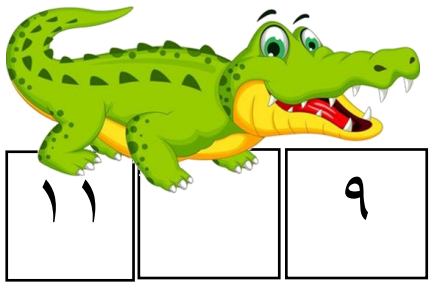

٩ | | ١١

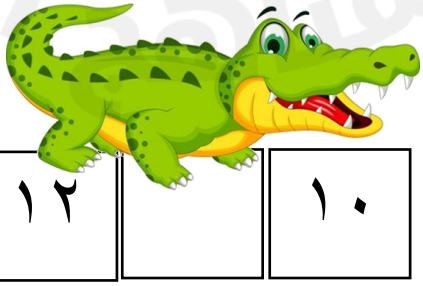

١٠ | | ١٢

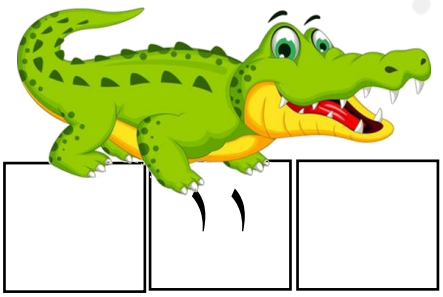

| ١١ |
|---|

# الدرس الأول: ١١-١٢

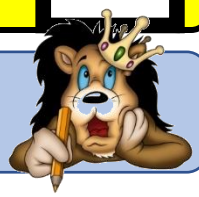

## أكمل الاعداد التالية: -

| | | |
|---|---|---|
| | ٢ | |
| | ٨ | |
| ١٠ | | |
| ٤ | | |
| ١ | | |

| | | |
|---|---|---|
| | ٥ | |
| | ١١ | |
| ٥ | | |
| ٣ | | |
| ٦ | | |

Almahah.com 2024 2025

## الدرس الأول: ١١-١٢

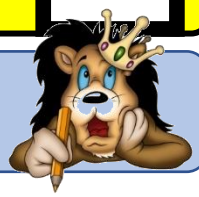

**اكتب الاعداد الناقصة فيما يأتي: -**

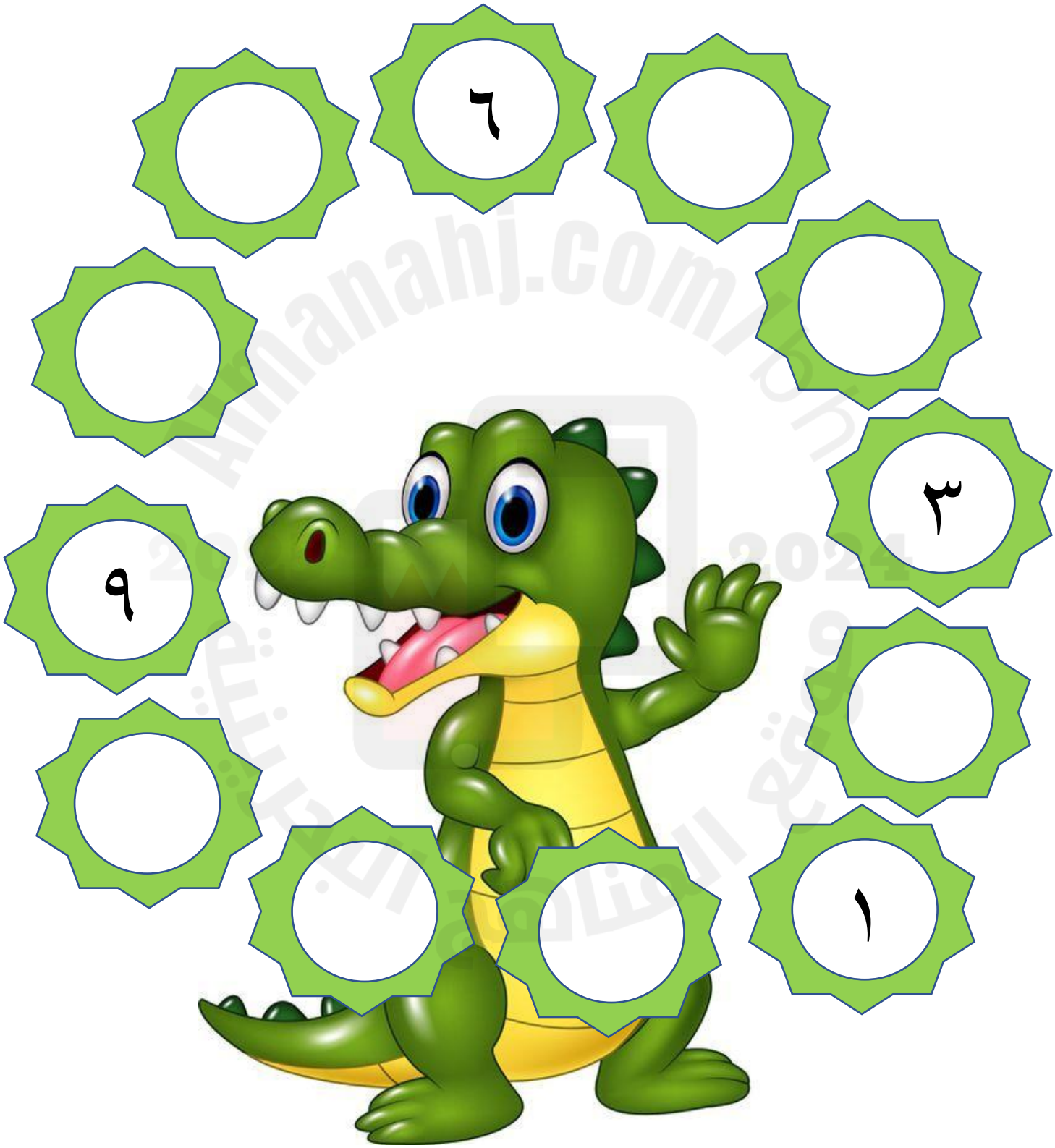


almanahj.com/bh

# الدرس الثاني: ١٣- ١٤- ١٥

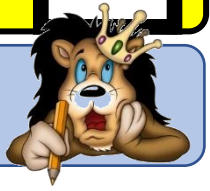

يتعرف على العدد ١٣- ١٤- ١٥ ثم يكرر العدد في الجدول التالي: -

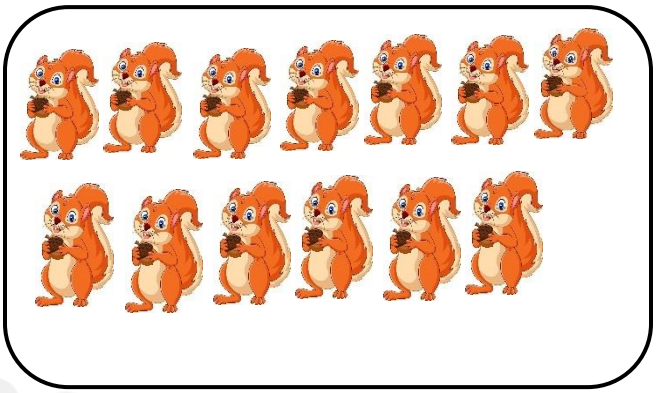

ثلاثة عشر - ١٣

| | | | |
|---|---|---|---|
| | | | ١٣ |
| | | | |
| | | | |
| | | | |

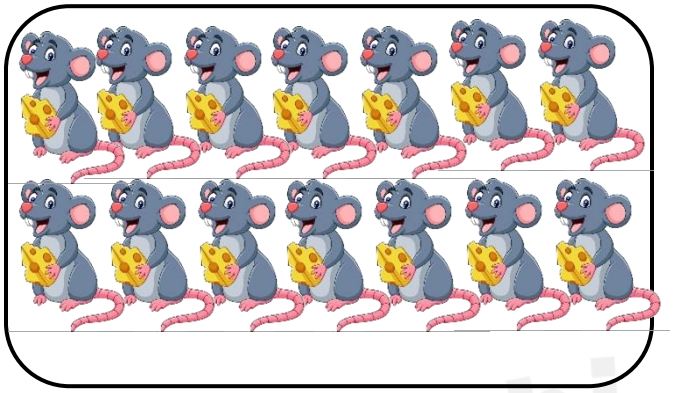

أربعة عشر - ١٤

| | | | |
|---|---|---|---|
| | | | ١٤ |
| | | | |
| | | | |
| | | | |

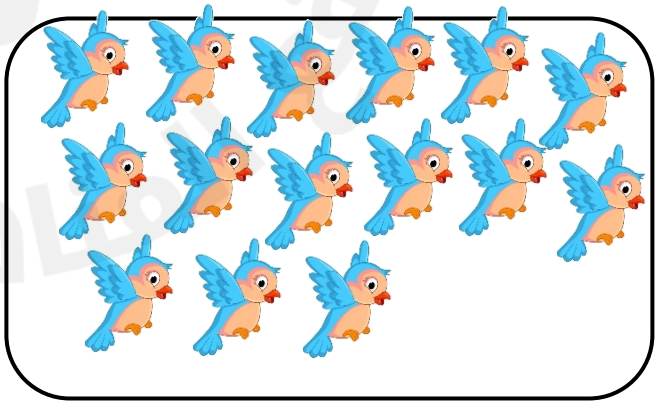

خمسة عشر - ١٥

| | | | |
|---|---|---|---|
| | | | ١٥ |
| | | | |
| | | | |
| | | | |

# الدرس الثاني: ١٣- ١٤- ١٥

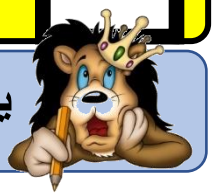

يعد الأشياء، ويقول العدد ثم يكتبه في المستطيل ثلاث مرات.

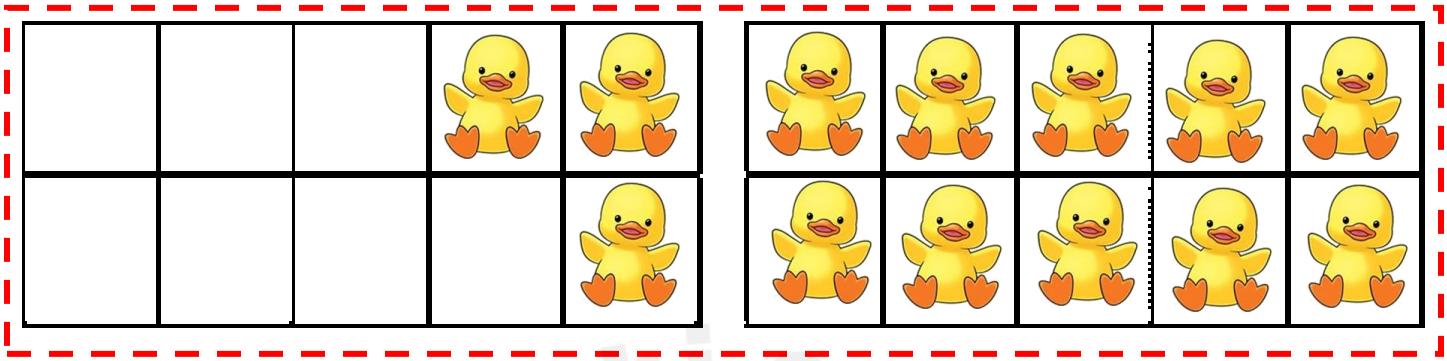

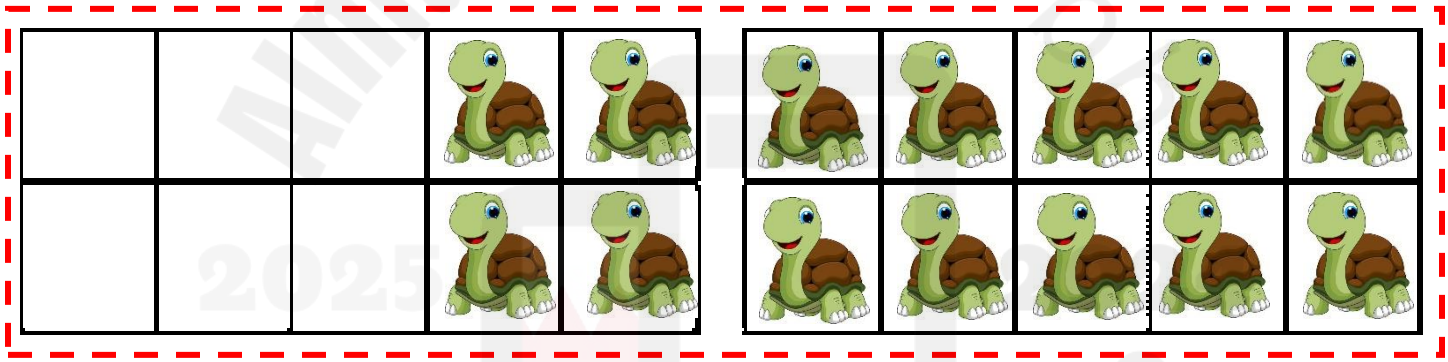

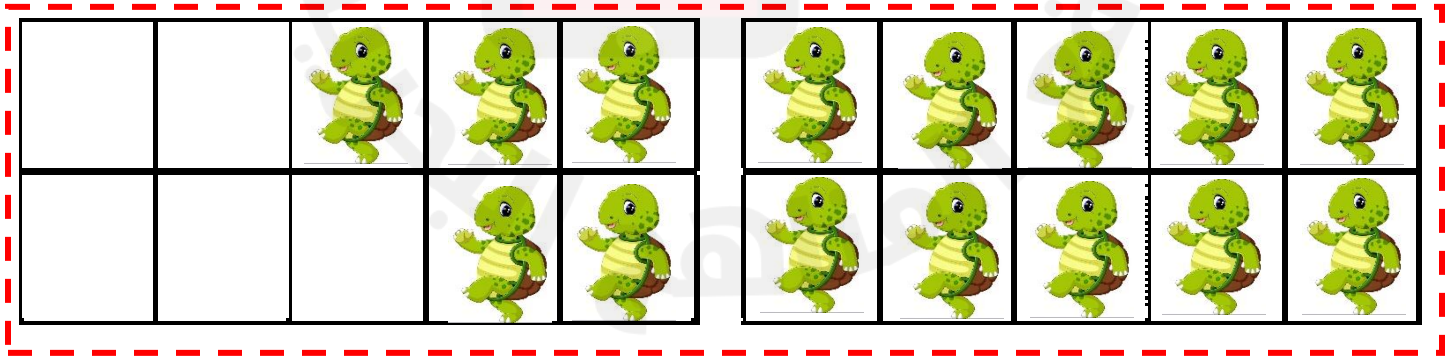

Almanahj.com/ae

# الدرس الثاني: ١٣- ١٤-١٥

يضع دائرة على الجواب الصحيح من العداد ثم يكرر العدد أسفل.

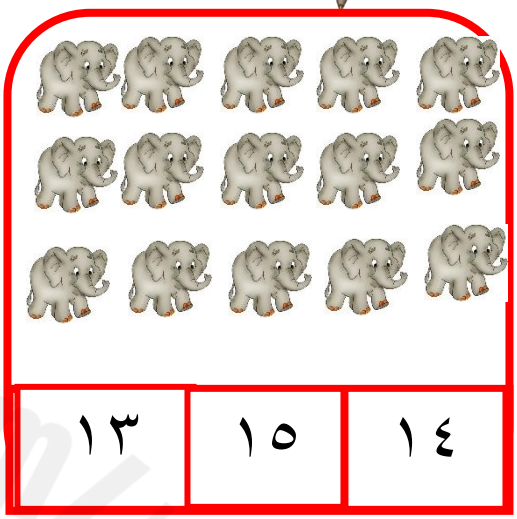

| | | |
|---|---|---|
| ١٤ | ١٥ | ١٣ |

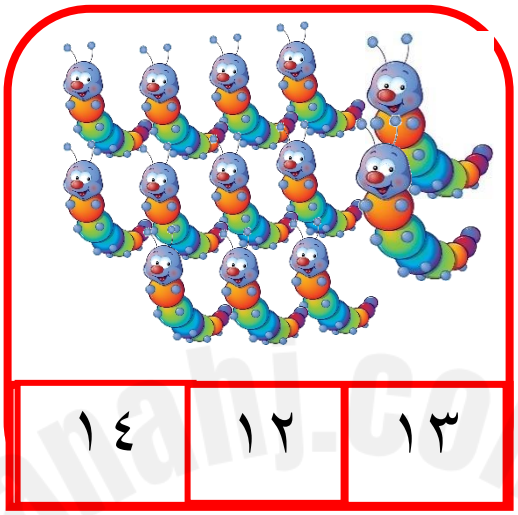

| | | |
|---|---|---|
| ١٤ | ١٢ | ١٣ |

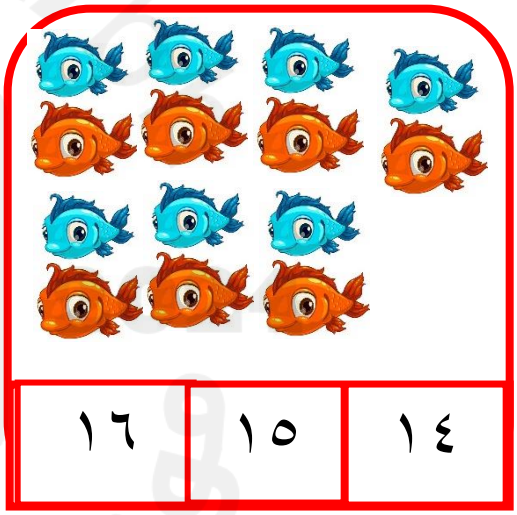

| | | |
|---|---|---|
| ١٤ | ١٥ | ١٦ |

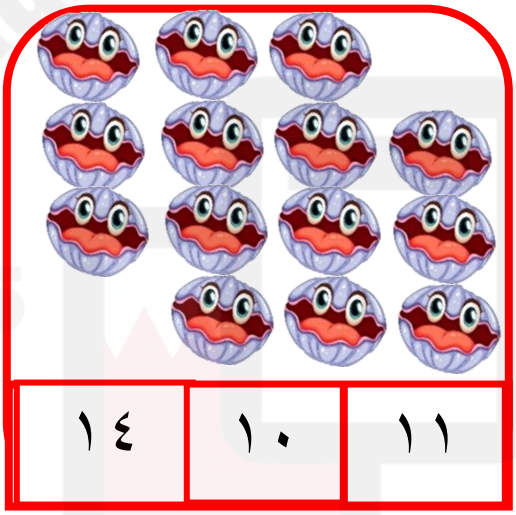

| | | |
|---|---|---|
| ١١ | ١٠ | ١٤ |

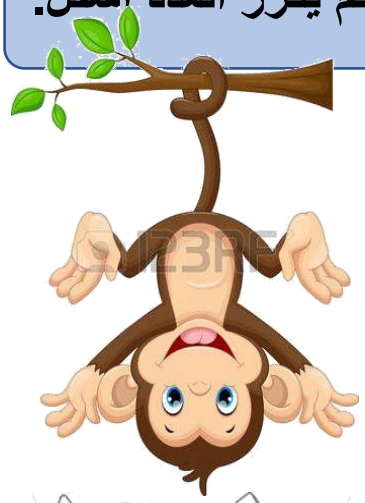

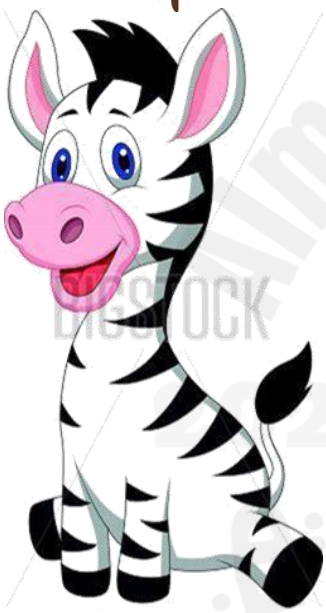

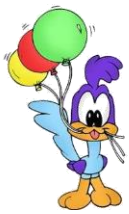

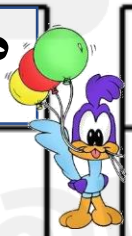

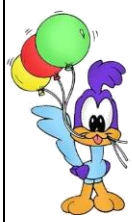

| | | | | | | | | | |
|---|---|---|---|---|---|---|---|---|---|
| | | | | ١٥ | | | | | ١٣ |
| | | | | | | | | | |

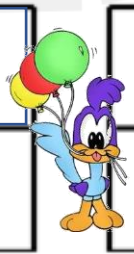

| | | | | | | | | | |
|---|---|---|---|---|---|---|---|---|---|
| | | | | ١٥ | | | | | ١٤ |
| | | | | | | | | | |

# الدرس الثاني: ١٣- ١٤-١٥

## ارسم نقط حسب العدد المطلوب:

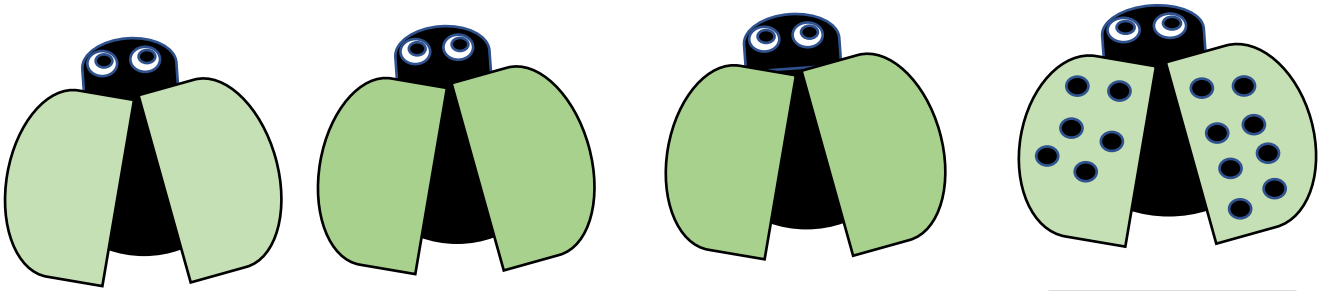

١٤ | ١٣ | ١١ | ١٥

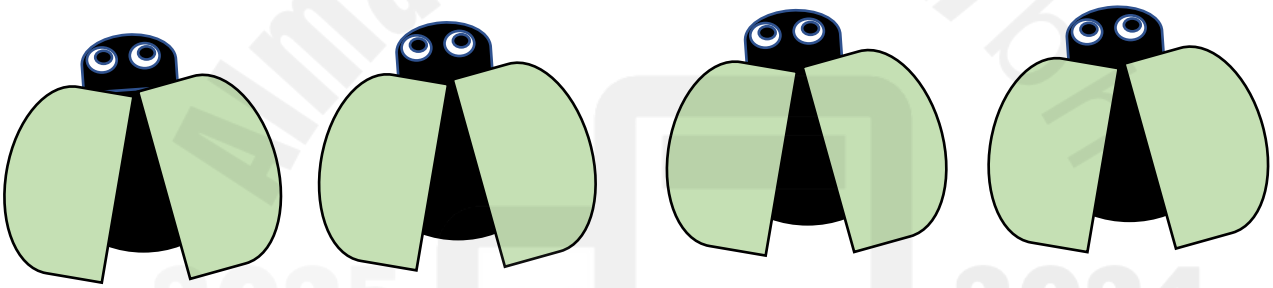

١٢ | ١٥ | ١٣ | ١٤

## أكمل الاعداد الناقص فيما يأتي: -

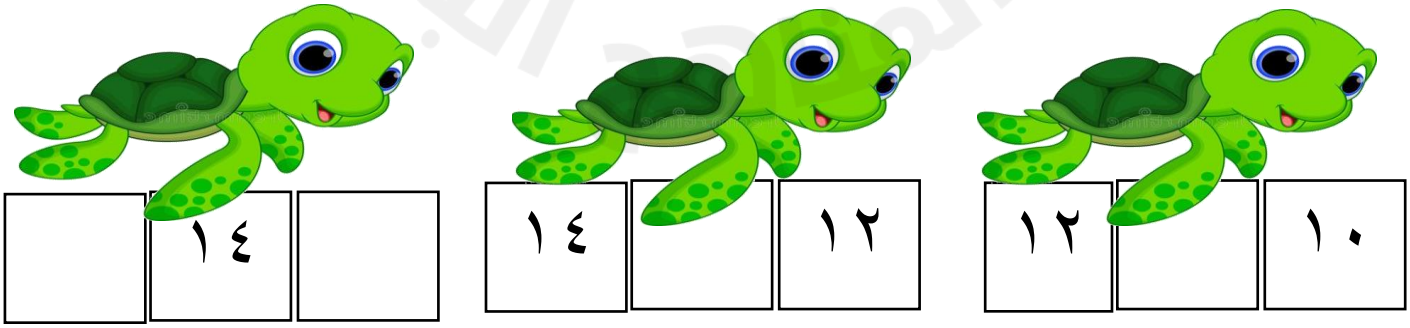

١٠ | | ١٢

١٢ | | ١٤

| | ١٤ | |
|---|---|---|

## الدرس الثاني: ١٣-١٤- ١٥

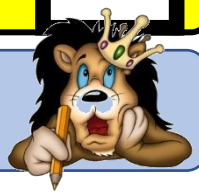

### أكمل الاعداد التالية: -

| | | |
|---|---|---|
| | ٣ | |
| | ٦ | |
| | ٩ | |
| | ١٢ | |
| ١١ | | |
| ٤ | | |
| ١٢ | | |
| ١٣ | | |
| ١ | | |
| ٧ | | |

Almanahj.com/ae 2024 2025

٦

## الدرس الثاني: ١٣-١٤- ١٥

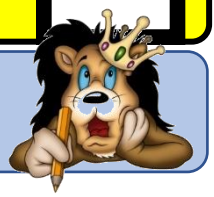

### اكتب الاعداد الناقصة فيما يأتي: -

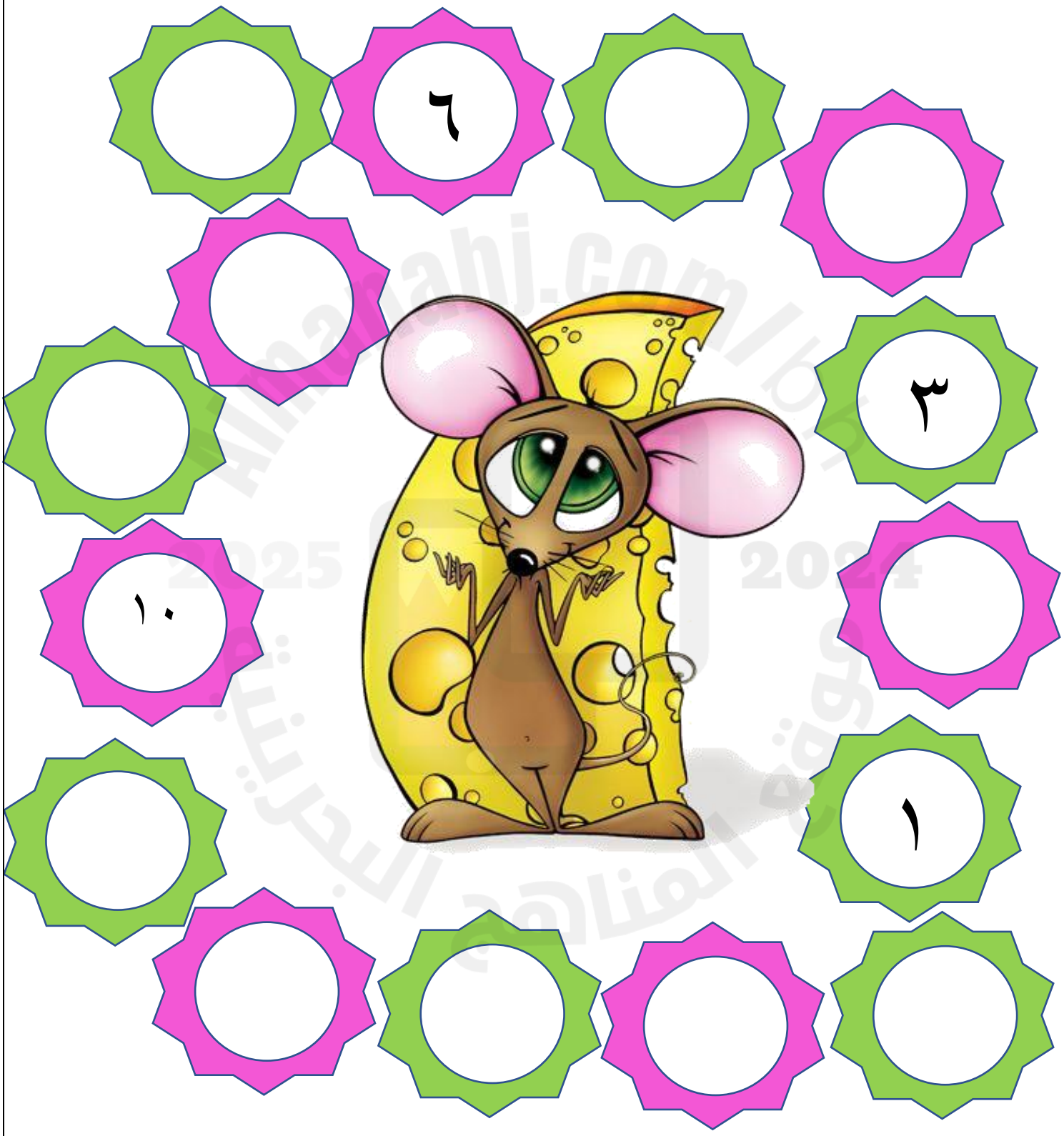

# الدرس الثالث: ١٦- ١٧.

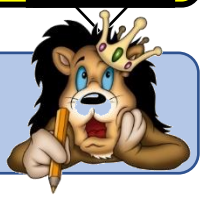

يتعرف على العدد ١٦ – ١٧ ثم يكرر العدد في الجدول التالي: -

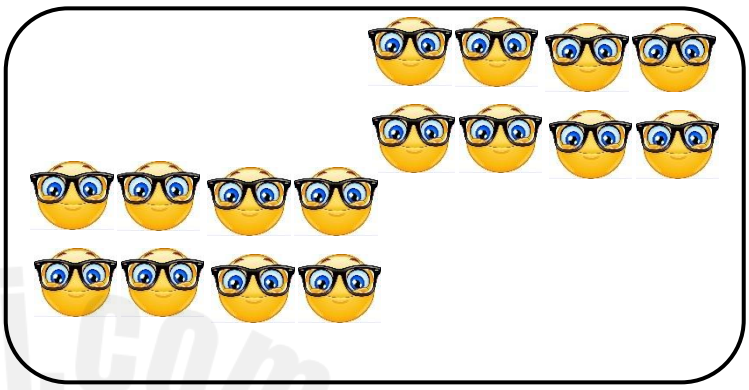

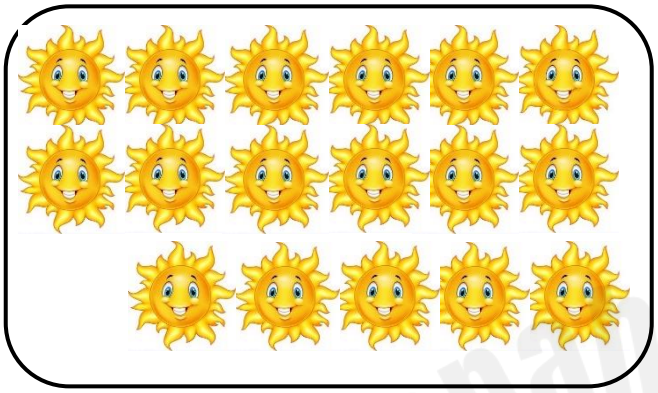

ستة عشر - ١٦

سبعة عشر - ١٧

| | | | |
|---|---|---|---|
| ١٦ | | | |
| | | | |
| | | | |
| | | | |

| | | | |
|---|---|---|---|
| ١٧ | | | |
| | | | |
| | | | |
| | | | |

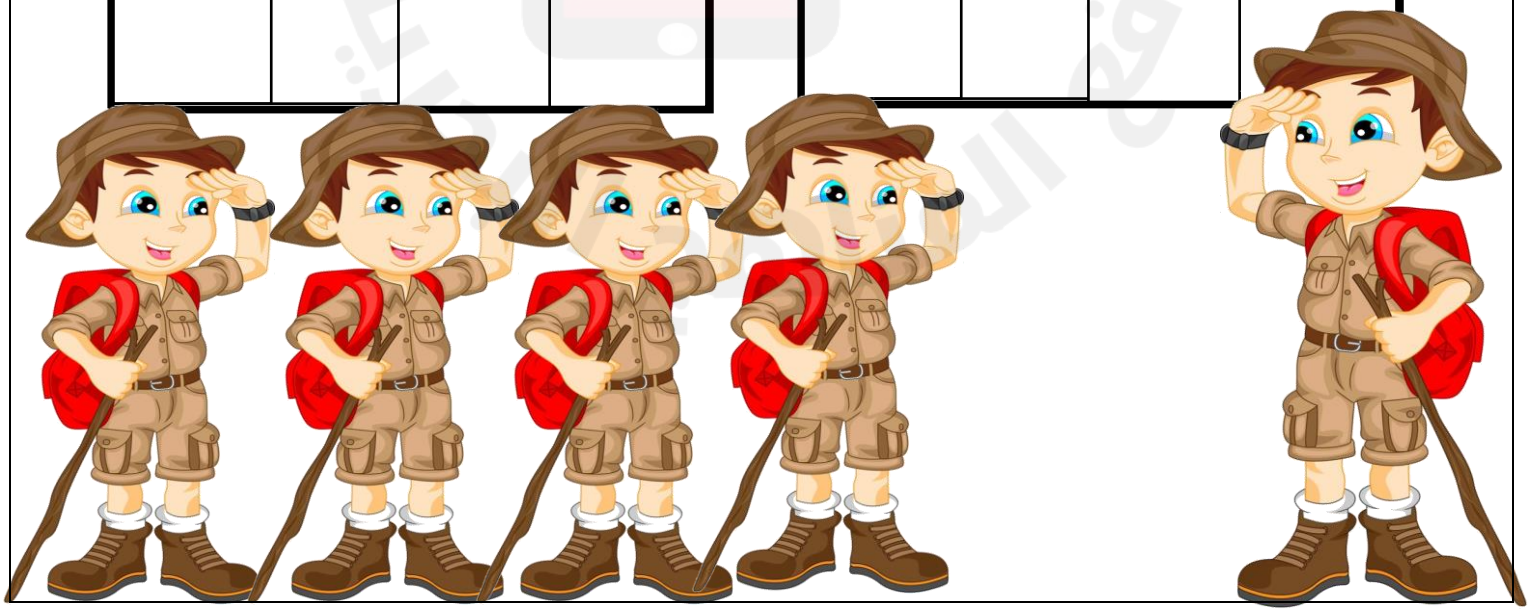

# الدرس الثالث: ١٦-١٧

يعد الأشياء، ويقول العدد ثم يكتبه في المستطيل ثلاث مرات.

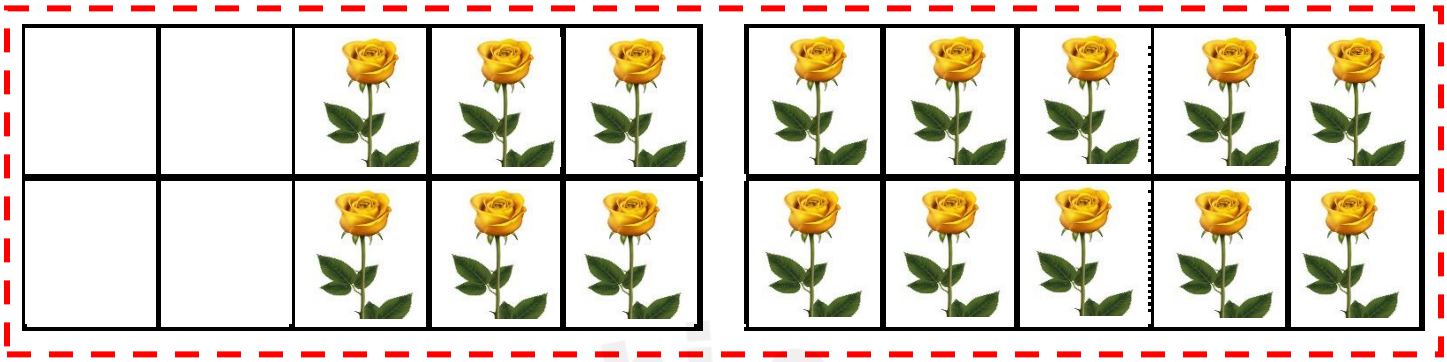

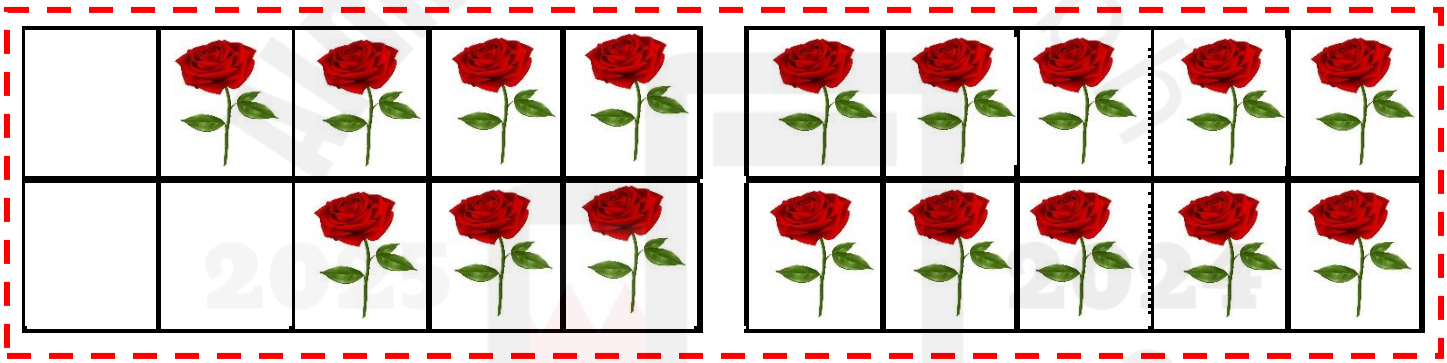

ارسم دوائر حسب المطلوب: -

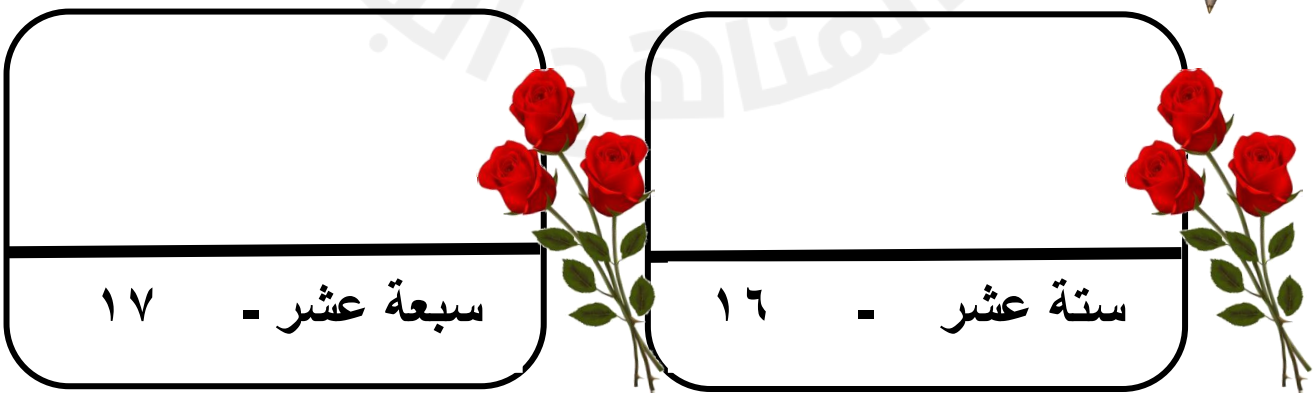

# الدرس الثالث: ١٦- ١٧

يضع دائرة على الجواب الصحيح من العداد ثم يكرر العدد أسفل.

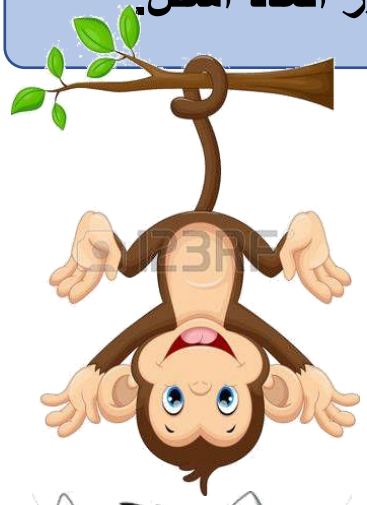

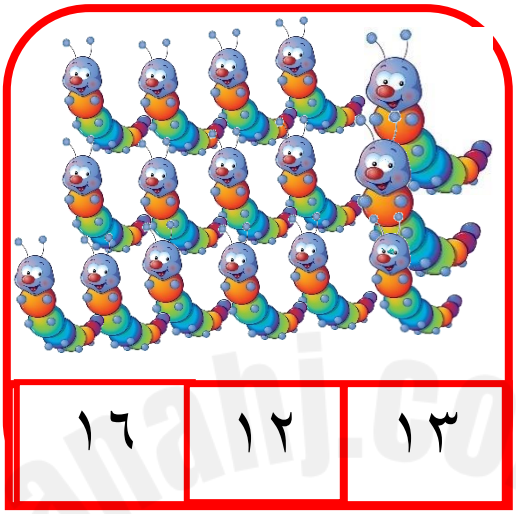

| | | |
|---|---|---|
| ١٦ | ١٢ | ١٣ |

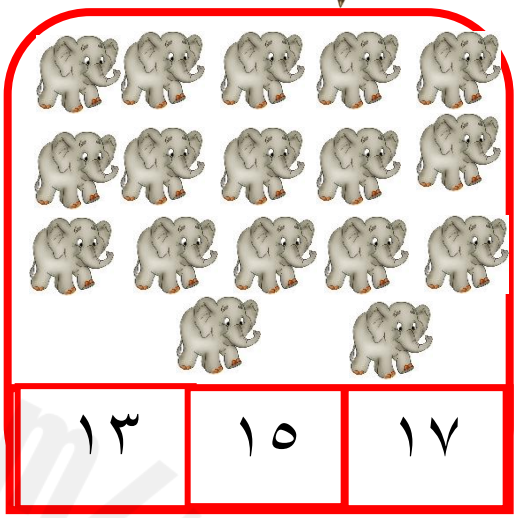

| | | |
|---|---|---|
| ١٣ | ١٥ | ١٧ |

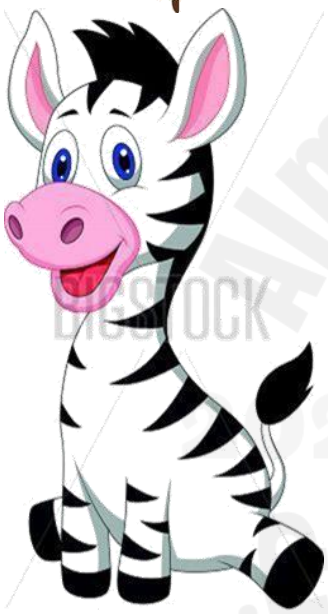

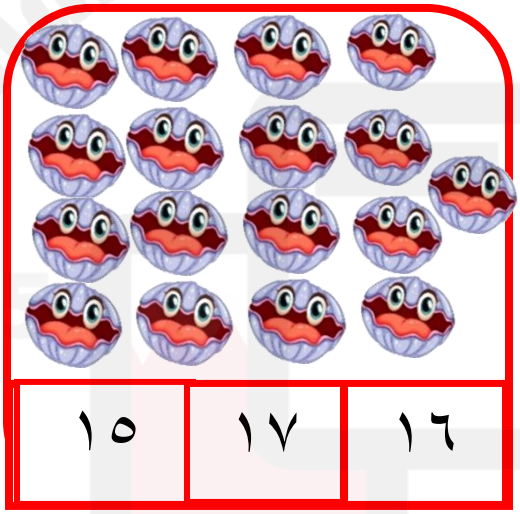

| | | |
|---|---|---|
| ١٥ | ١٧ | ١٦ |

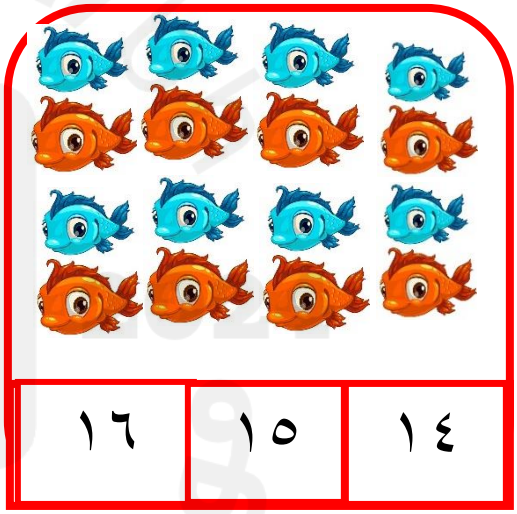

| | | |
|---|---|---|
| ١٦ | ١٥ | ١٤ |

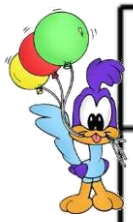

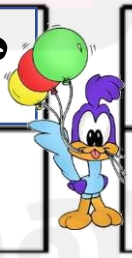

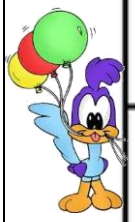

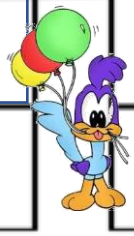

| | | | | | | | | | |
|---|---|---|---|---|---|---|---|---|---|
| | | | | ١٥ | | | | | ١٤ |
| | | | | | | | | | |

| | | | | | | | | | |
|---|---|---|---|---|---|---|---|---|---|
| | | | | ١٧ | | | | | ١٦ |
| | | | | | | | | | |

# الدرس الثالث: ١٦- ١٧

## ارسم نقط حسب العدد المطلوب:

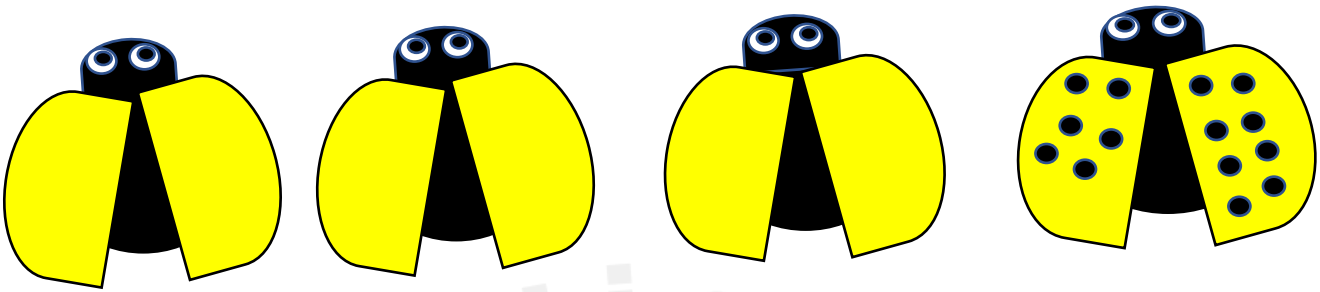

١٤ | ١٦ | ١٣ | ١٥

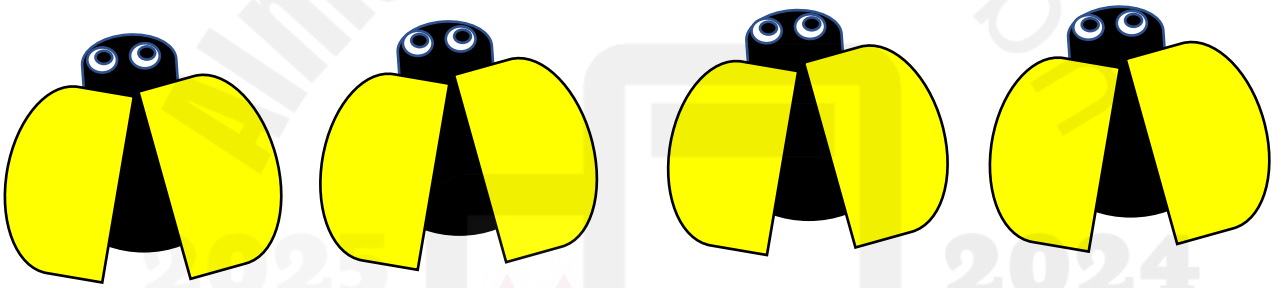

١٧ | ١٦ | ١٧ | ١٠

## أكمل الاعداد الناقص فيما يأتي: -

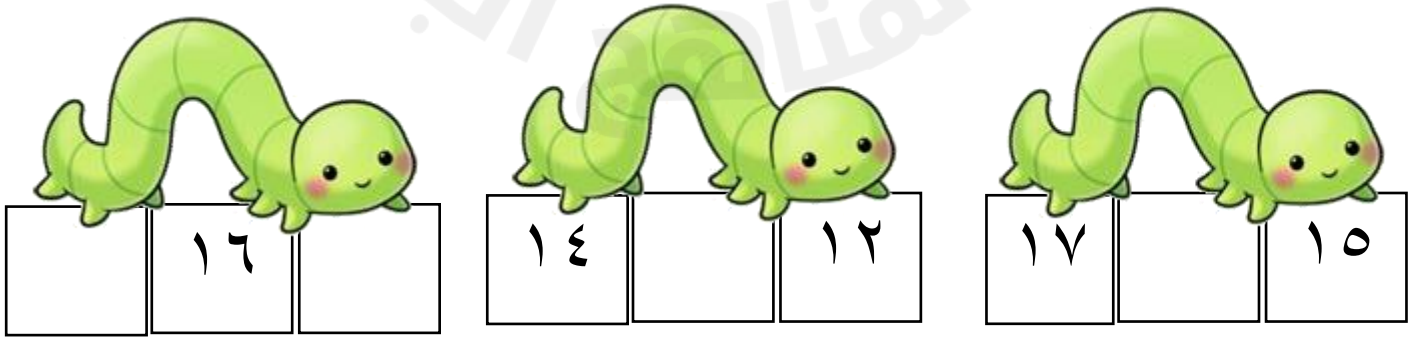

# الدرس الثاني: ١٦-١٧

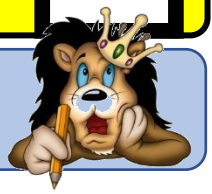

## أكمل الاعداد التالية: -

| | | |
|---|---|---|
| | ٥ | |
| | ٨ | |
| | ١٠ | |
| | ١٣ | |
| ١١ | | |
| ٤ | | |
| ١٥ | | |
| ١٤ | | |
| ٦ | | |
| ٠ | | |

Almanahj.com/sa
2024 2025

# الدرس الثالث: ١١-١٢

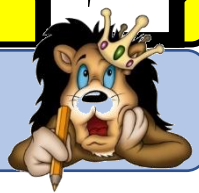

## اكتب الاعداد الناقصة فيما يأتي: -

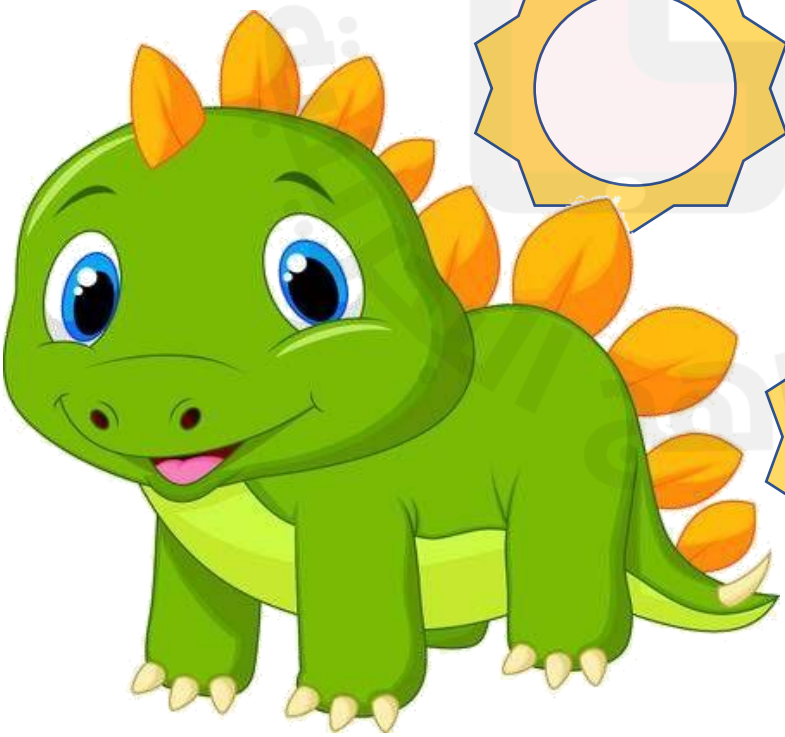

| | | | |
|---|---|---|---|
| ١ | | ٣ | |
| ٥ | | | ٨ |
| | | | ١٢ |
| | | | |
| | | | |

mnahj.com/bh
2025 2024

# الدرس الرابع: ١٨- ١٩-٢٠.

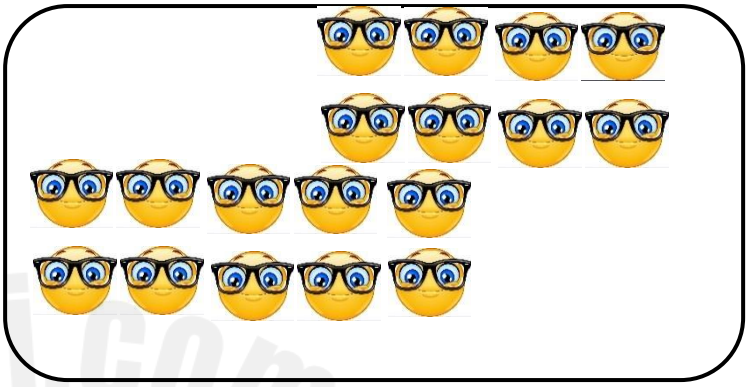

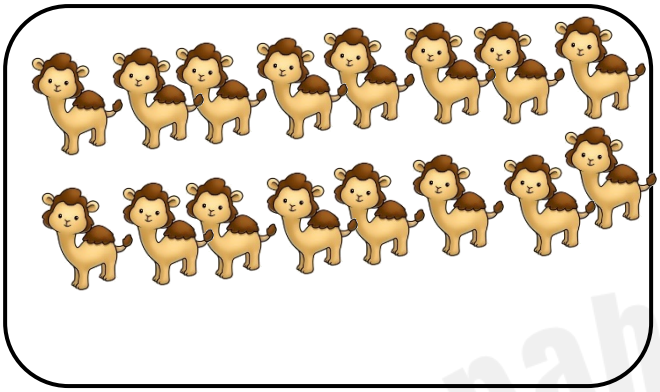

يتعرف على الاعداد ١٨ - ١٩ــ ٢٠ ثم يكرر العدد في الجدول التالي: -

ثمانية عشر - ١٨

تسعة عشر - ١٩

| | | | |
|---|---|---|---|
| | | | ١٨ |
| | | | |
| | | | |

| | | | |
|---|---|---|---|
| | | | ١٩ |
| | | | |
| | | | |

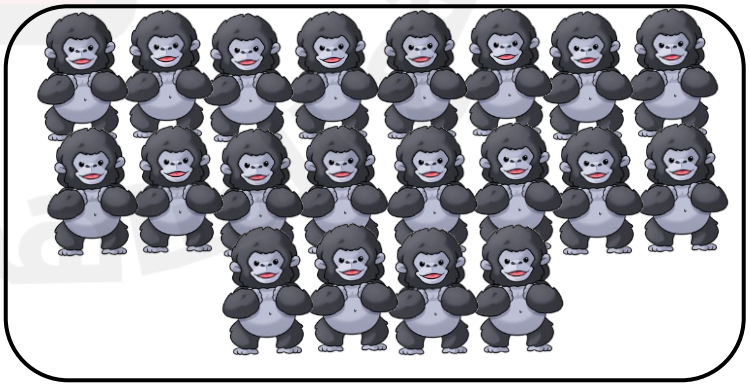

عشرون - ٢٠

| | | | |
|---|---|---|---|
| | | | ٢٠ |
| | | | |
| | | | |
| | | | |

# الدرس الرابع: ١٨- ١٩-٢٠

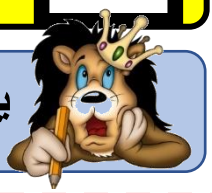

يعد الأشياء، ويقول العدد ثم يكتبه في المستطيل ثلاث مرات.

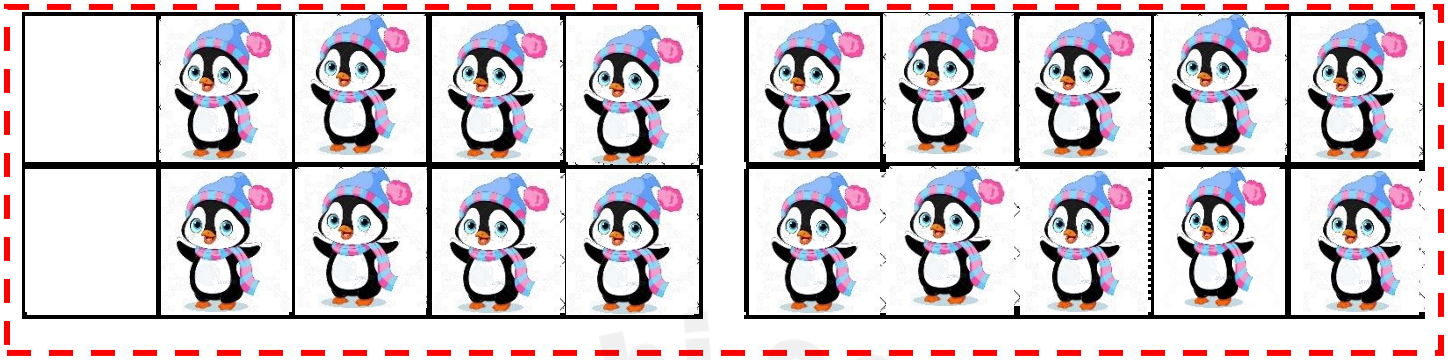

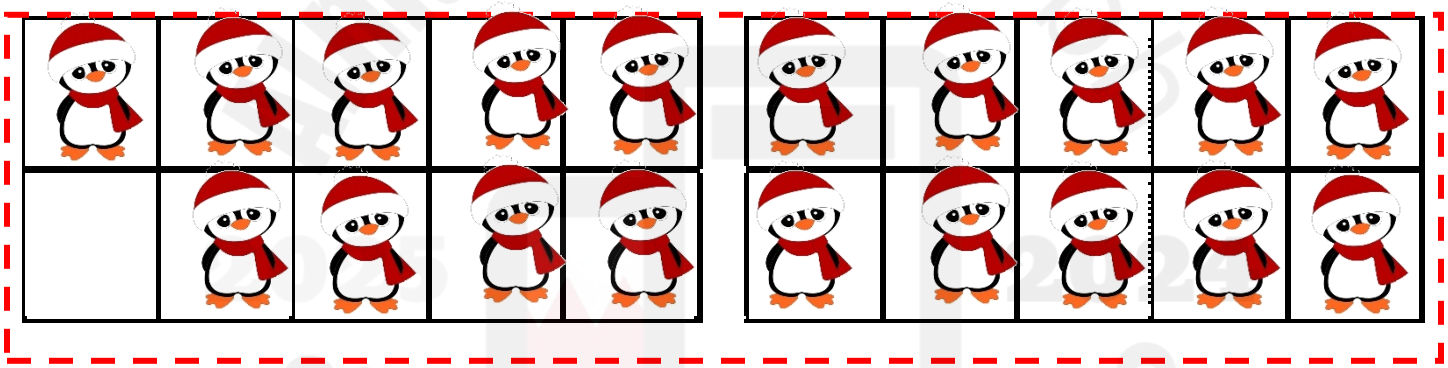

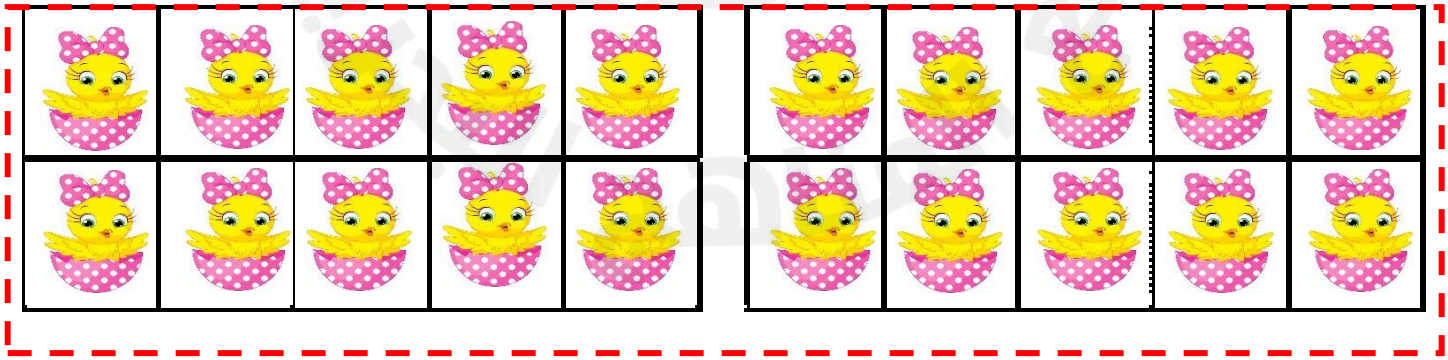

# الدرس الرابع: ١٨- ١٩-٢٠

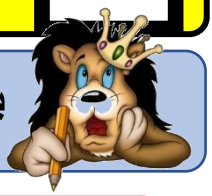

يضع دائرة على الجواب الصحيح من العداد ثم يكرر العدد أسفل.

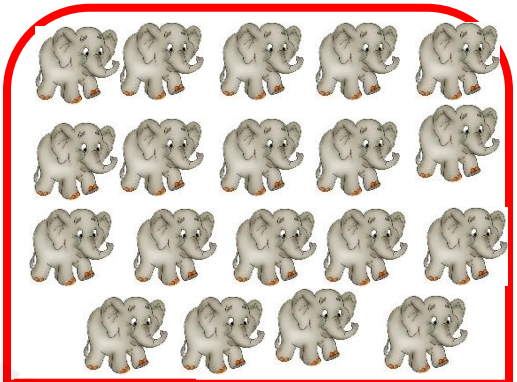

| | | |
|---|---|---|
| ١٨ | ١٥ | ١٩ |

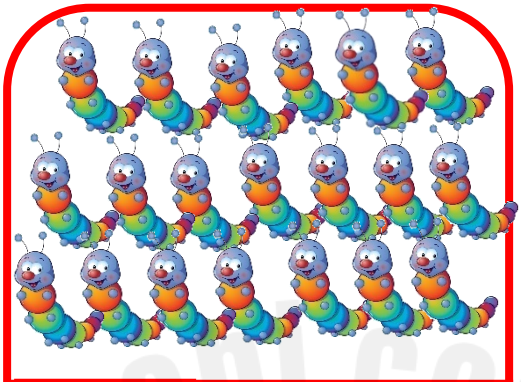

| | | |
|---|---|---|
| ١٩ | ٢٠ | ١٦ |

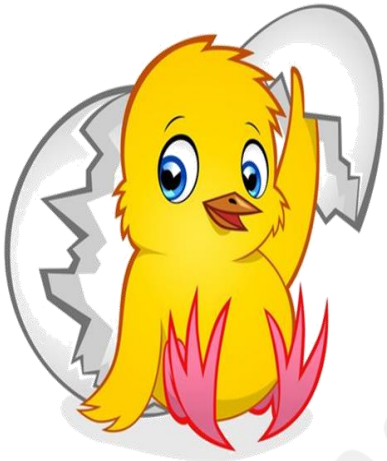

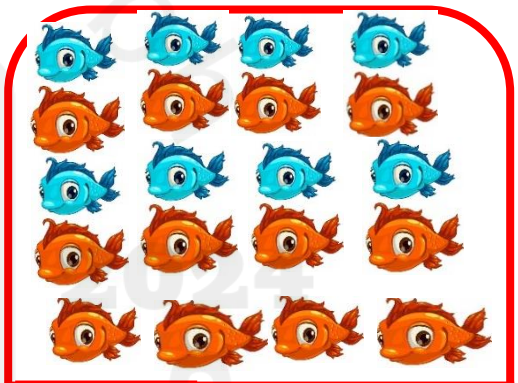

| | | |
|---|---|---|
| ١٤ | ٢٠ | ١٦ |

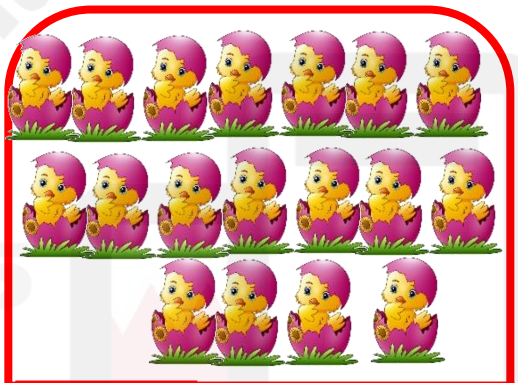

| | | |
|---|---|---|
| ١٧ | ١٨ | ١٩ |

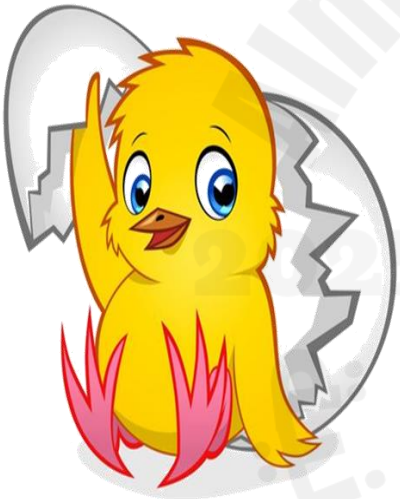

| | | | | | | | | | |
|---|---|---|---|---|---|---|---|---|---|
| ١٧ | | | | | | | | ١٨ | |
| | | | | | | | | | |

| | | | | | | | | | |
|---|---|---|---|---|---|---|---|---|---|
| ١٩ | | | | | | | | ٢٠ | |
| | | | | | | | | | |

## الدرس الثاني: ١٣- ١٤-١٥

### ارسم نقط حسب العدد المطلوب:

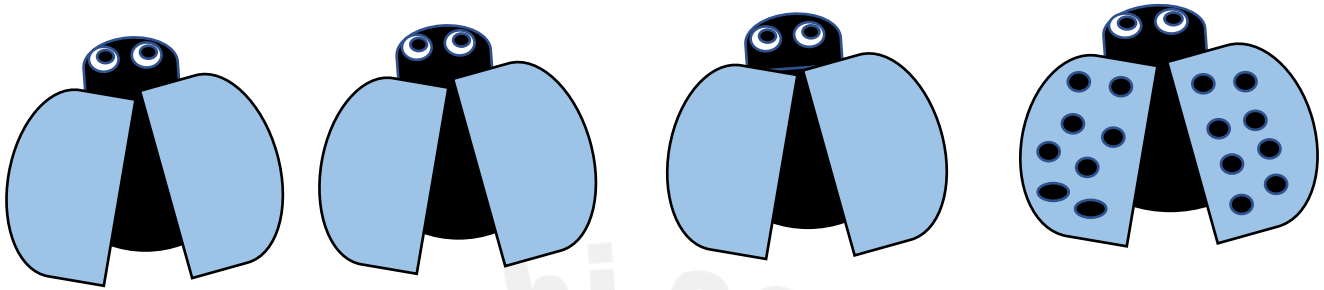

١٦ ١٧ ١٩ ٢٠

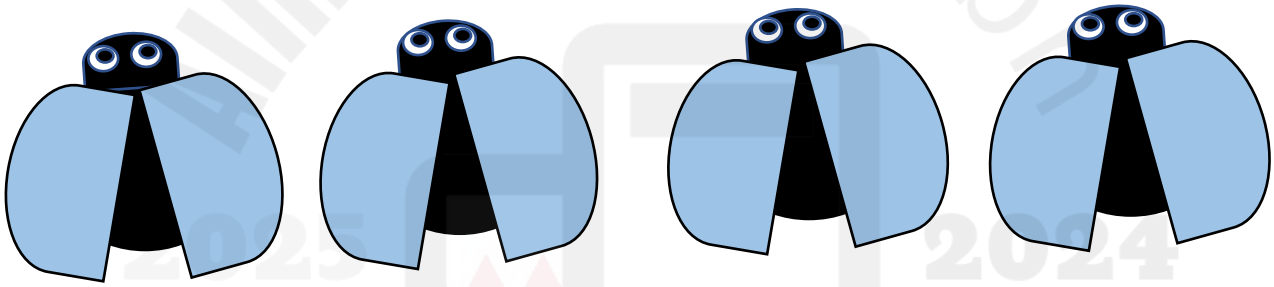

١٨ ١٦ ١٥ ١٤

### أكمل الاعداد الناقص فيما يأتي: -

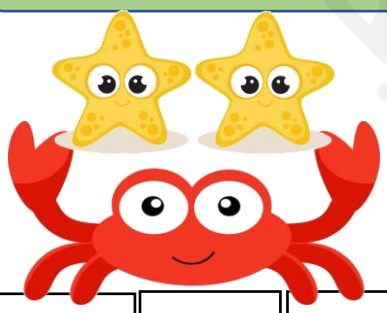

١٨ ٢٠

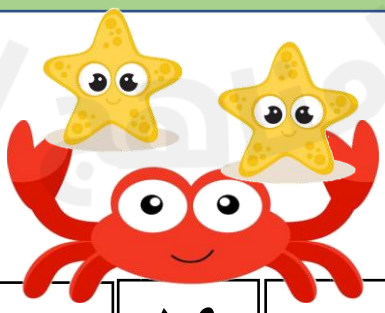

١٩

almanahj.com/bh

# الدرس الرابع: ١٨-١٩- ٢٠

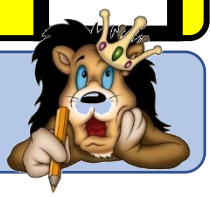

## أكمل الاعداد التالية: -

| | | |
|---|---|---|
| | ٥ | |
| | ١٠ | |
| ١١ | | |
| ١٨ | | |
| ٢ | | |

| | | |
|---|---|---|
| | ٧ | |
| | ١٤ | |
| ٣ | | |
| | ١٩ | |
| | ٢٠ | |

Almanahj.com/sa

# الدرس الرابع: ١٨-١٩- ٢٠

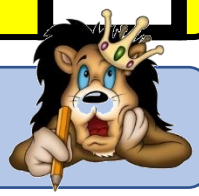

## اكتب الاعداد الناقصة فيما يأتي: -

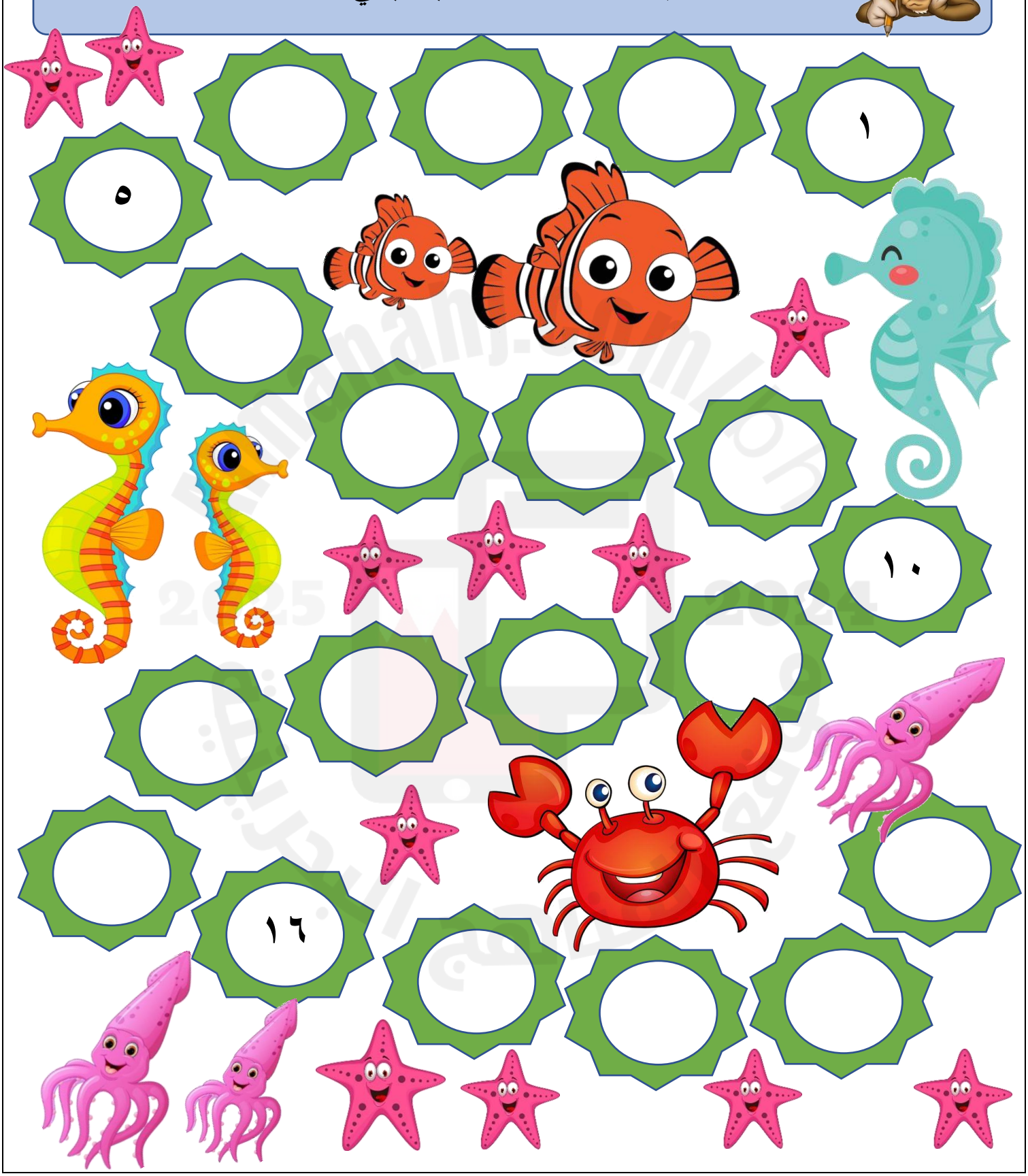

# الدرس الخامس – مقارنة الأعداد حتى ٢٠

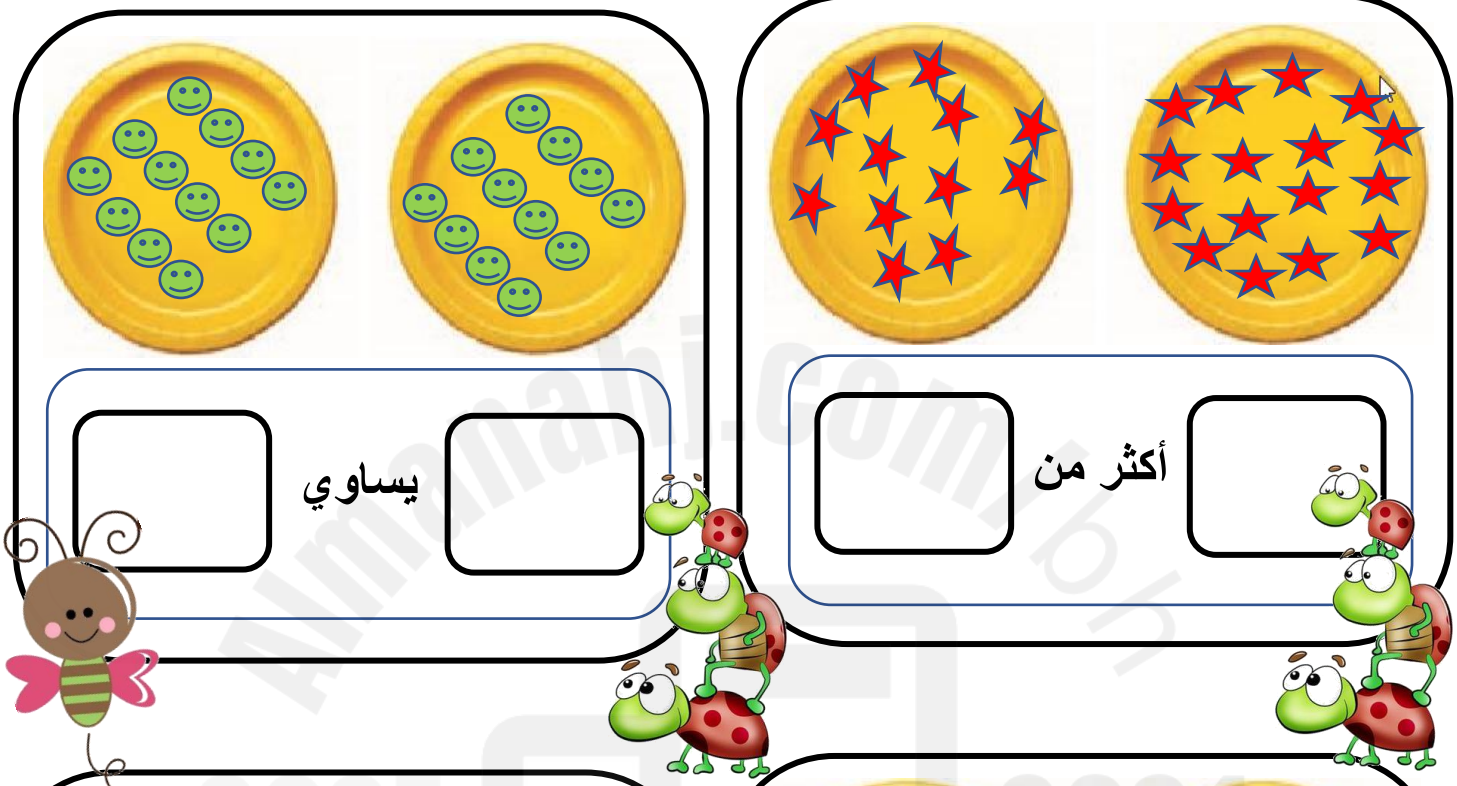

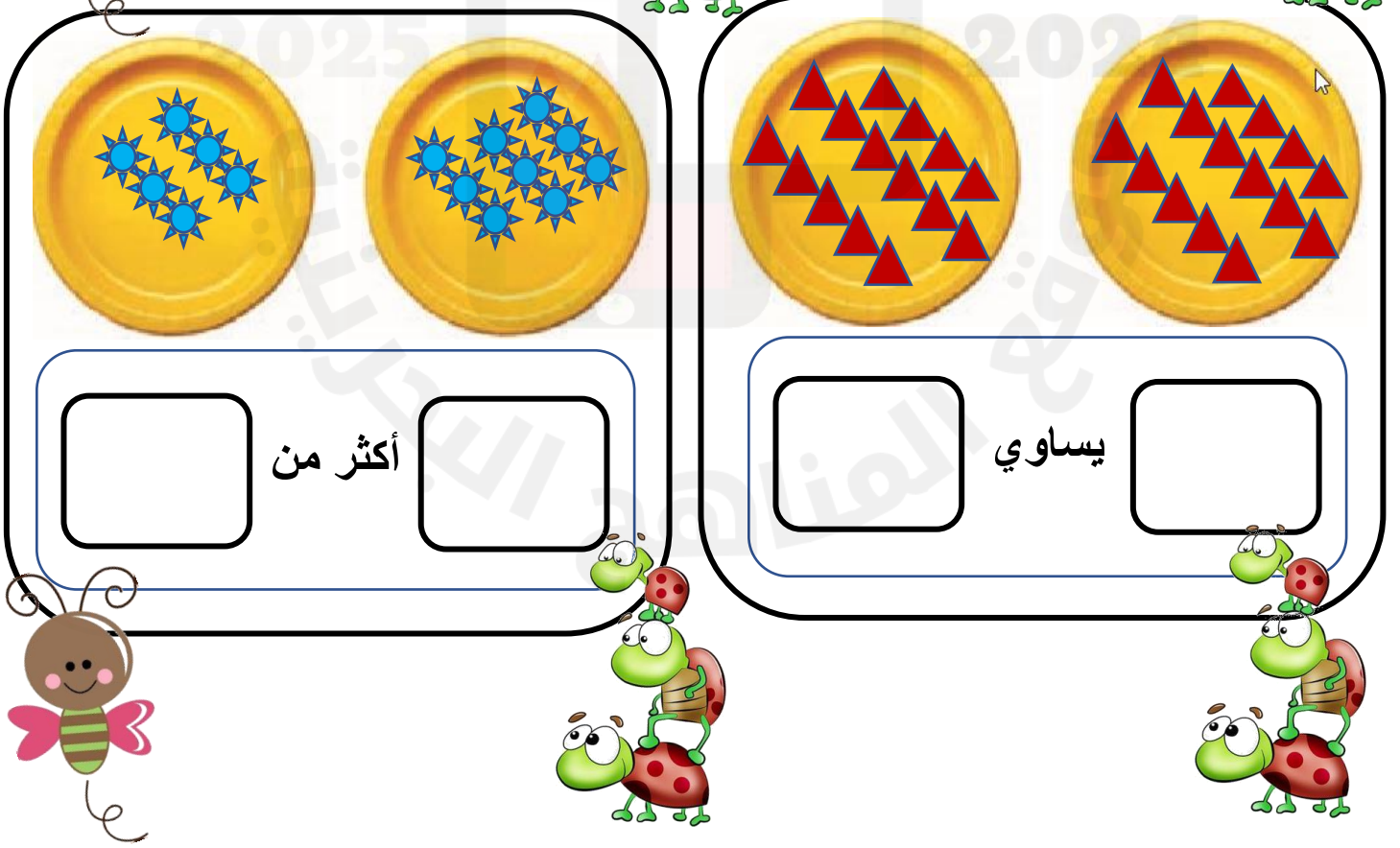

يعد الأشياء، ويكتب عددها، ثم يضع علامة ✗ على العدد الذي يمثل المجموعة الأكثر.

١٨

# الدرس الخامس – مقارنة الأعداد حتى ٢٠

يرسم الطالب دوائر في الصحن بمقدار العدد المكتوب في الأسفل، ثم يضع علامة X على العدد الأقل

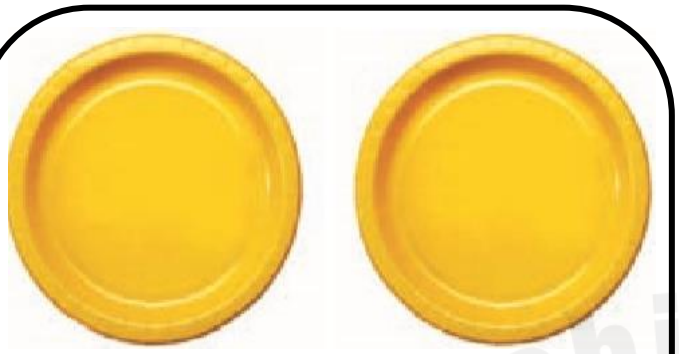

١٠ أكثر من ٥

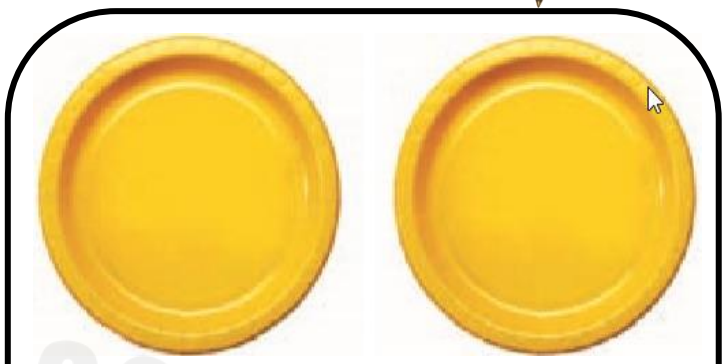

١٢ يساوي ١٢

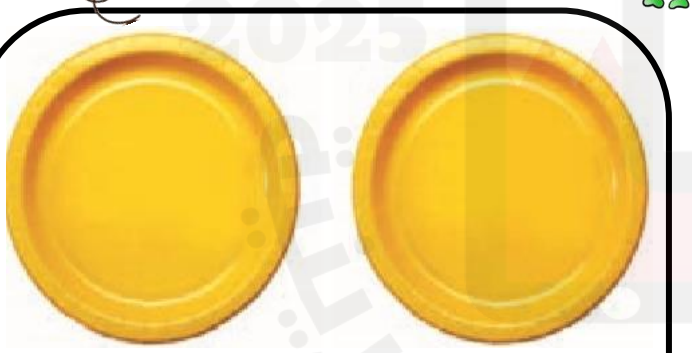

٥ يساوي ٥

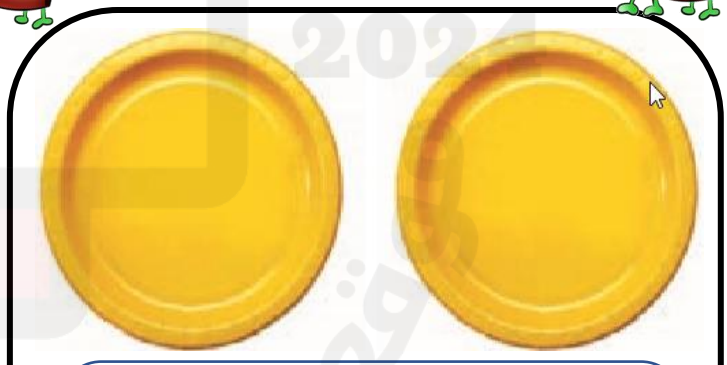

١٨ أكثر من ١١

# الدرس السادس – ترتيب الأعداد حتى ٢٠

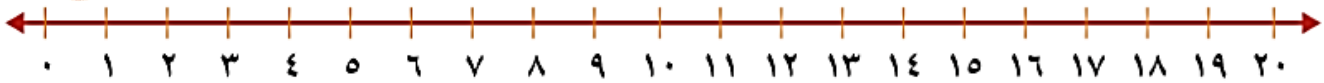

يتعرف الطالب على الخط الاعداد، ثم يملئ ما يأتي أسفل خط الاعداد.

| | | |
|---|---|---|
| ٩ | يسبق | |
| | يلي | |
| | بين | و |

| | | |
|---|---|---|
| ٥ | يسبق | |
| | يلي | |
| | بين | و |

| | | |
|---|---|---|
| ١٦ | يسبق | |
| | يلي | |
| | بين | و |

| | | |
|---|---|---|
| ١٨ | يسبق | |
| | يلي | |
| | بين | و |

| | | |
|---|---|---|
| ١٤ | يسبق | |
| | يلي | |
| | بين | و |

| | | |
|---|---|---|
| ٤ | يسبق | |
| | يلي | |
| | بين | و |

# الدرس السادس – ترتيب الأعداد حتى ٢٠

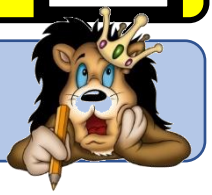

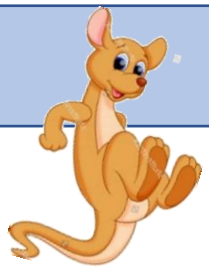

يتعرف الطالب على الخط الاعداد، ثم يكتب العدد المفقود: -

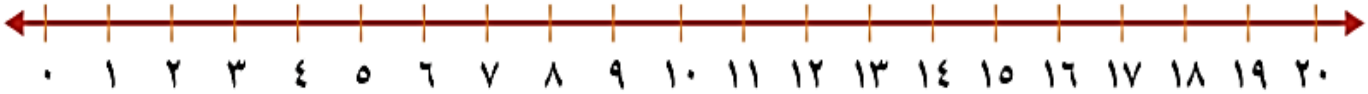


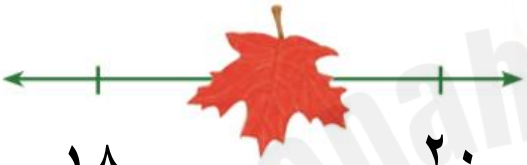


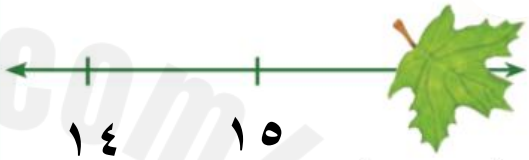


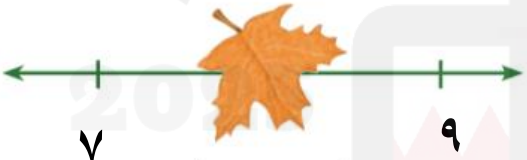


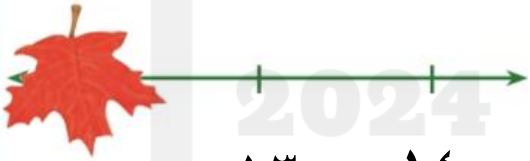


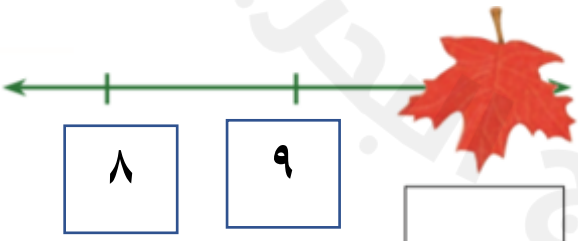


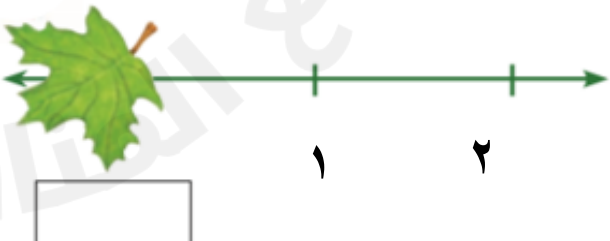


almanahj.com/bh
2024

# الدرس السادس – ترتيب الأعداد حتى ٢٠

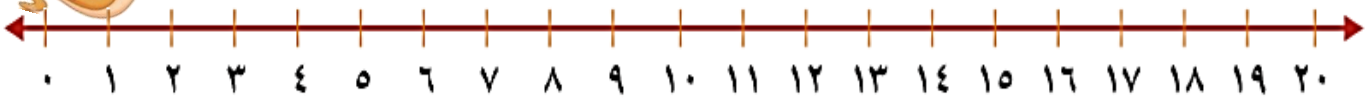

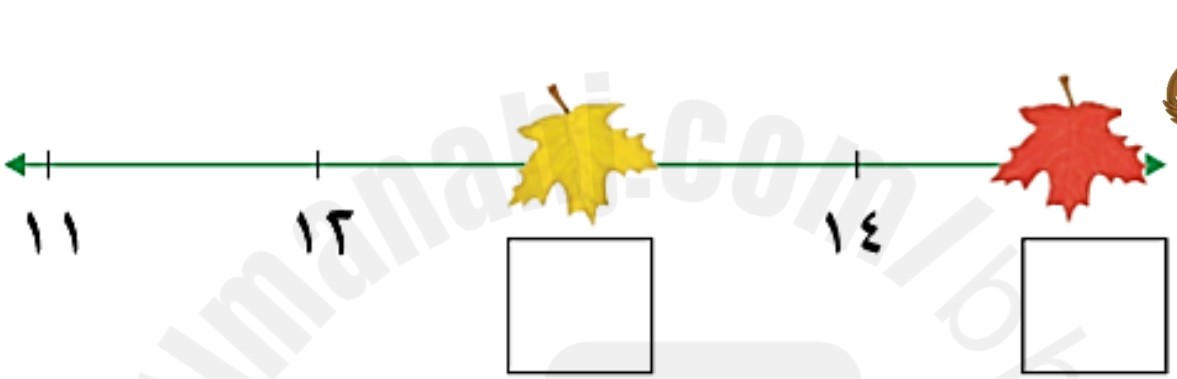

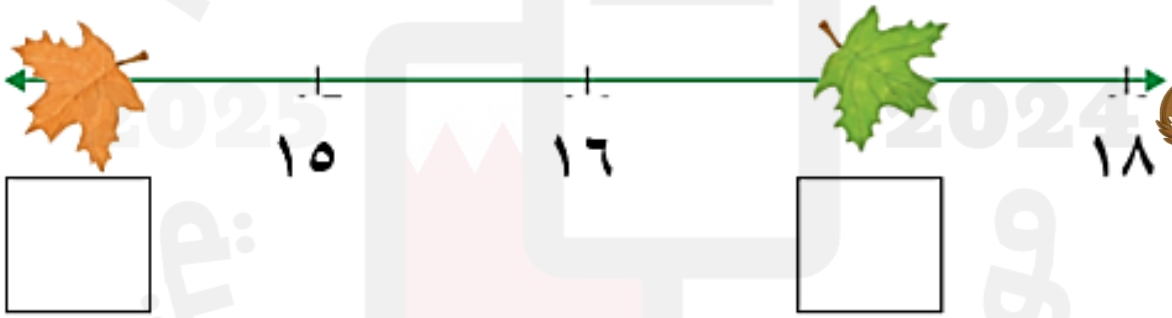

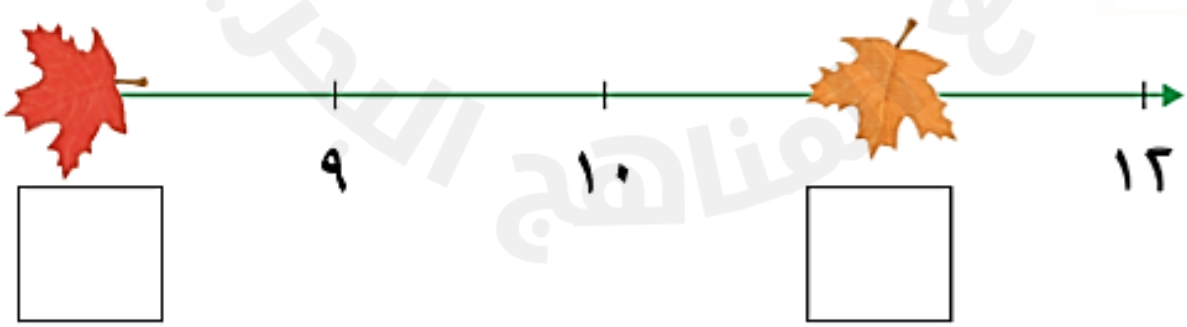

يتعرف الطالب على الخط الاعداد، ثم يكتب العدد المفقود: -

almanahj.com/ly
موقع المناهج الليبية 2024 2025

# الدرس السابع – النمط

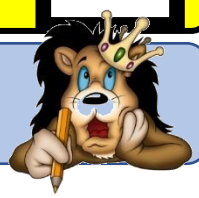

يعد الطالب الأشياء، ويكتب عددها. ويلاحظ النمط ويتحدث عنه.

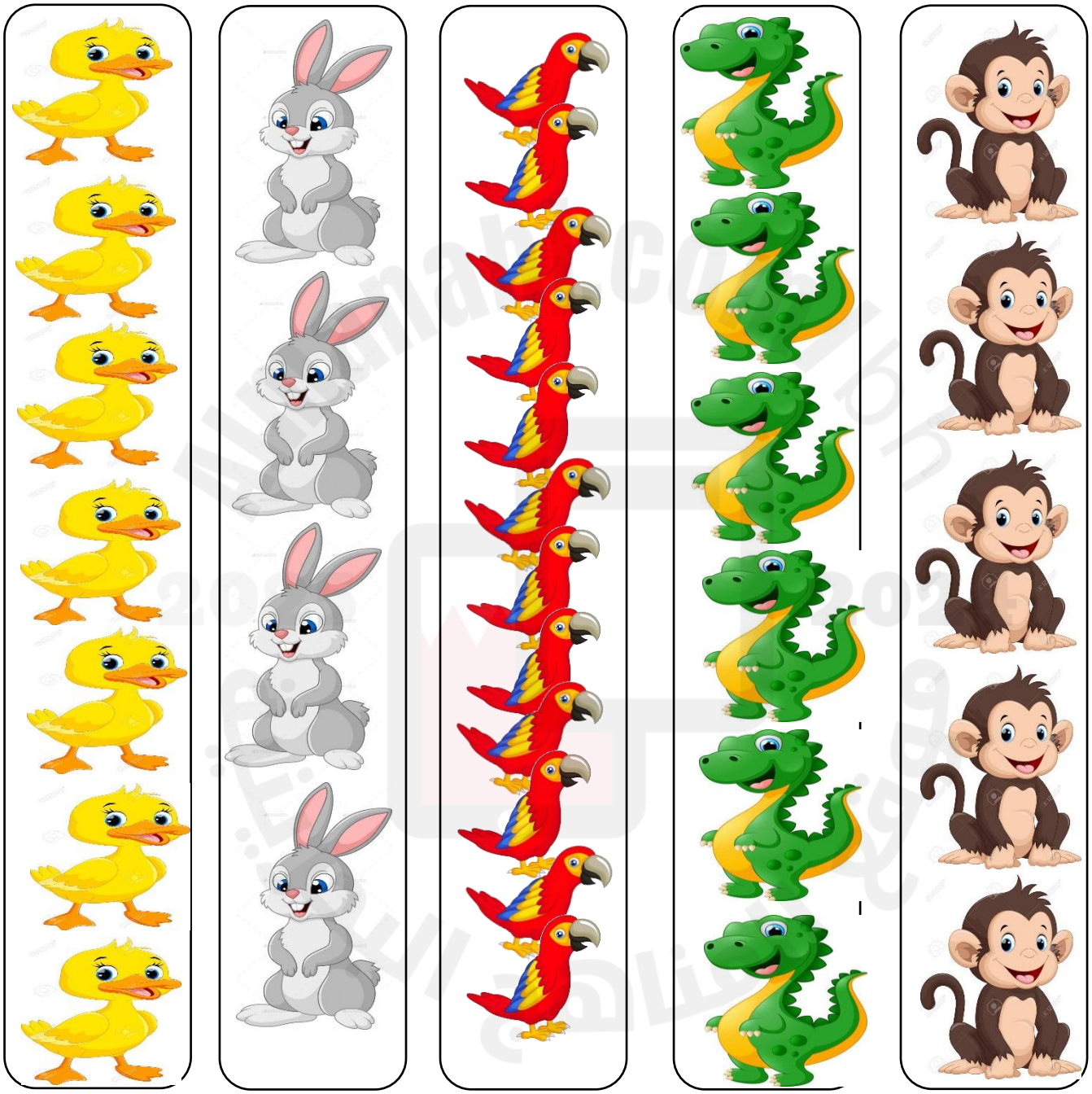

# الدرس السابع – النمط

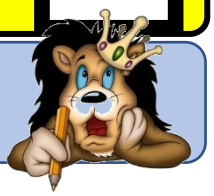

يعد الطالب الأشياء، ويكتب عددها. ويلاحظ النمط ويتحدث عنه.

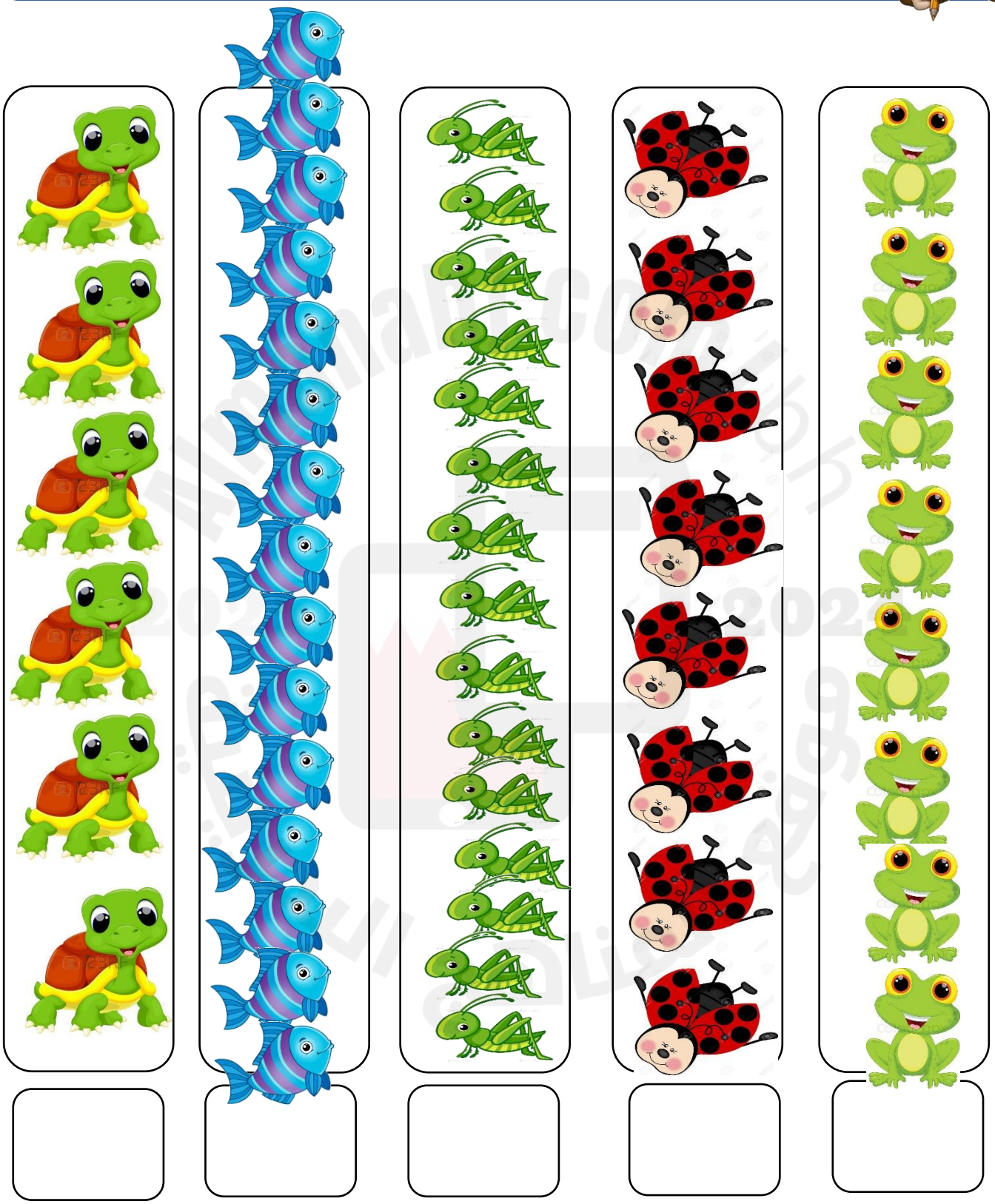