تم تحميل هذا الملف من موقع المناهج البحرينية

المناهج البحرينية
almanahj.com/bh

*للحصول على أوراق عمل لجميع الصفوف وجميع المواد اضغط هنا

https://almanahj.com/bh

* للحصول على أوراق عمل لجميع مواد الصف الأول اضغط هنا

https://almanahj.com/bh/1

* للحصول على جميع أوراق الصف الأول في مادة رياضيات ولجميع الفصول, اضغط هنا

https://almanahj.com/bh/1

* للحصول على أوراق عمل لجميع مواد الصف الأول في مادة رياضيات الخاصة بـ اضغط هنا 1/bh/com.almanahj//:https

* لتحميل كتب جميع المواد في جميع الفصول للـ الصف الأول اضغط هنا

https://almanahj.com/bh/grade1

للتحدث إلى بوت على تلغرام: اضغط هنا almanahjbhbot/me.t//:https

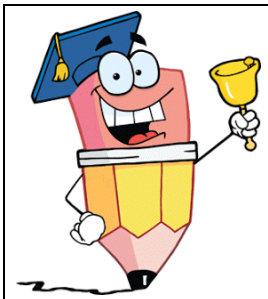

الأَعداد حتى ١٠

أنا الرياضيات

١

الوحدة الرابعة : الأعداد من ٠ ــ ١٠

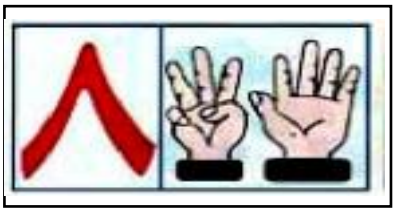

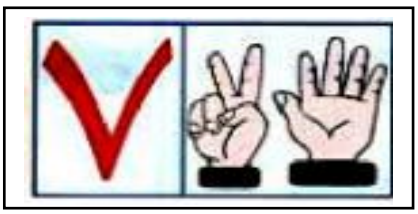

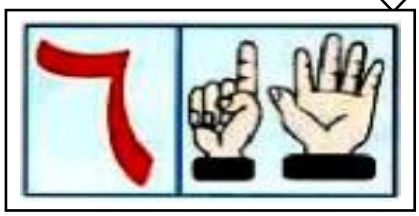

ضع علامة √ على العدد الذي يمثل العدد ٦

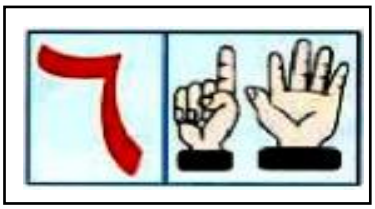

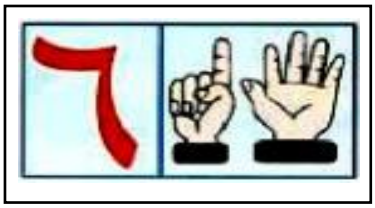

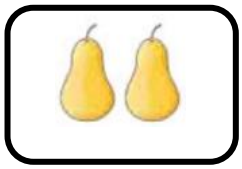

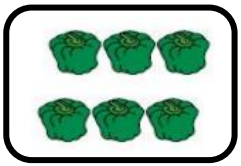

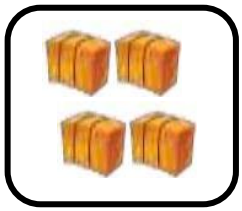

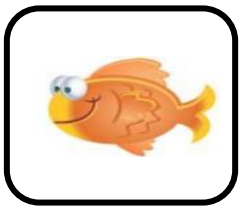

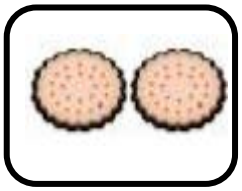

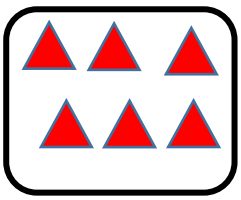

أكتب العدد كل مجموعة في ما ياتي:-

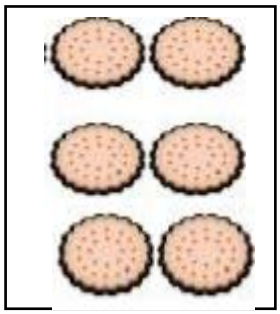

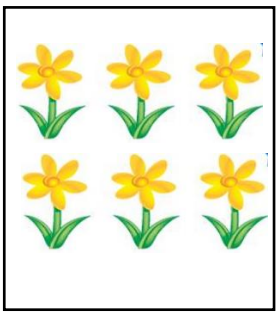

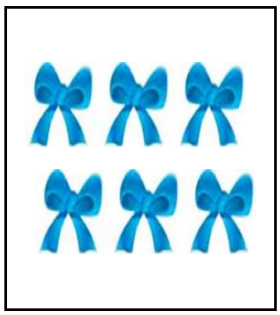

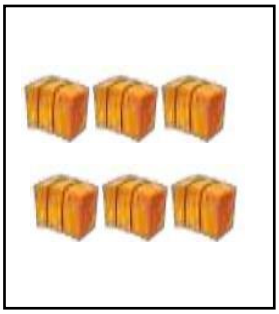

٦

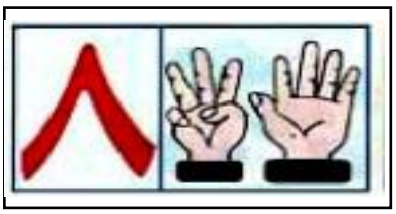

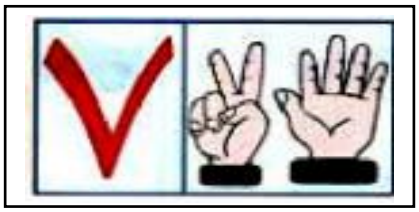

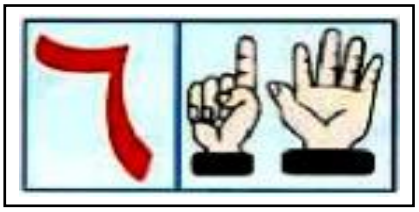

ضع علامة ✓ على العدد الذي يمثل العدد٧

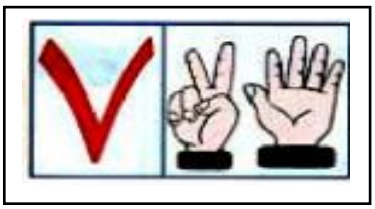

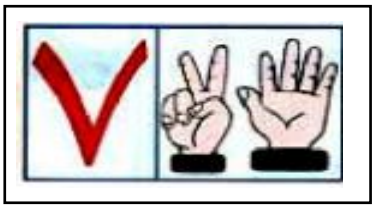

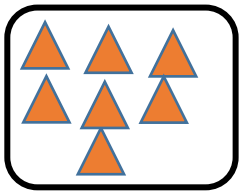

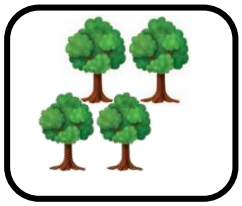

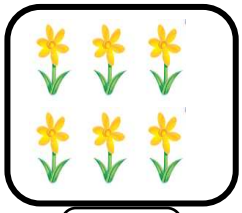

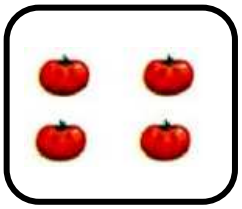

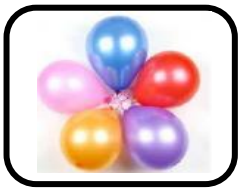

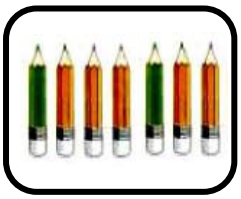

أكتب العدد كل مجموعة في ما ياتي:-

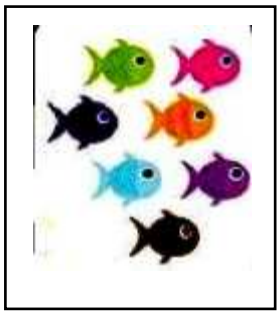

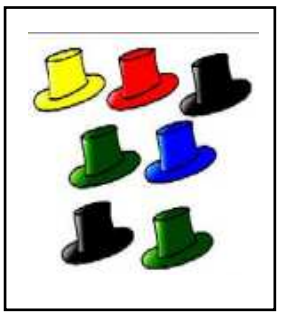

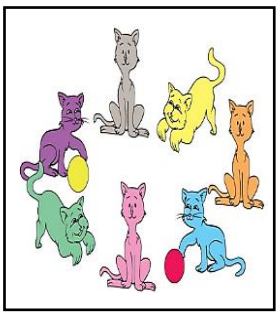

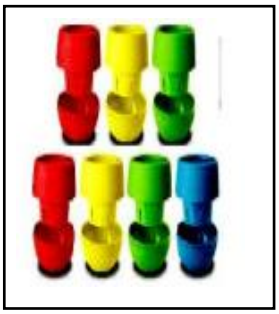

٧

أكتب العدد سبعة في الجدول التالي:-

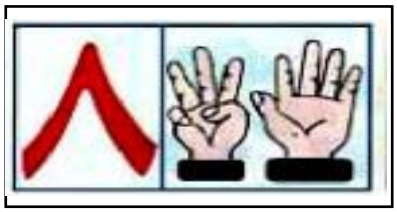

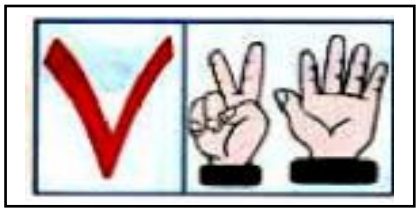

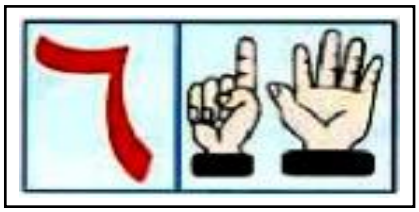

							٧

ضع علامة ✓ على العدد الذي يمثل العدد ٨

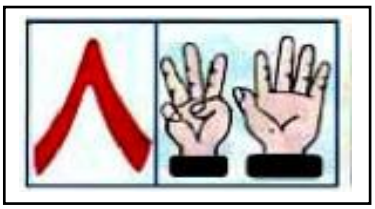
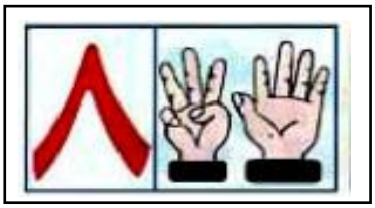

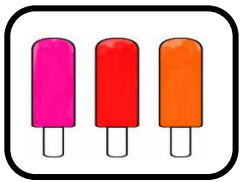
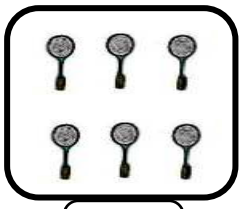
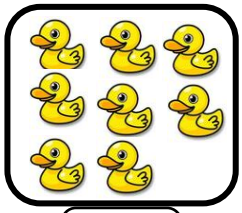

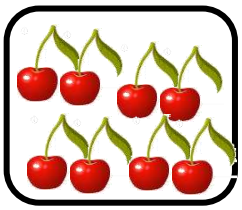
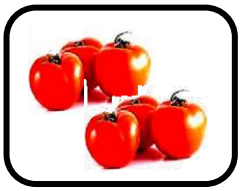
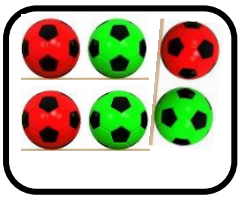

أكتب العدد كل مجموعة في ما ياتي:-

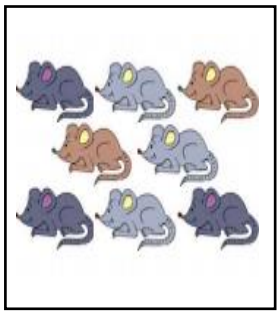
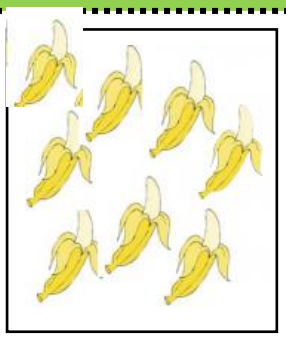
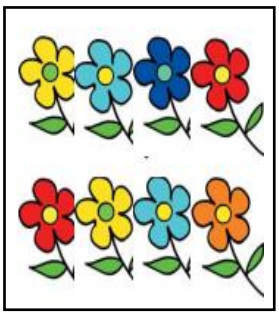
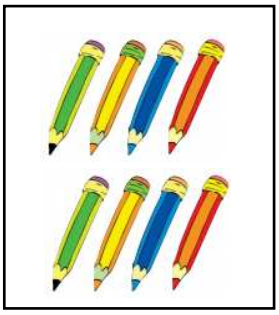

٨			

أكتب العدد ثمانية في الجدول التالي:-

٨							

حوط على العدد الدال على عناصر كل مجموعة كما بالمثال:-

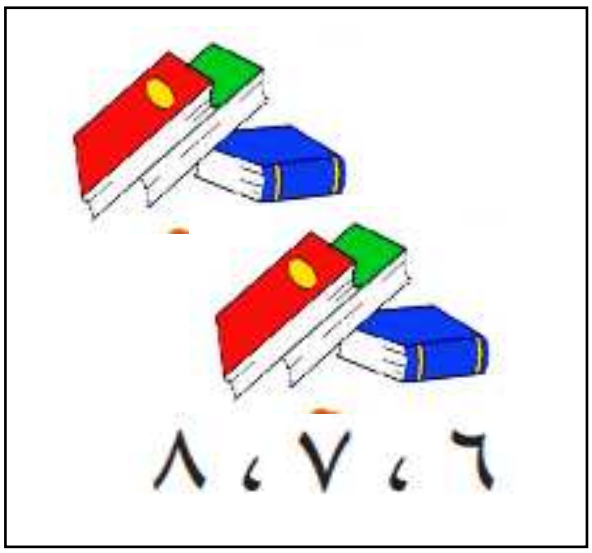

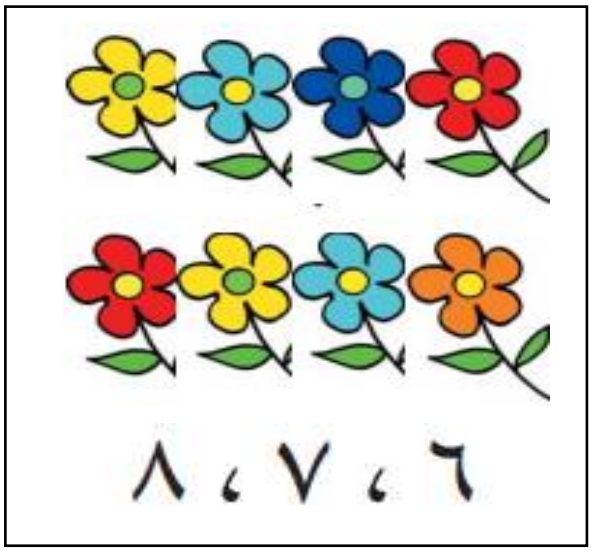

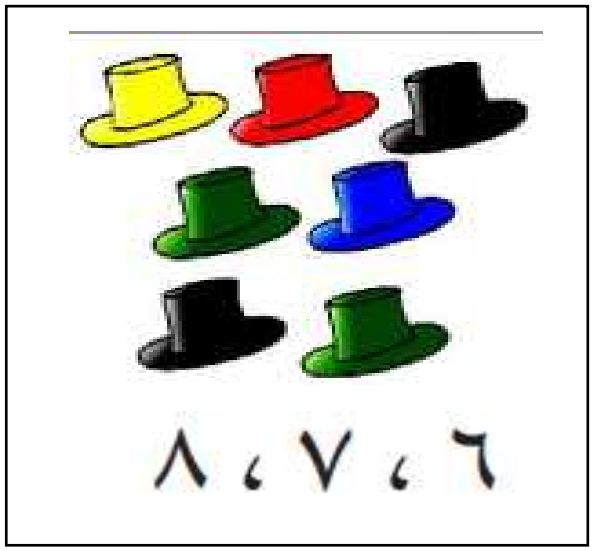

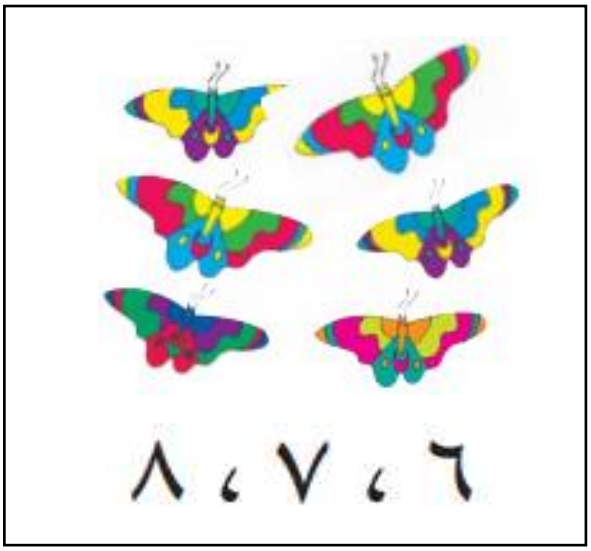

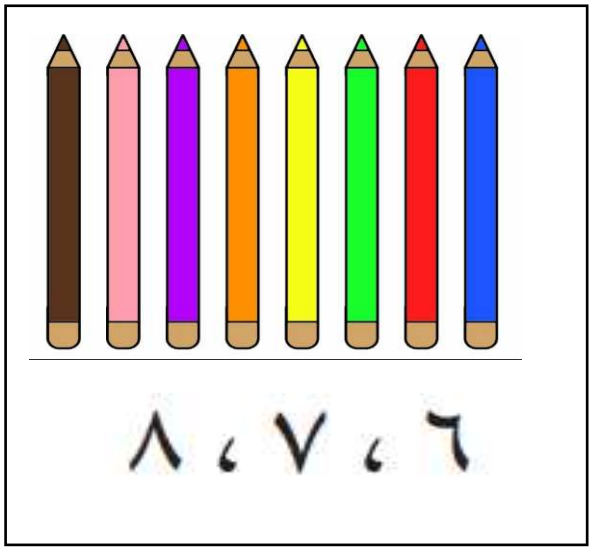

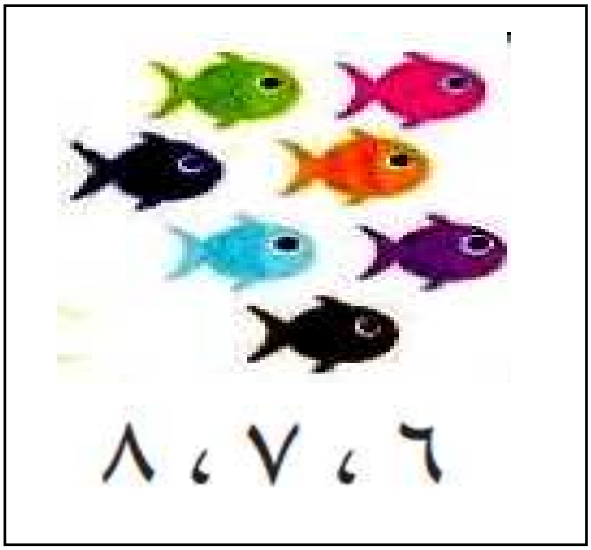

أرسم عدد من الدوائر داخل الإطار بحسب العدد أسفله:-

٦ ، ٧ ، ٨	٦ ، ٧ ، ٨	٦ ، ٧ ، ٨

أكتب العدد المبين :-

٦	٦	٦	٦	٦
			٦	٦

٧	٧	٧	٧	٧
			٧	٧

∧	∧	∧	∧	∧
			∧	∧

أكتب كم عدد كل مجموعة فيما يأتي: -

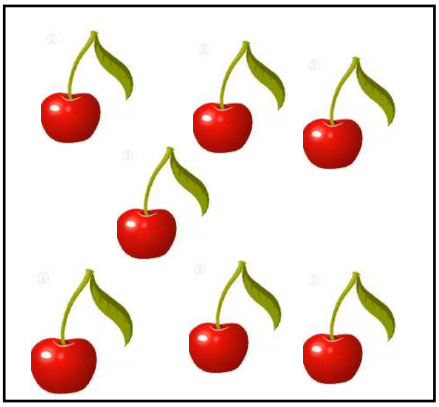

.....

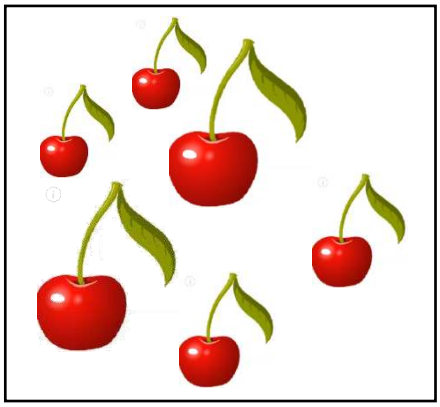

.....

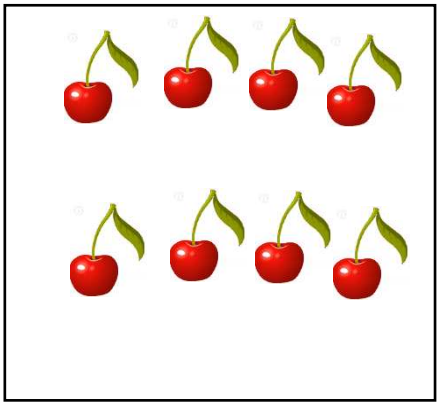

.....

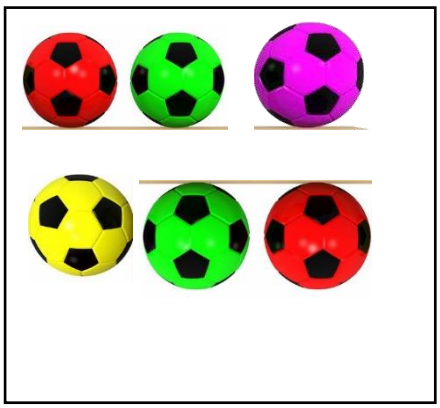

.....

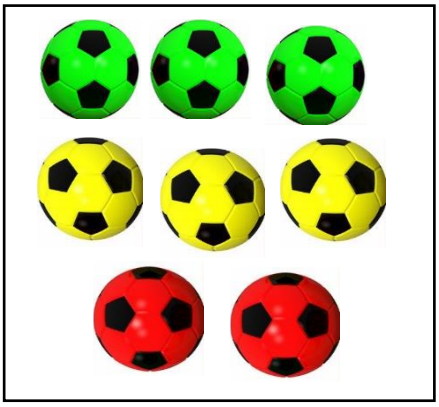

.....

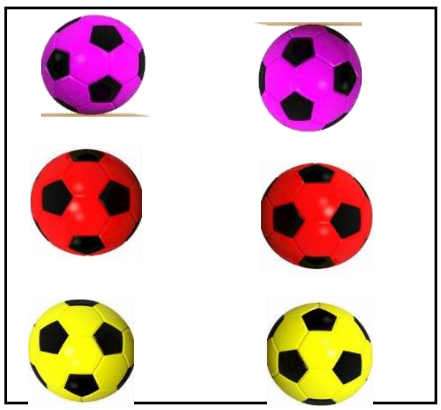

.....

حوط على العدد الدال على عناصر كل مجموعة كما بالمثال: -

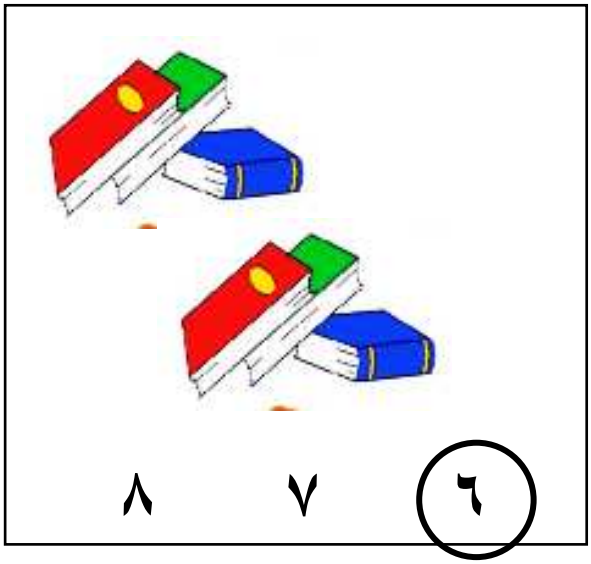

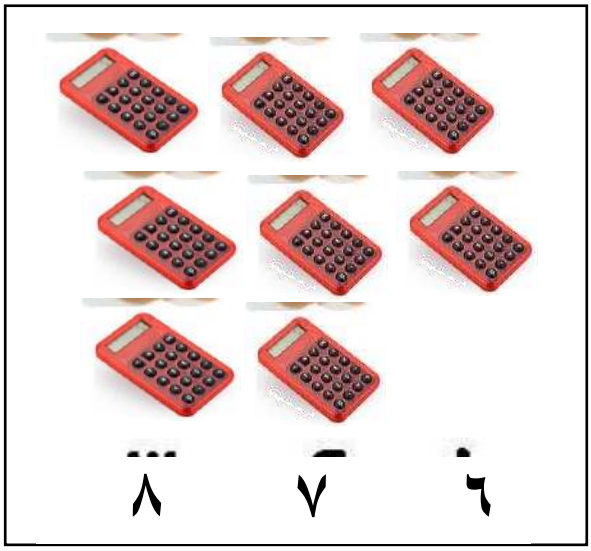

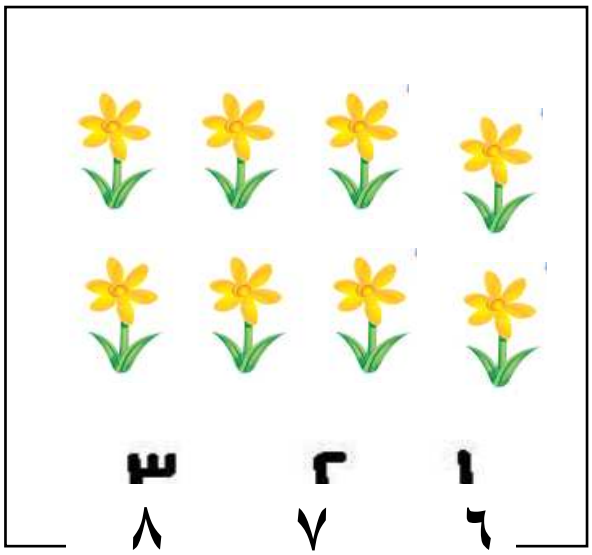

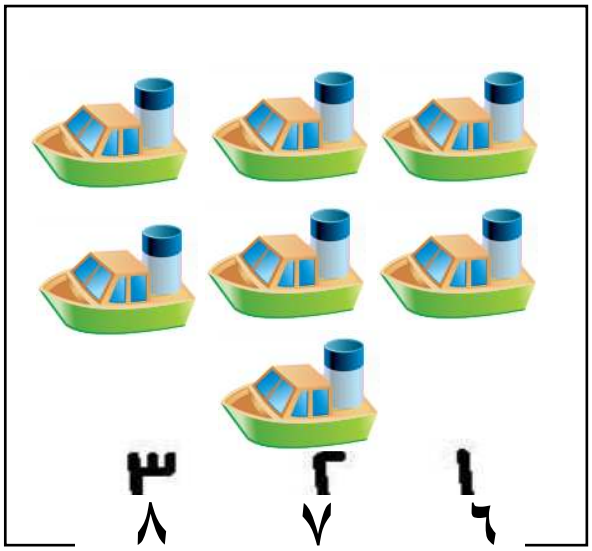

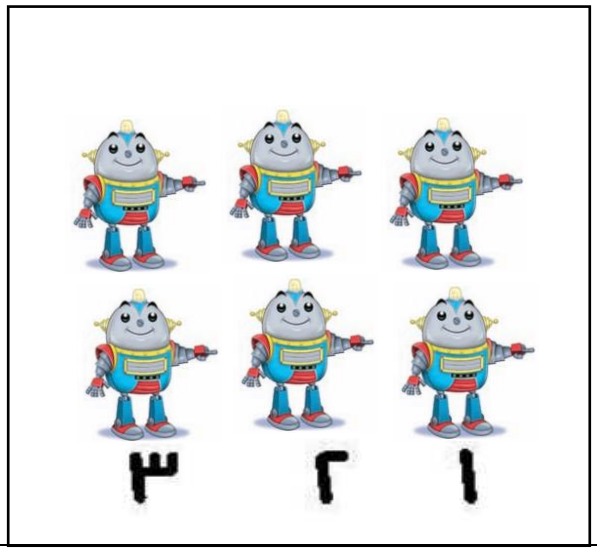

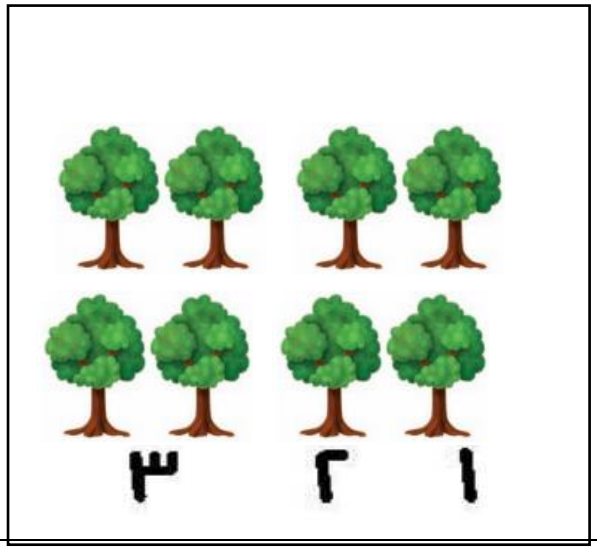

٨ ٧ ٦ ٨ ٧ ٦

أرسم عدد من الدوائر داخل الإطار بحسب العدد أسفله: -

٨ ٧ ٦ ٨ ٧ ٦

أكتب عدد العصافير على فرع الشجرة: -

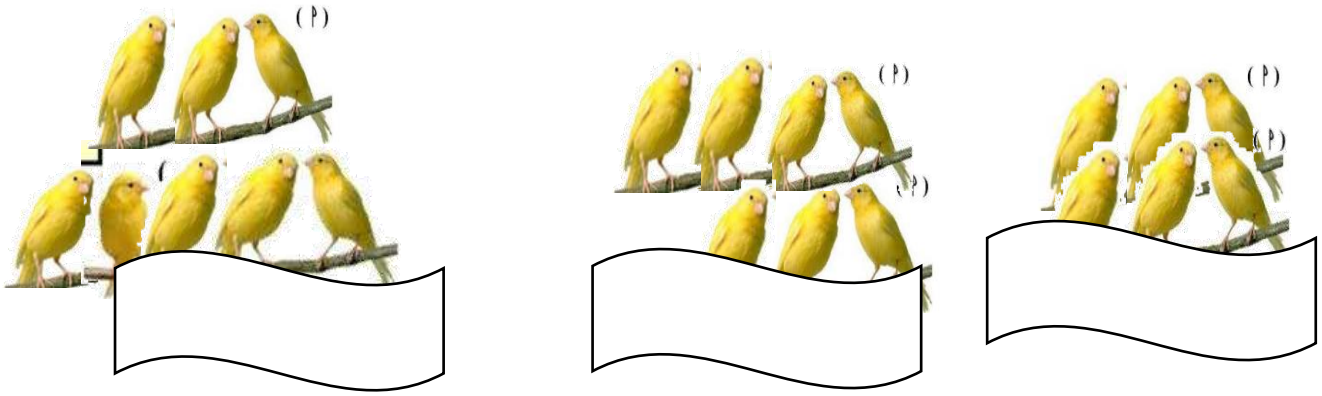

لون ٦ بالأحمر، ٧ بالأخضر، ٨ الاصفر ثم أكتب العدد تحت: -

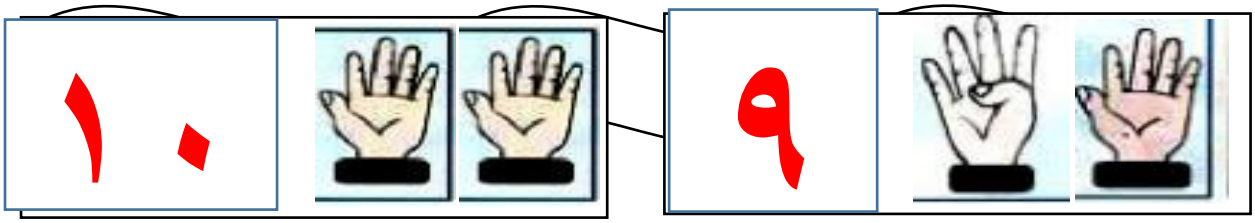

ضع علامة √ على العدد الذي يمثل العدد ٩

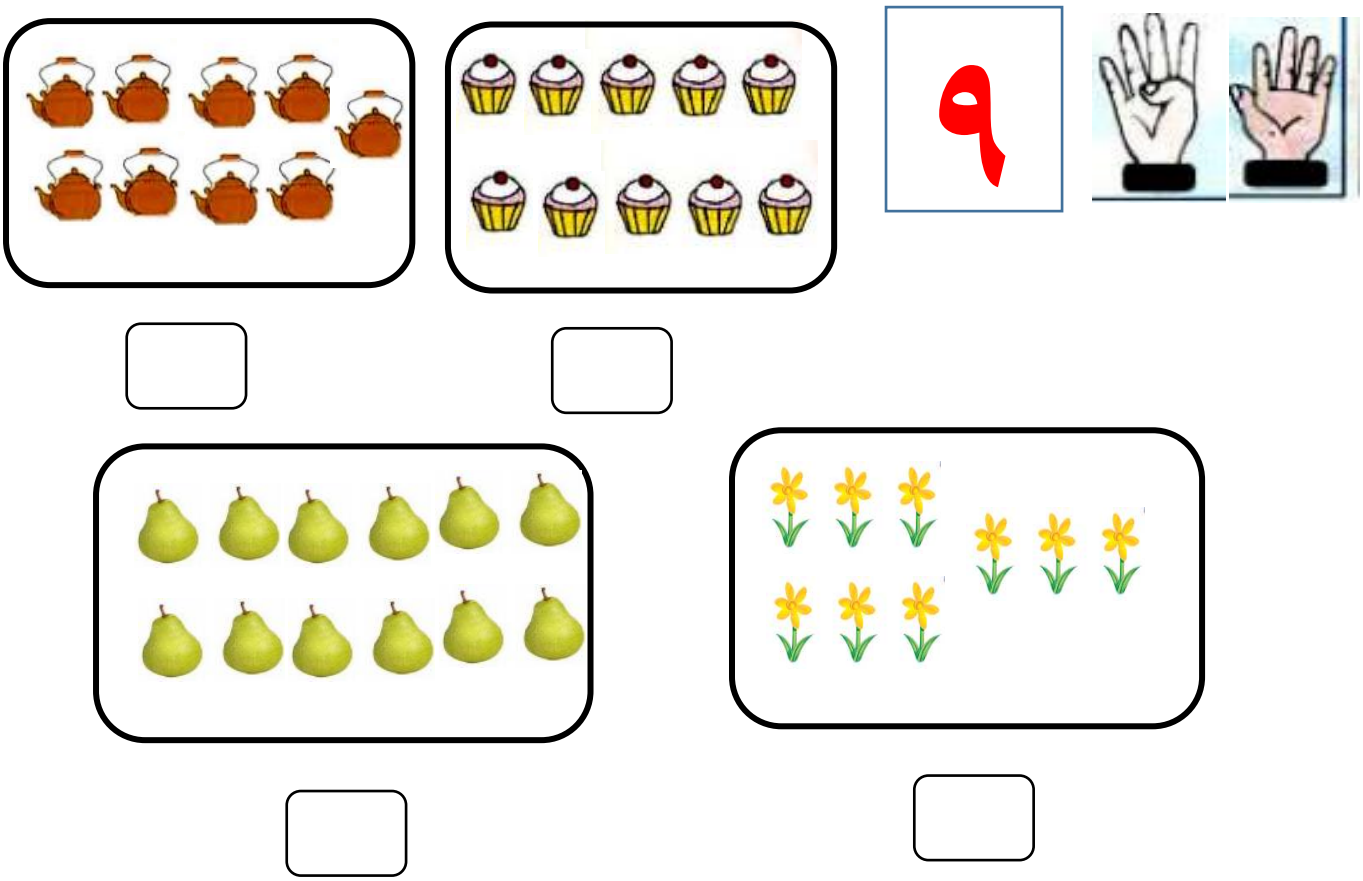

أكتب العدد تسعة في الجدول التالي: -

							٩
							٩

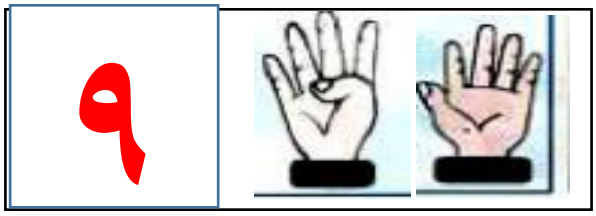

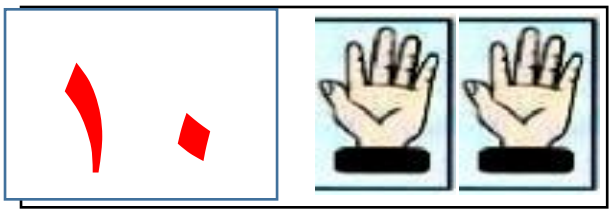

ضع علامة ✓ على العدد الذي يمثل العدد ١٠

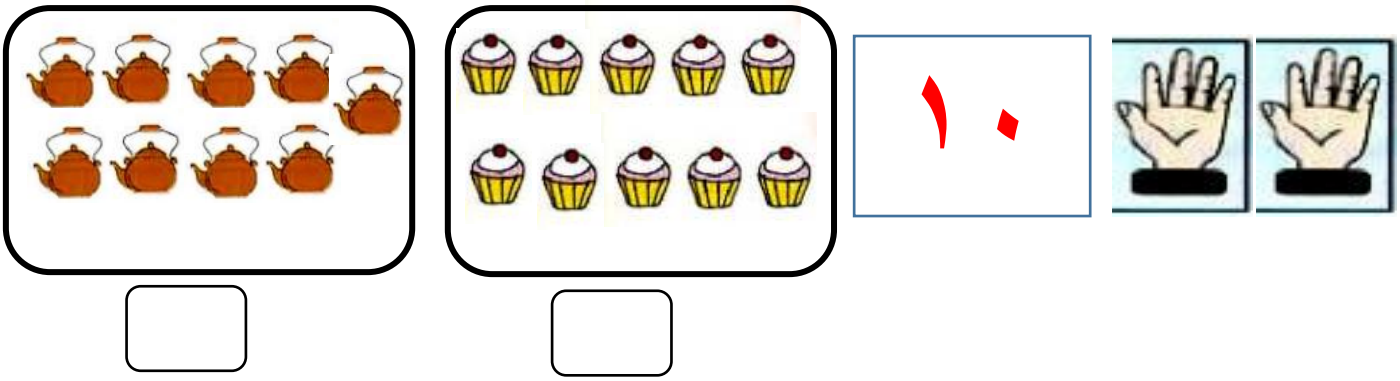

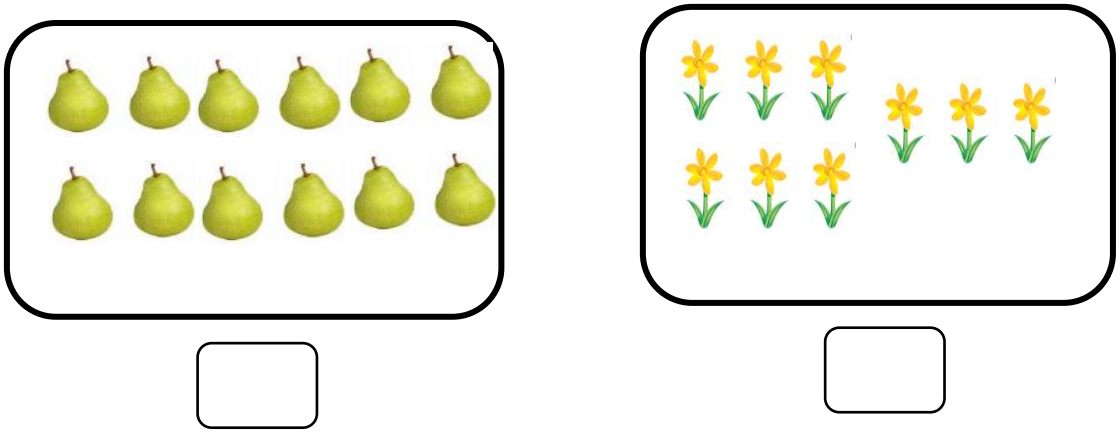

أكتب كم العدد لكل مجموعة فيما يأتي: -

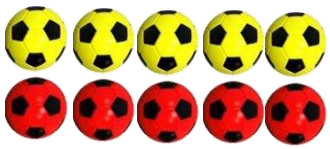

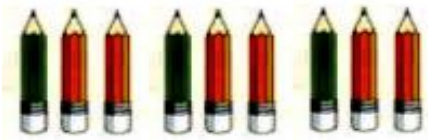

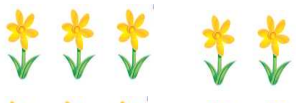

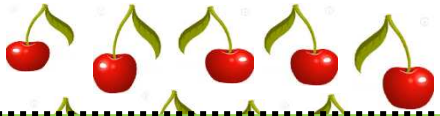

أكتب كم عدد كل مجموعة فيما يأتي: -

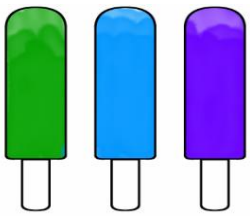

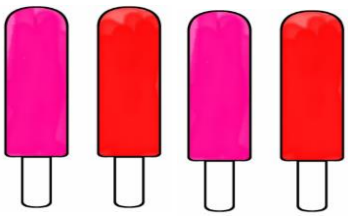

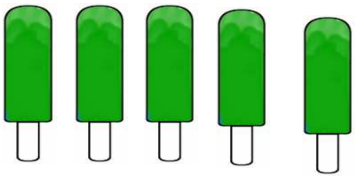

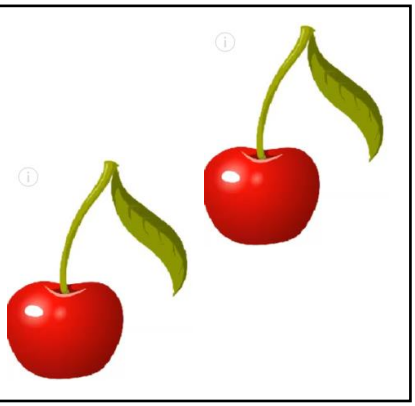

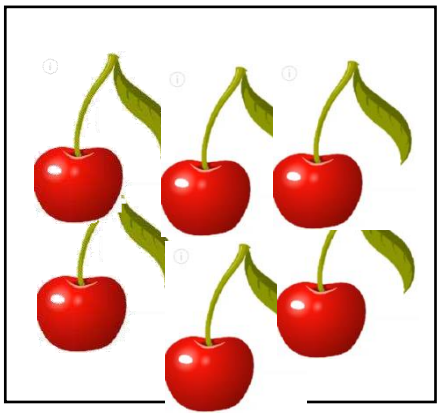

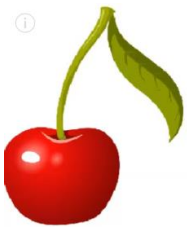

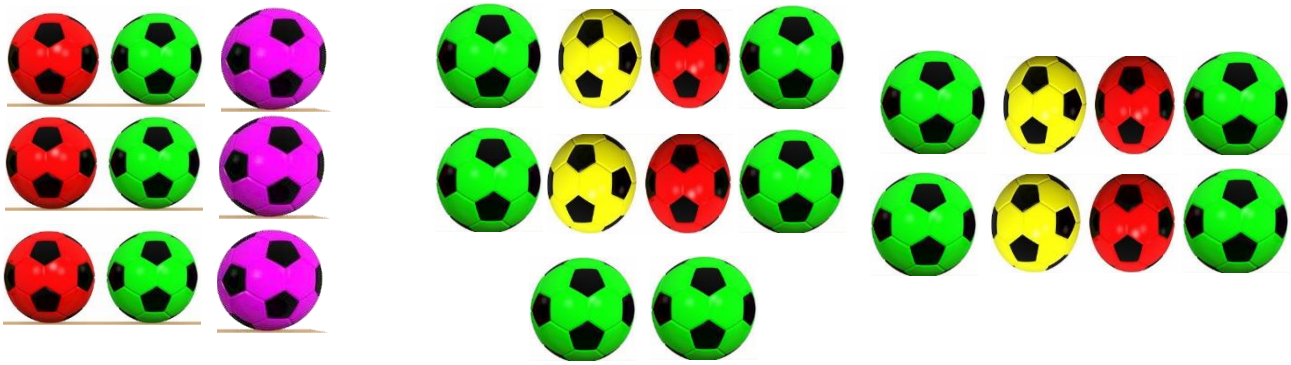

حوط على العدد الدال على عناصر كل مجموعة كما بالمثال: -

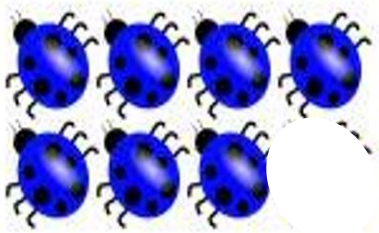

٤ ٨ ٢

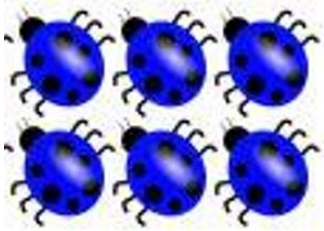

٦ ٠ ٢

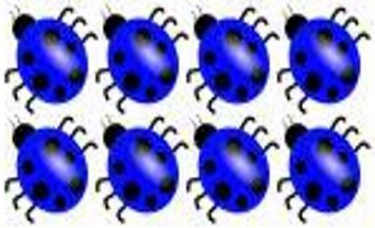

٤ ٥ ٧

٢ ٨ ٠

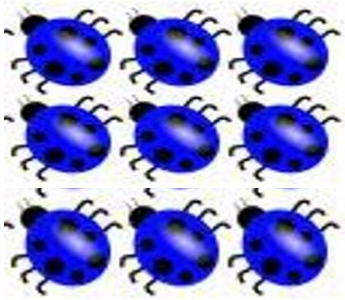

١ ٩ ٢

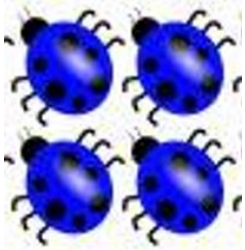

٤ ٨ ٢

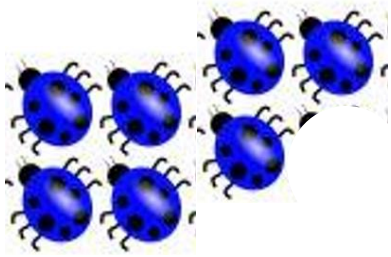

٠ ٧ ١

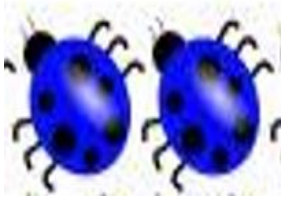

٤ ٨ ٢

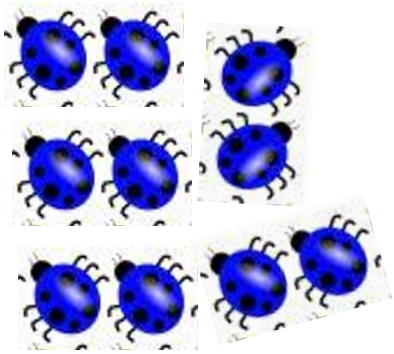

١٠ ٢ ٩

أرسم عدد من الدوائر داخل الإطار بحسب العدد أسفله: -

١ (٢) ٣

١ ٢ (٣)

٠ ١ (٩)

٦ ٥ ٤

٤ ٣ ٦

٤ ٥ ٦

٤ ٨ ٢	٩ ٨ ١٠	٩ ٧ ٨

أكتب العدد التالية :-

٠	١	٢	٣	٤	٥	٦	٧	٨	٩	١٠

أجب عن الأسئلة التالية: -

ما عدد البرتقالات بالشكل؟ .....

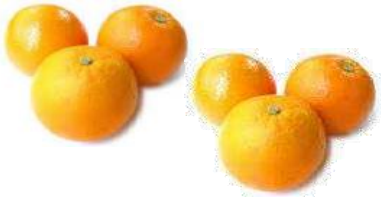

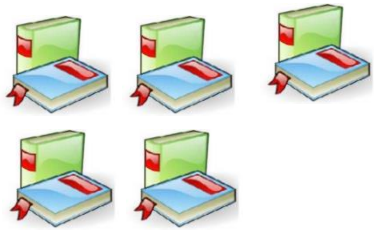

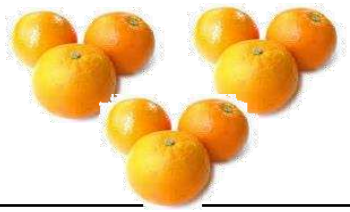

ما عدد البرتقالات بالشكل؟ .....

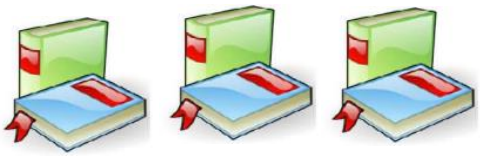

كم كتاباً بالشكل؟ .....

أكمل ما يأتي: -

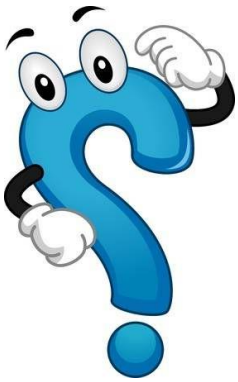

يمكن ترتيب الاعداد كما يلي: ١، ٢، .....

يمكن ترتيبها كما يلي: ٢، .....، .....

يمكن ترتيب الاعداد كما يلي: ٣، .....، .....

يمكن ترتيبها كما يلي: ٤، .....، .....

يمكن ترتيب الاعداد كما يلي: ٥، .....، .....

يمكن ترتيبها كما يلي: ٨، .....، .....

٥ أكبر من ..... وأصغر من .....

٣ أصغر من ..... وأيضاً أصغر من .....

٦ أكبر من ..... وأيضا أكبر من .....

٩ أكبر من ..... وأصغر من .....

٤ أصغر من ..... وأيضاً أصغر من .....

١٠ أكبر من ..... وأيضا أكبر من .....

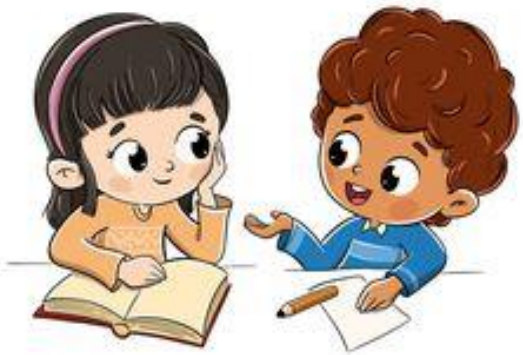

صل كل عدد باسمه: -

صفر	٢
واحد	١
اثنان	٣
ثلاثة	٠
اربعة	٤
خمسة	٧
ستة	٦
سبعة	٥
ثمانية	٨
تسعة	١٠
عشرة	٩

اكتب الاعداد من صفر إلى ١٠

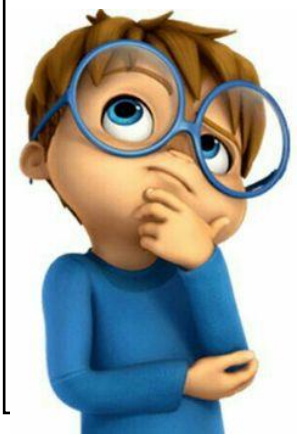

صل الاعداد بالترتيب من صفر الى ١٠

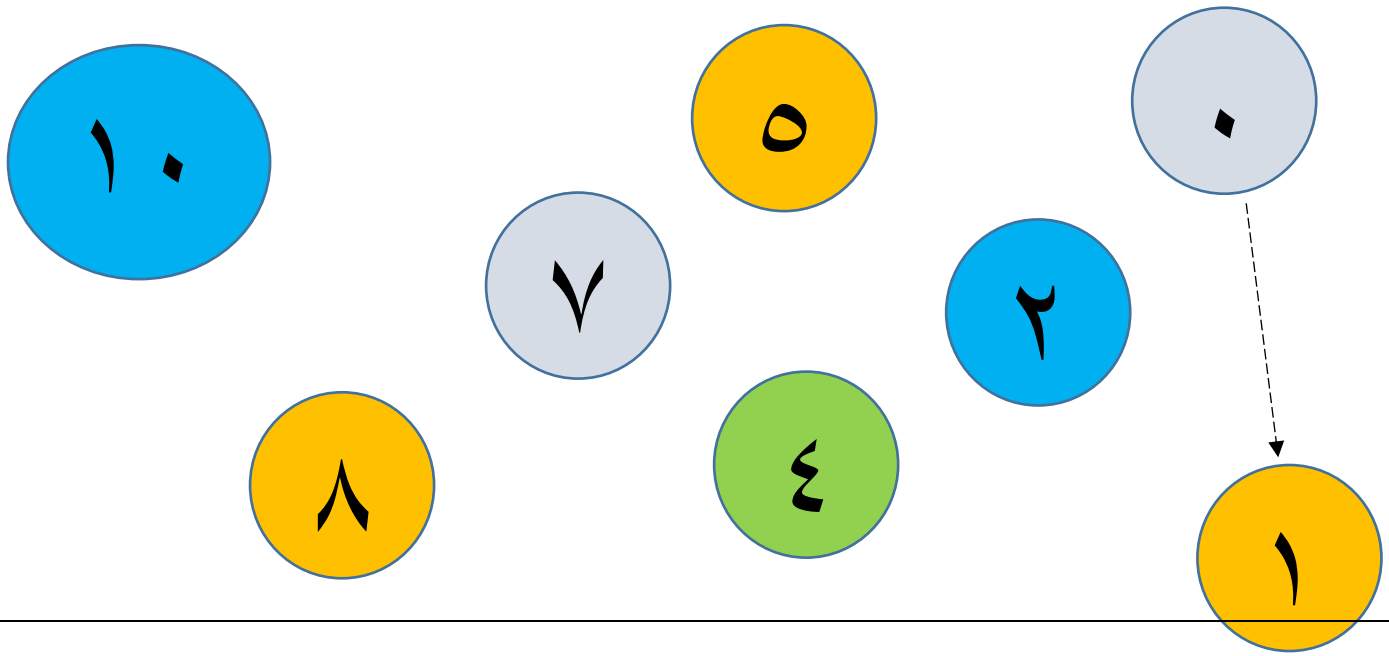

اكتب العداد الصحيح فيما يأتي: -

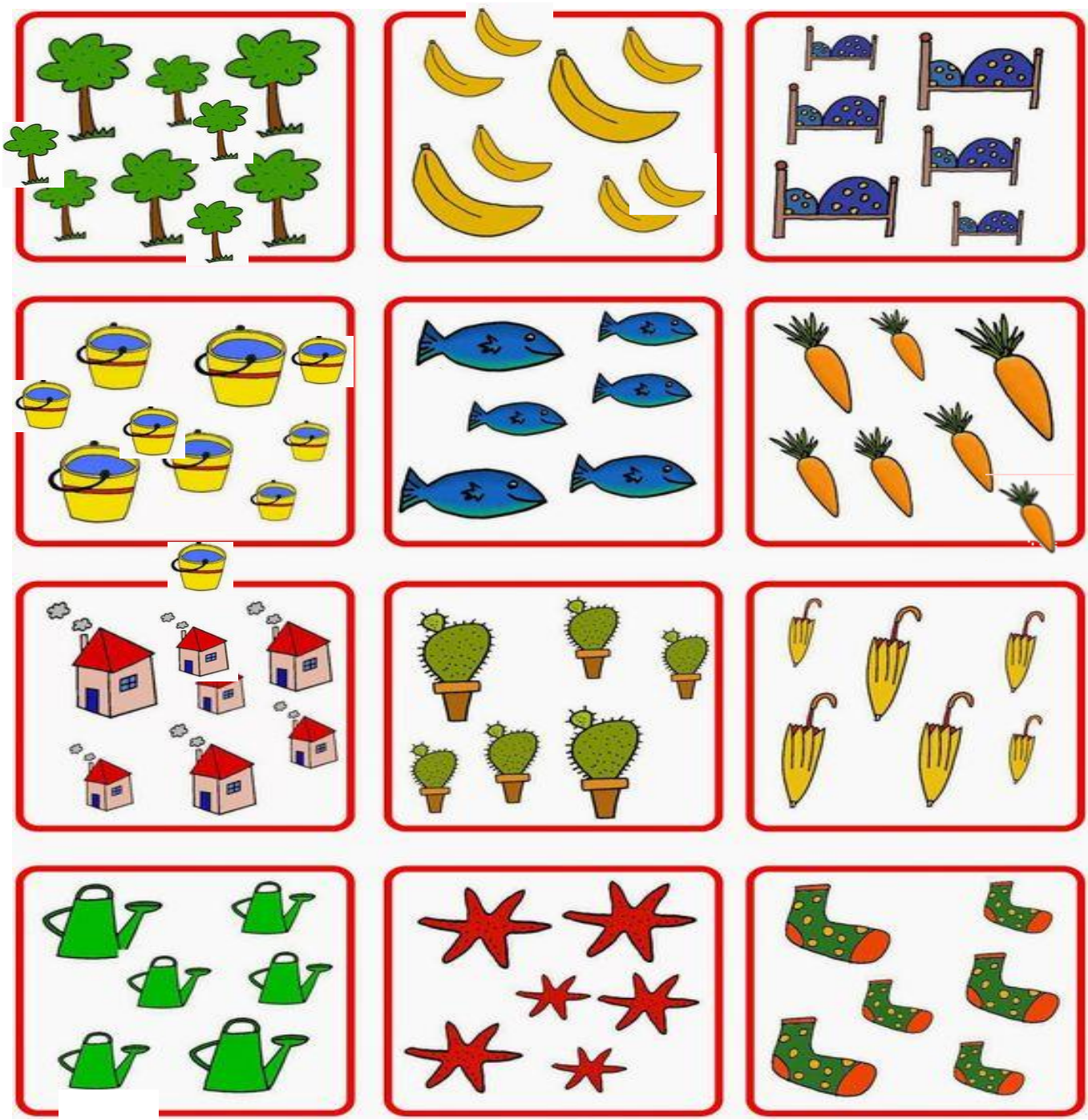

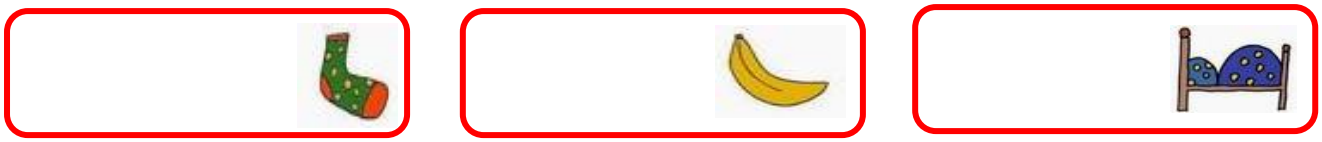

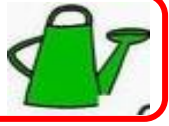

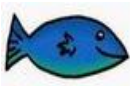

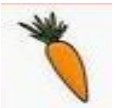

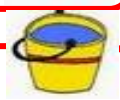

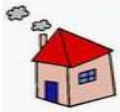

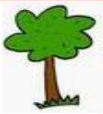