نموذج تدريبي ثان للاختبار النهائي منهج انسباير متبوع بالإجابات

تم تحميل هذا الملف من موقع المناهج الإماراتية

موقع المناهج ⇦ المناهج الإماراتية ⇦ الصف الثالث ⇦ علوم ⇦ الفصل الثالث ⇦ ملفات متنوعة ⇦ الملف

تاريخ إضافة الملف على موقع المناهج: 31-05-2025 18:59:02

المزيد من مادة علوم:	ملفات ا كتب للمعلم ا كتب للطالب ا اختبارات الكترونية ا اختبارات ا حلول ا عروض بوربوينت ا أوراق عمل منهج انجليزي ا ملخصات وتقارير ا مذكرات وبنوك ا الامتحان النهائي ا للمدرس

التواصل الاجتماعي بحسب الصف الثالث

صفحة المناهج الإماراتية على فيسبوك					
المواد على تلغرام	التربية الاسلامية	اللغة العربية	اللغة الانجليزية	الرياضيات	

المزيد من الملفات بحسب الصف الثالث والمادة علوم في الفصل الثالث

1	نموذج تدريبي أول للاختبار النهائي منهج انسباير متبوع بالإجابات
2	نموذج الإجابة الدليل الذهبي في مراجعة جميع دروس الفصل
3	حل تجميعة تدريبات صفحات الكتاب وفق الهيكل الوزاري
4	مراجعة للاختبار المركزي وفق الهيكل الوزاري
5	الهيكل الوزاري الجديد 2025 منهج بريدج المسار العام

Science Mock Exam Practice for Grade 3 2024-2025

Mock Exam Practice
Grade 3
Term 3

2024-2025

	Name اسم الطالب
	Classالصف
	School المدرسة
	Subjectالمادة

Notes:
This Exam is an Exam Practice

Science Mock Exam Practice for Grade 3 2024-2025

الدليل الإرشادي للامتحان
Exam Guidelines

ملاحظات Comment	محتوى الامتحان Syllabus	المادة Subject	اليوم والتاريخ Day & Date
N/A	. Plant Lifecycle Plant Traits Animal Lifecycle Animal Traits Animal group Survival	Science	June 2025

Almanahj.com/ae
2025 2024
موقع المناهج الإماراتية

Science Mock Exam Practice for Grade 3 2024-2025

نماذج الأسئلة
Sample Questions

Almanahj.com/ae
2025 2024
موقع المناهج الإماراتية

Science Mock Exam Practice for Grade 3 2024-2025

PART 1

Question	1	
Which is the term that best describes how **a plant grows from a seed to a young plant?**	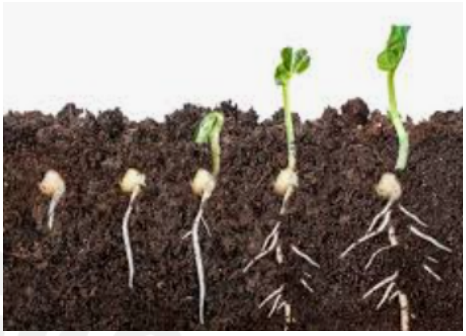	
A	reproduction	
B	germination	
C	lifecycle	

Question	2	
Which part of the plant contains seeds that can grow into a new plant?	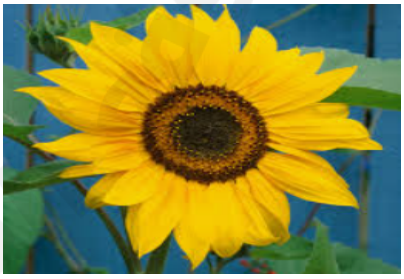	
A	leaves	
B	stems	
C	flowers	

Science Mock Exam Practice for Grade 3 2024-2025

Question	3	
What is needed for a seed to germinate?		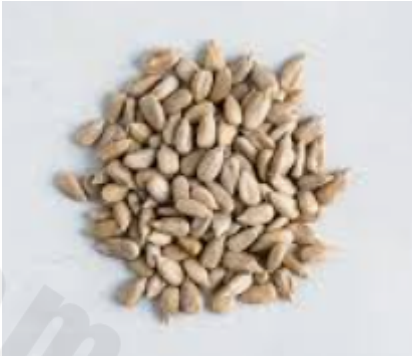
A	Sunlight, soil, and leaves.	
B	Wind, insects, and petals.	
C	Water, oxygen, and the right temperature.	

Question	4	
What is pollination?		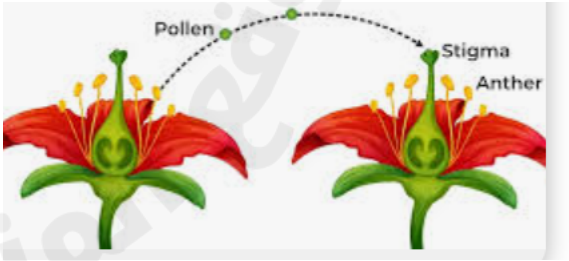
A	The transfer of pollen from one flower to another.	
B	The process of spreading roots underground.	
C	The germination of a seed into a seedling.	

Science Mock Exam Practice for Grade 3 2024-2025

Question	5	
Which animal does not hatch from an egg?	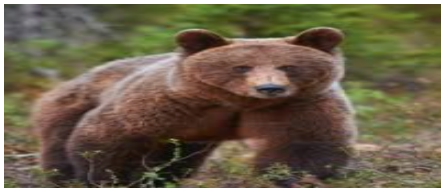	
A	bear	
B	frog	
C	mosquito	

Question	6	
Which one is a way of behavior that an animal **does not** need to learn?	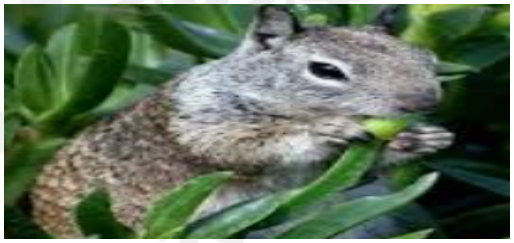	
A	instinct	
B	environmental trait	
C	learned trait	

Science Mock Exam Practice for Grade 3 2024-2025

Question	7	
What is the young form of a butterfly called?	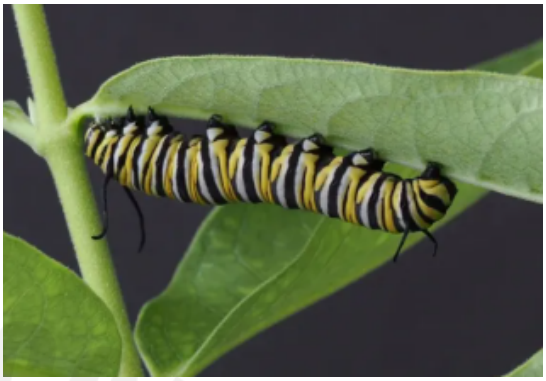	
A	puppy	
B	tadpole	
C	caterpillar	

Question	8	
Which of these animals, hatches from an egg?	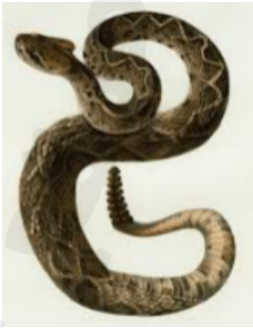	
A	cat	
B	rat	
C	snake	

Science Mock Exam Practice for Grade 3 2024-2025

Question	9	
How does a butterfly begin its life?	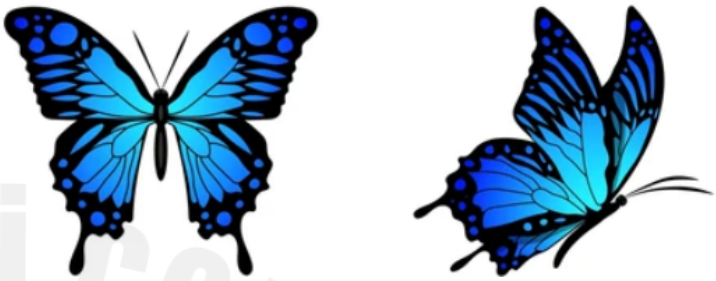	
A	As a caterpillar.	
B	As a tadpole.	
C	As an egg.	

Question	10	
What is the process called when a caterpillar becomes a butterfly?	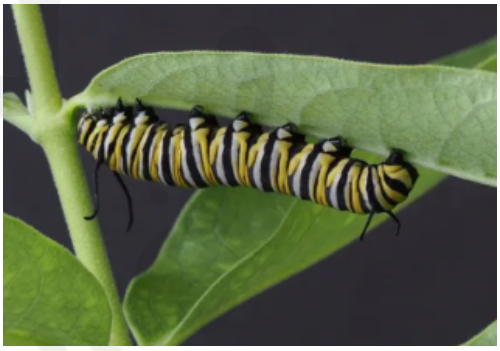	
A	metamorphosis	
B	hibernation	
C	Migration	

Science Mock Exam Practice for Grade 3 2024-2025

Question	11	
How do cows pass on traits to their babies?	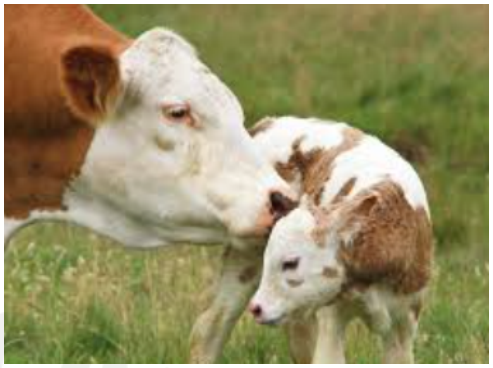	
A	Through vaccinating their babies.	
B	Through feeding them milk.	
C	Through reproduction.	

Question	12	
Why are seeds important?	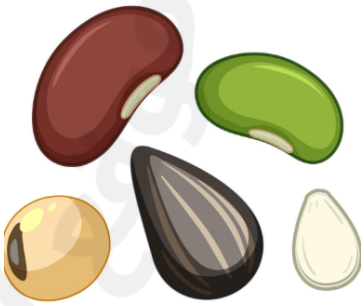	
A	They help plants take in sunlight.	
B	They help plants take in water.	
C	They grow into new plants.	

Science Mock Exam Practice for Grade 3 2024-2025

Question	13	
Which of these is a behavior trait in a cat?	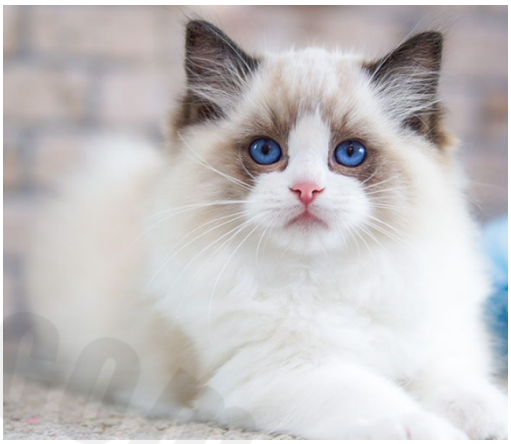	
A	White fur.	
B	The cat drinking milk.	
C	The cat having sharp paws.	

Question	14	
A tadpole will grow into a .....?	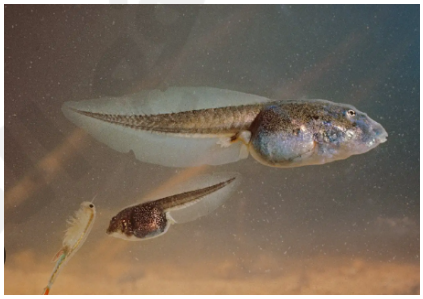	
A	fish	
B	frog	
C	snake	

Science Mock Exam Practice for Grade 3 2024-2025

Question	15	
A group of birds flying together is called?	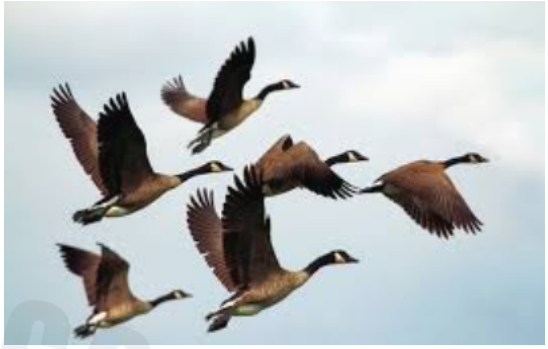	
A	A school.	
B	A flock.	
C	A herd.	

Question	16	
Fatuma looks exactly like her brother Ibrahim. This kind of trait is known as _____	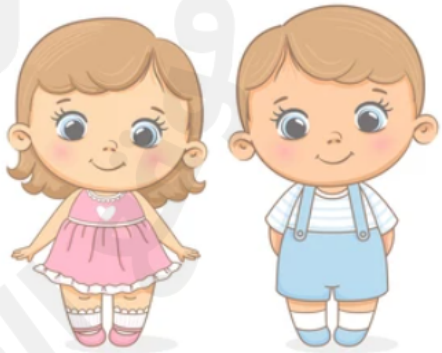	
A	Physical trait.	
B	Inherited trait.	
C	Environmental trait.	

Science Mock Exam Practice for Grade 3 2024-2025

PART 2

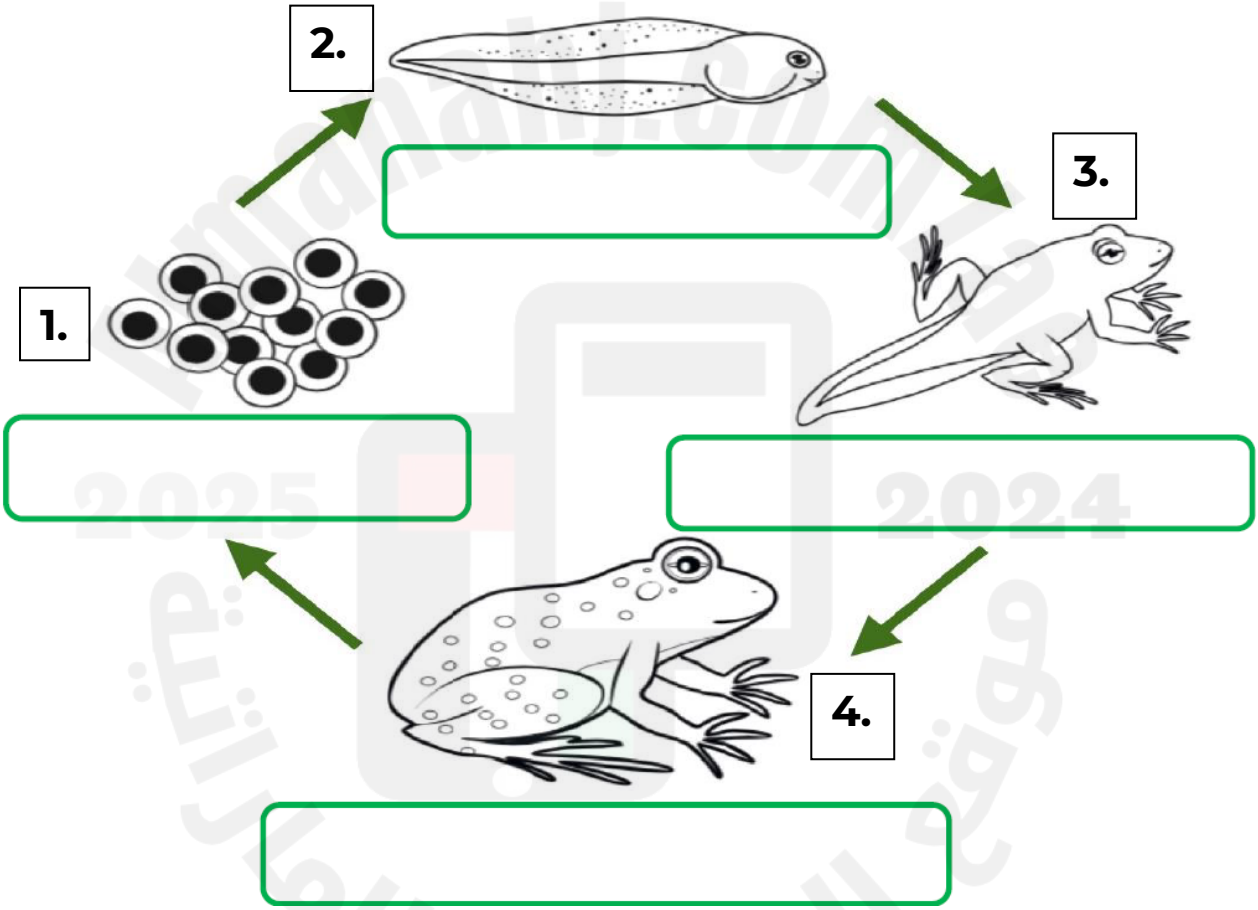

Question	17	

Label the stages of a frog lifecycle in the picture below:

Science Mock Exam Practice for Grade 3 2024-2025

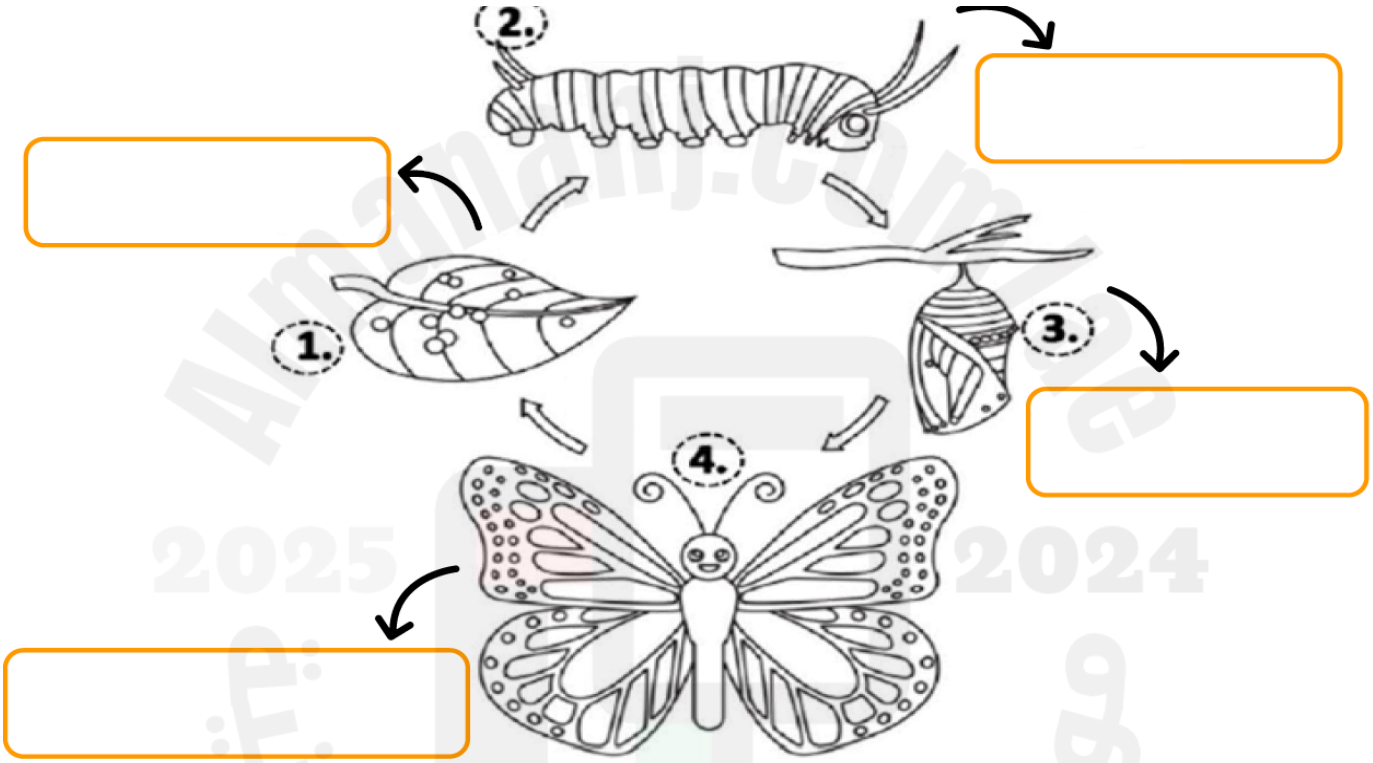

Question	18	

Label the stages of a butterfly lifecycle in the picture below:

Science Mock Exam Practice for Grade 3 2024-2025

دليل الإجابة
Answer Guidelines

الإجابة Answer	رقم السؤال Item
B	1
C	2
C	3
A	4
A	5
A	6
C	7
C	8
C	9
A	10
C	11
C	12
A	13
B	14
B	15
B	16
1. egg **2**. tadpole **3.** tadpole with legs / froglet **4.** adult frog	17
1. egg **2.** larva **3.** pupa **4.** adult	18